Series A6BAB/C

SET~2

प्रश्न-पत्र कोड
Q.P. Code 59/6/2

रोल नं.
Roll No. | | | | | | | | |

परीक्षार्थी प्रश्न-पत्र कोड को उत्तर-पुस्तिका के मुख-पृष्ठ पर अवश्य लिखें ।
Candidates must write the Q.P. Code on the title page of the answer-book.

	नोट		NOTE
(I)	कृपया जाँच कर लें कि इस प्रश्न-पत्र में मुद्रित पृष्ठ **9** हैं ।	(I)	*Please check that this question paper contains **9** printed pages.*
(II)	प्रश्न-पत्र में दाहिने हाथ की ओर दिए गए प्रश्न-पत्र कोड को परीक्षार्थी उत्तर-पुस्तिका के मुख-पृष्ठ पर लिखें ।	(II)	*Q.P. Code given on the right hand side of the question paper should be written on the title page of the answer-book by the candidate.*
(III)	कृपया जाँच कर लें कि इस प्रश्न-पत्र में **13** प्रश्न हैं ।	(III)	*Please check that this question paper contains **13** questions.*
(IV)	**कृपया प्रश्न का उत्तर लिखना शुरू करने से पहले, उत्तर-पुस्तिका में प्रश्न का क्रमांक अवश्य लिखें ।**	(IV)	***Please write down the serial number of the question in the answer-book before attempting it.***
(V)	इस प्रश्न-पत्र को पढ़ने के लिए 15 मिनट का समय दिया गया है । प्रश्न-पत्र का वितरण पूर्वाह्न में 10.15 बजे किया जाएगा । 10.15 बजे से 10.30 बजे तक छात्र केवल प्रश्न-पत्र को पढ़ेंगे और इस अवधि के दौरान वे उत्तर-पुस्तिका पर कोई उत्तर नहीं लिखेंगे ।	(V)	*15 minute time has been allotted to read this question paper. The question paper will be distributed at 10.15 a.m. From 10.15 a.m. to 10.30 a.m., the students will read the question paper only and will not write any answer on the answer-book during this period.*

राजनीति विज्ञान
POLITICAL SCIENCE

निर्धारित समय : 2 घण्टे | अधिकतम अंक : 40

Time allowed : 2 hours | *Maximum Marks : 40*

collegedunia.com
India's largest Student Review Platform

सामान्य निर्देश :

निम्नलिखित निर्देशों को बहुत सावधानी से पढ़िए और उनका सख़्ती से पालन कीजिए :

(i) *इस प्रश्न-पत्र में कुल **13** प्रश्न हैं । **सभी** प्रश्न अनिवार्य हैं ।*

(ii) *इस प्रश्न-पत्र में **तीन** खण्ड हैं – **खण्ड क, ख** और **ग** ।*

(iii) ***खण्ड क** में **8** प्रश्न (प्रश्न संख्या **1** से **8**) प्रत्येक **2** अंक के हैं । इन प्रश्नों का उत्तर 50 शब्दों के भीतर पूरा किया जाना चाहिए ।*

(iv) ***खण्ड ख** में **3** प्रश्न (प्रश्न संख्या **9** से **11**) प्रत्येक **4** अंक के हैं । इन प्रश्नों का उत्तर 100 शब्दों के भीतर पूरा किया जाना चाहिए । मानचित्र आधारित प्रश्नों के उत्तर तदनुसार दिए जाने चाहिए ।*

(v) ***खण्ड ग** में **2** प्रश्न (प्रश्न संख्या **12** एवं **13**) प्रत्येक **6** अंक के हैं । इन प्रश्नों का उत्तर 170 शब्दों के भीतर पूरा किया जाना चाहिए ।*

(vi) *प्रश्न-पत्र में कोई समग्र विकल्प नहीं है । हालाँकि, कुछ प्रश्नों में आंतरिक विकल्प का चयन प्रदान किया गया है । इस प्रकार के प्रश्नों में से केवल एक ही प्रश्न का उत्तर लिखिए ।*

collegedunia
India's largest Student Review Platform

खण्ड क

1. भारत में स्वतंत्रता के बाद मतदान की विधि में किए गए किन्हीं दो परिवर्तनों का वर्णन कीजिए । *2×1=2*

2. भारत में अन्य पिछड़े वर्गों के राजनीतिक उदय की व्याख्या कीजिए । *2*

3. 21वीं सदी के इज़राइल को एक महत्त्वपूर्ण उभरती हुई वैश्विक शक्ति के रूप में स्थापित करने वाले किन्हीं दो क्षेत्रों का उल्लेख कीजिए । *2×1=2*

4. भारत और मालदीव के बीच सम्बन्धों की किन्हीं दो विशेषताओं को स्पष्ट कीजिए । *2×1=2*

5. 1967 के राज्य विधानसभा चुनावों में काँग्रेस पार्टी की हार के किन्हीं दो कारणों की परख कीजिए । *2×1=2*

collegedunia
India's largest Student Review Platform

General Instructions :

Read the following instructions very carefully and strictly follow them :

(i) *This question paper contains **13** questions. **All** questions are compulsory.*

(ii) *This question paper consists of **three** Sections – **Section A**, **B**, and **C**.*

(iii) ***Section A** has **8** questions (Questions no. **1** to **8**) of **2** marks each. Answers to these questions should be completed within 50 words each.*

(iv) ***Section B** has **3** questions (Questions no. **9** to **11**) of **4** marks each. Answers to these questions should be completed within 100 words each. Answers of MAP question should be attempted accordingly.*

(v) ***Section C** has **2** questions (Questions no. **12** and **13**) of **6** marks each. Answers to these questions should be completed within 170 words each.*

(vi) *There is no overall choice in the question paper. However, an internal choice has been provided in some questions. Only one of the choices in such questions have to be attempted.*

collegedunia
India's largest Student Review Platform

SECTION A

1. Describe any two changes made in the methods of voting in India since Independence. *2×1=2*

2. Explain the political rise of Other Backward Classes in India. *2*

3. State any two strengths that make the 21st century Israel an important emerging global power. *2×1=2*

4. Explain any two features of the relationship between India and Maldives. *2×1=2*

5. Examine any two reasons for the defeat of the Congress Party in the State Assembly elections of 1967. *2×1=2*

collegedunia.com
India's largest Student Review Platform

6. (क) गठबंधन सरकारें एक-दलीय सरकारों की तुलना में किस प्रकार अधिक लोकतांत्रिक साबित होती हैं ? 2

अथवा

(ख) गठबंधन सरकारों का नेतृत्व करने वाले भारत के किन्हीं चार प्रधान मंत्रियों के नाम उजागर कीजिए । $4\times\frac{1}{2}=2$

7. "काँग्रेस सिंडिकेट" का अर्थ स्पष्ट कीजिए । 2

8. वैश्वीकरण के आलोचक कुछ क्षेत्रों को आर्थिक रूप से पुनर्जीवित करना चाहते हैं । ऐसे किन्हीं दो क्षेत्रों को उजागर कीजिए । $2\times1=2$

खण्ड ख

9. "नेपाल और भारत का एक बहुत ही खास रिश्ता है और साथ ही कुछ मुद्दों पर एक-दूसरे के साथ टकराव भी है ।" व्याख्या कीजिए । $2+2=4$

10. वैश्वीकरण के किन्हीं दो आर्थिक परिणामों को उजागर कीजिए । $2\times2=4$

11.

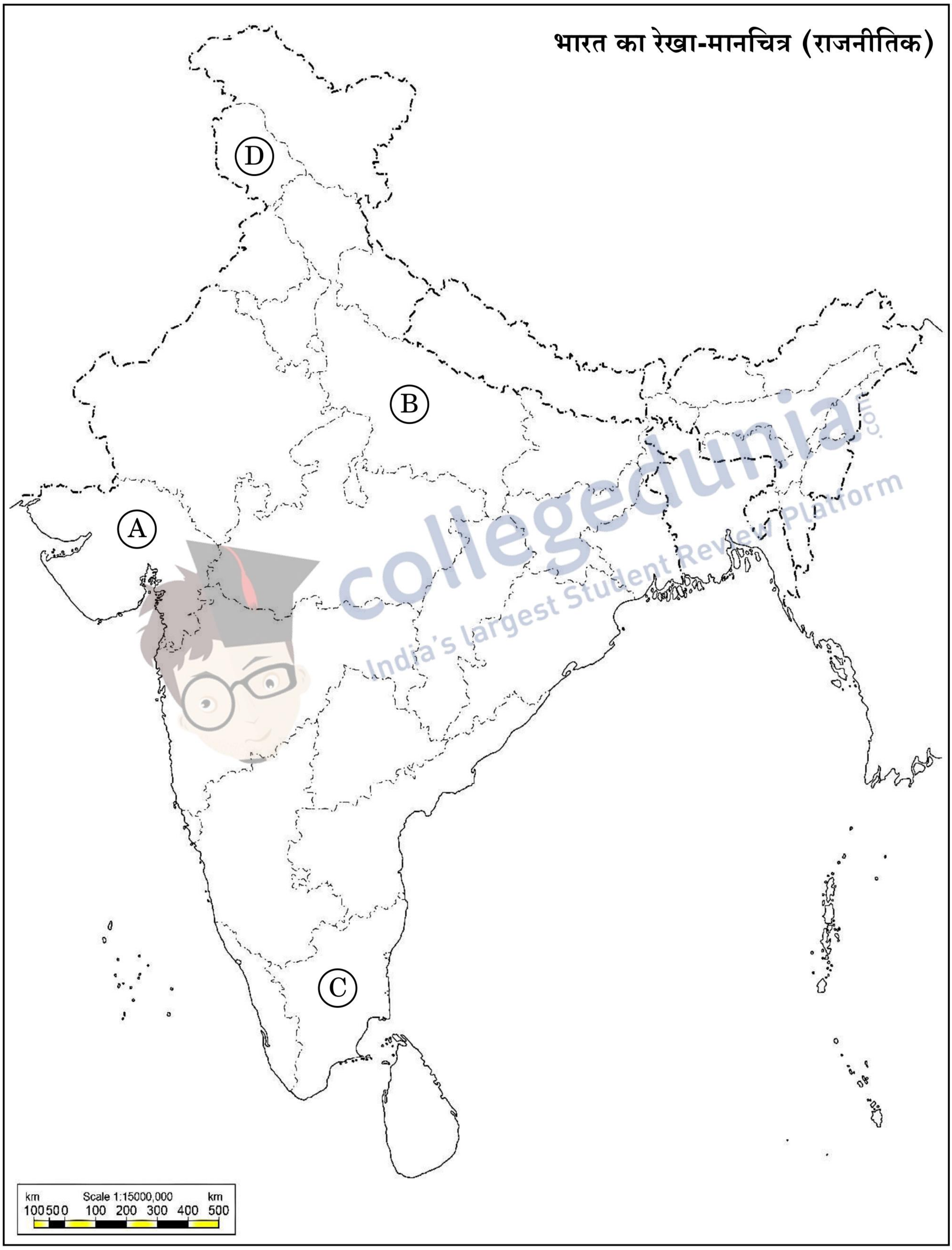

भारत के दिए गए राजनीतिक रेखा-मानचित्र (पृष्ठ 5 पर) में चार राज्यों को Ⓐ, Ⓑ, Ⓒ तथा Ⓓ द्वारा अंकित किया गया है । नीचे दी गई जानकारी के आधार पर इन राज्यों की पहचान कीजिए और अपनी उत्तर-पुस्तिका में इनके सही नाम, प्रयोग की गई जानकारी की क्रम-संख्या तथा मानचित्र में दिया गया संबंधित अक्षर, निम्नलिखित प्रारूप के अनुसार लिखिए :

प्रयोग की गई जानकारी की क्रम-संख्या	मानचित्र में संबंधित अक्षर	राज्य का नाम
(i)		
(ii)		
(iii)		
(iv)		

(i) वह राज्य जहाँ बहुजन समाज पार्टी ने अपनी पहली सरकार बनाई ।

(ii) वह राज्य जहाँ से के. कामराज संबंधित थे ।

(iii) भारतीय संघ का नवीनतम केंद्रशासित क्षेत्र (संघ राज्य-क्षेत्र) ।

(iv) वह राज्य जहाँ से भारतीय जनता पार्टी ने रथ यात्रा आरम्भ की थी । $4\times1=4$

collegedunia.com India's largest Student Review Platform

प्रश्न सं. 11 के लिए

collegedunia
India's largest Student Review Platform

6. (a) In what way do the coalition governments prove to be more democratic than the one-party governments ? *2*

OR

(b) Highlight the names of any four Prime Ministers of India who have led the coalition governments. $4\times\frac{1}{2}=2$

7. Explain the term "Congress Syndicate". *2*

8. The critics of globalisation want some areas to be revived economically. Highlight any two such areas. $2\times1=2$

SECTION B

9. "Nepal and India have a very special relationship as well as confrontation with each other on some issues." Explain. $2+2=4$

10. Highlight any two economic consequences of globalisation. $2\times2=4$

11.

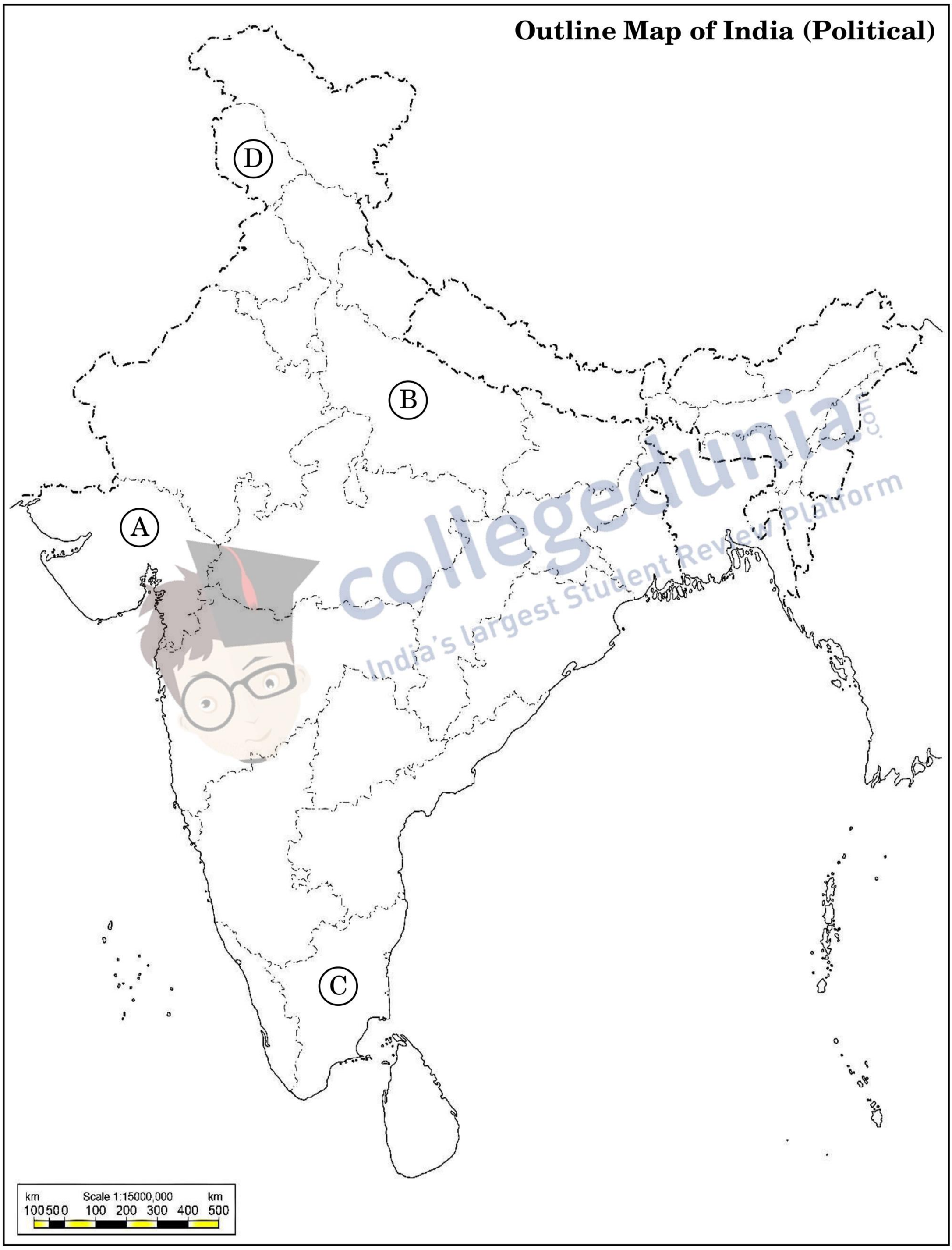

On the given political outline map of **India** (on page 7), four States have been marked as Ⓐ, Ⓑ, Ⓒ and Ⓓ. Identify these States on the basis of the information given below and write their correct names in your answer-book along with the respective serial number of the information used and the concerned alphabets given in the map as per the following format :

Serial number of the information used	Concerned alphabet in the map	Name of the State
(i)		
(ii)		
(iii)		
(iv)		

(i) The State where Bahujan Samaj Party formed its first government.

(ii) The State to which K. Kamaraj belonged.

(iii) The latest Union Territory of the Indian Union.

(iv) The State from where Bharatiya Janata Party began its Rath Yatra. $4\times1=4$

collegedunia.com India's largest Student Review Platform

For question no. 11

collegedunia.com
India's largest Student Review Platform

नोट : *निम्नलिखित प्रश्न केवल **दृष्टिबाधित परीक्षार्थियों** के लिए प्रश्न संख्या 11 (मानचित्र प्रश्न) के स्थान पर है :*

1975 में आपातकाल की घोषणा से पहले काँग्रेस सरकार के विरुद्ध प्रदर्शनों के लिए उत्तरदायी किन्हीं दो कारकों का विश्लेषण कीजिए । *2×2=4*

खण्ड ग

12. (क) 1970 के दशक की किन्हीं तीन घटनाओं को उजागर कीजिए जो भारत में केंद्र सरकार और न्यायपालिका के बीच टकराव का कारण बनीं । *3×2=6*

अथवा

(ख) 1975 में घोषित आपातकाल से सीखे गए कोई तीन सबक उजागर कीजिए । *3×2=6*

13. (क) यूरोपीय संघ के अति प्रभावशाली क्षेत्रीय संगठन होने के लिए उत्तरदायी किन्हीं तीन कारकों का विश्लेषण कीजिए । *3×2=6*

अथवा

(ख) एक आर्थिक संघ के रूप में आसियान (ASEAN) की भूमिका का आकलन कीजिए । *6*

collegedunia.com India's largest Student Review Platform

Note : *The following question is for the* ***Visually Impaired Candidates*** *only, in lieu of Q. No. 11 (map question) :*

Analyse any two factors that led to the protests against the Congress Government before the declaration of Emergency in 1975. *2×2=4*

SECTION C

12. (a) Highlight any three developments of 1970s which were the cause of confrontation between the Union Government and the Judiciary in India. *3×2=6*

OR

(b) Highlight any three lessons learnt from the Emergency imposed in 1975. *3×2=6*

13. (a) Analyse any three factors responsible for the European Union to be a highly influential regional organization. *3×2=6*

OR

(b) Assess the role of ASEAN as an economic association. *6*

collegedunia.com India's largest Student Review Platform