SET-3

Series : GBM/1/C

کوڈ نمبر
Code No. 252/1/3

Roll No. | | | | | | | | رول نمبر

Candidates must write the Code on the title page of the answer-book.

- آپ جانچ لیں کہ اِس پرچہ میں چھپے صفحوں کی تعداد **8** ہے۔
- پرچہ کے اوپر دائیں طرف چھپا کوڈ نمبر طالب علم کو اپنی جواب کاپی کے اُوپری صفحہ پر لکھنا ہوگا۔
- آپ یہ بھی جانچ لیں کہ اِس پرچہ میں چھپے سوالات کی تعداد **27** ہے۔
- **کسی سوال کا جواب لکھنا شروع کرنے سے پہلے اُسکا سلسلہ وار نمبر جواب کی جگہ پر جواب کاپی میں لِکھ دیجیے۔**
- آپ کو پرچہ کے سوال پڑھنے کے لیئے 15 منٹ کا مزید وقت دیا گیا ہے۔ 10 بجکر 15 منٹ تک پرچہ طلبا میں بانٹ دیا جائیگا۔ 10 بجکر 15 منٹ سے 10 بجکر 30 منٹ تک کے وقت میں آپ پرچہ میں چھپے سوالوں کو پڑھینگے ۔ اِس وقت کے دوران آپ جواب کاپی میں کچھ لکھنا شروع نہیں کر سکتے۔

- Please check that this question paper contains **8** printed pages.
- Code number given on the right hand side of the question paper should be written on the title page of the answer-book by the candidate.
- Please check that this question paper contains **27** questions.
- **Please write down the Serial Number of the question before attempting it.**
- 15 minute time has been allotted to read this question paper. The question paper will be distributed at 10.15 a.m. From 10.15 a.m. to 10.30 a.m., the students will read the question paper only and will not write any answer on the answer-book during this period.

سیاسیات

POLITICAL SCIENCE

حاصل وقت : 3 گھنٹے
Time allowed : 3 hours

بیش تریں کُل نمبر : 100
Maximum marks : 100

عام ہدایات :

(i) **سبھی** سوال لازمی ہیں۔

(ii) سوال نمبر **1** سے **5** تک کا ہر سوال **ایک** نمبر کا ہے۔ ان میں سے ہر سوال کا جواب **20** الفاظ سے زیادہ نہیں ہونا چاہیے۔

collegedunia.com India's largest Student Review Platform

(iii) سوال نمبر **6** سے **10** تک کا ہر سوال دو نمبر کا ہے۔ ان میں سے ہر سوال کا جواب **40** الفاظ سے زیادہ نہیں ہونا چاہیے۔

(iv) سوال نمبر **11** سے **16** تک کا ہر سوال **چار** نمبر کا ہے۔ ان میں سے ہر سوال کا جواب **100** الفاظ سے زیادہ نہیں ہونا چاہیے۔

(v) سوال نمبر **17** سے **21** تک کا ہر سوال **پانچ** نمبر کا ہے۔ ان میں سے ہر ایک سوال کا جواب **150** الفاظ سے زیادہ نہیں ہونا چاہیے۔

(vi) سوال نمبر **21** نقشہ پر مبنی سوال ہے۔ اس کا جواب آپ اپنی جواب کی کاپی میں لکھیے۔

(vii) سوال نمبر **22** سے **27** تک ہر سوال **چھ** نمبر کا ہے۔ ان میں سے ہر سوال کا جواب **150** الفاظ سے زیادہ نہیں ہونا چاہیے۔

collegedunia.com
India's largest Student Review Platform

.1 2014 کے لوک سبھا الیکشن میں بھارتیہ جنتا پارٹی کی جیت کے لیے آپ کے خیال میں کون سا عنصر ذمہ دار ہے؟ **1**

.2 1971 میں 'غریبی ہٹاؤ' کا نعرہ کس نے دیا اور کیوں؟ **1**

.3 عوامی تحریکوں کی ضرورت کی حمایت میں کوئی ایک مناسب دلیل دیجیے۔ **1**

.4 درج ذیل میں سے کون سا قول 'نئے عالمی نظام' کے شروع ہونے کے بارے میں صحیح ہے؟ **1**

A. کویت پر حملہ کرکے قبضہ کرنے کے بعد عراق کا ایک طاقت کی شکل میں ابھرنا۔

B. روس (USSR) میں 'سوشلزم' کا کمزور پڑنا۔

C. سرد جنگ کے برسوں تعطل کے بعد اقوام متحدہ نے کویت کو آزادی کے لئے قوت کا استعمال کرنے کی اجازت دے دی۔

D. USSR کا شیرازہ بکھر جانا۔

.5 سرد جنگ کے دوران چھوٹی ریاستوں کا کسی ایک عظیم طاقت کے ساتھ بندھے رہنے کا کوئی ایک سبب لکھیے۔ **1**

collegedunia.com
India's largest Student Review Platform

6. ناوابستہ تحریک کی پالیسی کو ماننے والے کوئی چار بانی ممالک کے نام لکھیے۔ **4 × ½ = 2**

7. جنگلوں کی کٹائی کے زمین پر پڑنے والے کسی ایک اثر کا جائزہ لیجیے۔ **2**

8. ہندوستان میں عالم گیریت کی مزاحمت کیوں ہوتی ہے؟ **2**

9. ناوابستہ کی پالیسی نے کن دو طریقوں سے ہندوستان کو فائدہ پہنچایا؟ **2 × 1 = 2**

10. فہرست A کے لیڈروں کو فہرست B کی پارٹیوں سے ملاکر صحیح جوڑی بنائیے: **4 × ½ = 2**

فہرست A	فہرست B
a. سی۔ راج گوپال آچاری	i. بھارتیہ جن سنگھ
b. شیاما پرشاد مکرجی	ii. دی کمیونسٹ پارٹی
c. آچاریہ نریندر دیو	iii. سوتنتر پارٹی
d. اے۔ کے۔ گوپالن	iv. سوشلسٹ پارٹی

11. سارک (SAARC) کی فل فارم کیا ہے؟ سارک کے کوئی دو مقاصد بیان کیجئے۔ **1 + 3 = 4**

12. ہندوستان کی نیوکلیائی پالیسی کا جائزہ لیجیے۔ **4**

13. ہندوستان میں آزادی کے بعد پہلا عام الیکن کس سال میں ہوا تھا؟ پہلے تین عام الیکشنوں میں کانگریس پارٹی کی بالادستی کے کوئی تین اسباب لکھیے۔ **1 + 3 = 4**

14. دلت پینتھرس کی کوئی دو سرگرمیاں بیان کیجئے۔ **2 × 2 = 4**

15. اگر اقوام متحدہ جیسی کوئی بین الاقوامی تنظیم نہیں ہوتی، تو اس کے ممکنہ نتائج کیا ہوتے؟ کوئی دو پوائنٹس بیان کیجئے۔

2 × 2 = 4

collegedunia.com
India's largest Student Review Platform

16. 1980 سے 1990 تک کی دہائی میں پنجاب سے متعلق کوئی چار واقعات بیان کیجئے۔ **4 × 1 = 4**

17. درج ذیل پیراگراف کو غور سے پڑھیے اور اس کے نیچے دیے گئے سوالوں کے جواب لکھیے : **1 + 2 + 2 = 5**

دی نیشنل کوآرڈینیشن کمیٹی فار ریلوے مینس اسٹرگل نے بونس اور ملازمت کی شرائط کے بارے میں اپنے مطالبات کو منوانے کے لیے ریلوے ملازمین کی ایک ملک گیر ہڑتال کا اعلان کیا۔ حکومت ان مطالبات کے خلاف تھی۔ ہندوستان کے پبلک سیکٹر کے سب سے بڑے ڈپارٹمنٹ کے ملازمین مئی 1974 میں اسٹرائک پر چلے گئے۔ ریلوے ملازمین کی ہڑتال نے مزدوروں کی بے چینی اور بڑھا دی۔ ریلوے ہڑتال نے مزدوروں کے حقوق کے سوال بھی اٹھائے اور یہ بھی کہ کیا لازمی خدمات کے ملازمین اسٹرائک جیسے طریقے استعمال کر سکتے ہیں ؟

(a) 1974 کی ریلوے ہڑتال کی نمائندگی کرنے والے لیڈر کا نام لکھیے۔

(b) سرکار ہڑتال کرنے والے لوگوں کی مخالف کیوں تھی ؟ کوئی دو اسباب بیان کیجئے۔

(c) کیا لازمی خدمات کے ملازمین کی اسٹرائک کی اجازت ہونی چاہیے ؟ اپنے جواب کی حمایت میں دلیل دیجیے۔

18. درج ذیل پیراگراف کو غور سے پڑھیے اور اس کے نیچے دیے گئے سوالوں کے جواب لکھیے : **1 + 2 + 2 = 5**

''کسی بھی سماج میں مختلف گروپ ہوتے ہیں اور ان کی آرزوئیں بھی اکثر الگ الگ اور ایک دوسرے سے مختلف ہوتی ہیں۔ ایسے میں ہم الگ الگ گروپوں کے ان اختلافات کے آپسی ٹکراؤ کو کس طرح سلجھا سکتے ہیں ؟ جمہوری سیاست اس سوال کا ایک جواب ہے۔'' سیاست میں مقابلہ اور طاقت دو سب سے زیادہ ظاہری چیزیں ہیں، لیکن ان سیاسی سرگرمیوں کا مقصد عوام کے فائدے کے لیے فیصلے کرنا اور اس پر عمل کرنا ہوتا ہے اور ایسا ہونا بھی چاہیے۔ ہمارے لیڈروں نے اسی راستے کو چننے کا فیصلہ کیا۔

(a) ہندوستانی سماج کے ایسے کسی دو گروپوں کو پہچانیئے جن کی آرزوئیں الگ الگ لیکن ایک دوسرے سے مختلف ہیں۔

(b) جمہوریت سیاسی اختلافات کو سلجھانے کے لئے کئی متبادل صورتیں مہیا کرتی ہے۔ اس قول کو ثابت کرنے کے لیے کوئی ایک مثال دیجیے۔

(c) موجودہ یونین گورنمنٹ کے کسی دو فیصلوں کو پہچانیئے جو عوام کے فائدے کے لیے ہیں۔

collegedunia.com
India's largest Student Review Platform

19. درج ذیل پیراگراف کوغور سے پڑھیے اور اس سے متعلق دیے گئے سوالوں کے جواب لکھیے : **1 + 2 + 2 = 5**

دوعظیم طاقتیں دنیا میں اپنا دائرہ اثر بڑھانے کے لیے کوشاں تھیں۔ دوحلیفوں میں واضح طور سے منقسم دنیا میں ایک ریاست سے یہ توقع کی جاتی تھی کہ وہ مضبوطی کے ساتھ اپنی حفاظتی عظیم طاقت کے ساتھ جڑی رہے گی تاکہ دوسری عظیم طاقت اور اس کے حلیفوں کا اثر محدود رہے۔

(a) اپنا دائر اثر بڑھانے کے لیے کوشاں دونوں عظیم طاقتوں کی پہچان کیجیے۔

(b) دونوں عظیم طاقتوں میں واضح طور سے دنیا کا بٹوارہ کیوں ہوا ؟

(c) دونوں اتحادوں کے ساتھ ہندوستان کے شامل نہ ہونے کے دو خاص اسباب بتائیے۔

20.

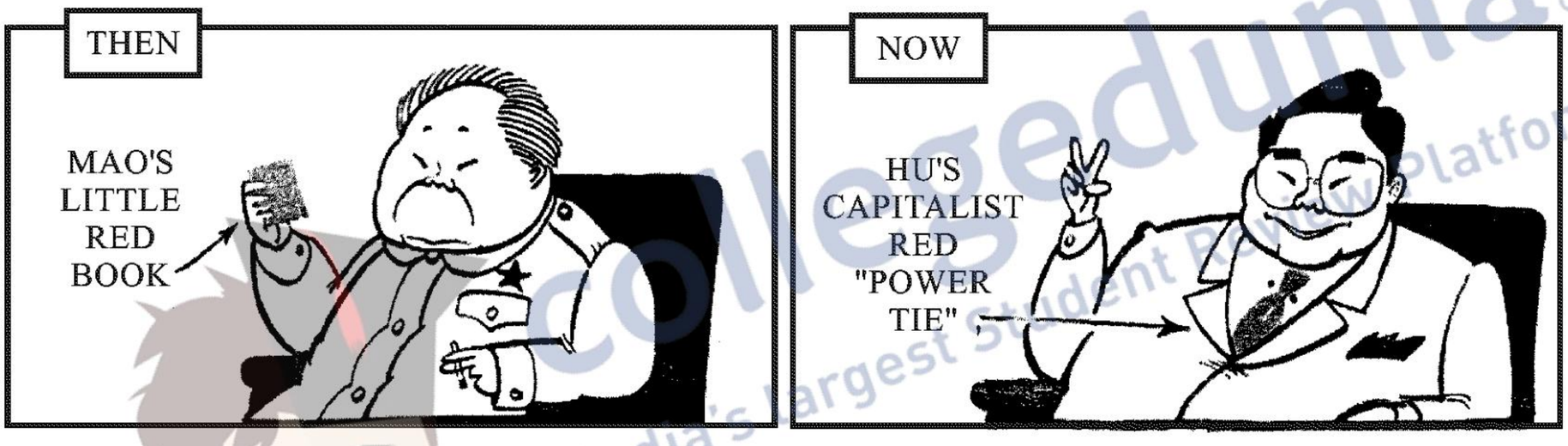

اوپر دیئے گئے کارٹون کا غور سے مطالعہ کیجئے اور درج ذیل سوالوں کے جواب دیجیے : **1 + 2 + 2 = 5**

(i) دونوں کارٹون کس ملک سے تعلق رکھتے ہیں ؟

(ii) 'تب' اور 'اب' کے بیچ اس ملک کی معاشی پالیسی میں کوئی دو فرق بتائیے۔

(iii) کارٹون میں دکھائی گئی تبدیلی نے اس ملک کی معاشی حالت کو کیسے فائدہ پہنچایا ؟

نوٹ : درج ذیل سوال **صرف نابینا امیدواروں** کے لیے سوال نمبر **20** کے بدلے :

(20.1) ریاست ہائے متحدہ امریکہ کے اس صدر کا نام لکھیے جس نے پہلی خلیجی جنگ میں جیت حاصل کی۔

(20.2) سرداری کا کیا مطلب ہے ؟

(20.3) ایسے دوملکوں کے نام لکھیے جن کے خلاف امریکہ نے اپنی فوجی طاقت کا استعمال کیا اور کیوں ؟

collegedunia.com India's largest Student Review Platform

.21

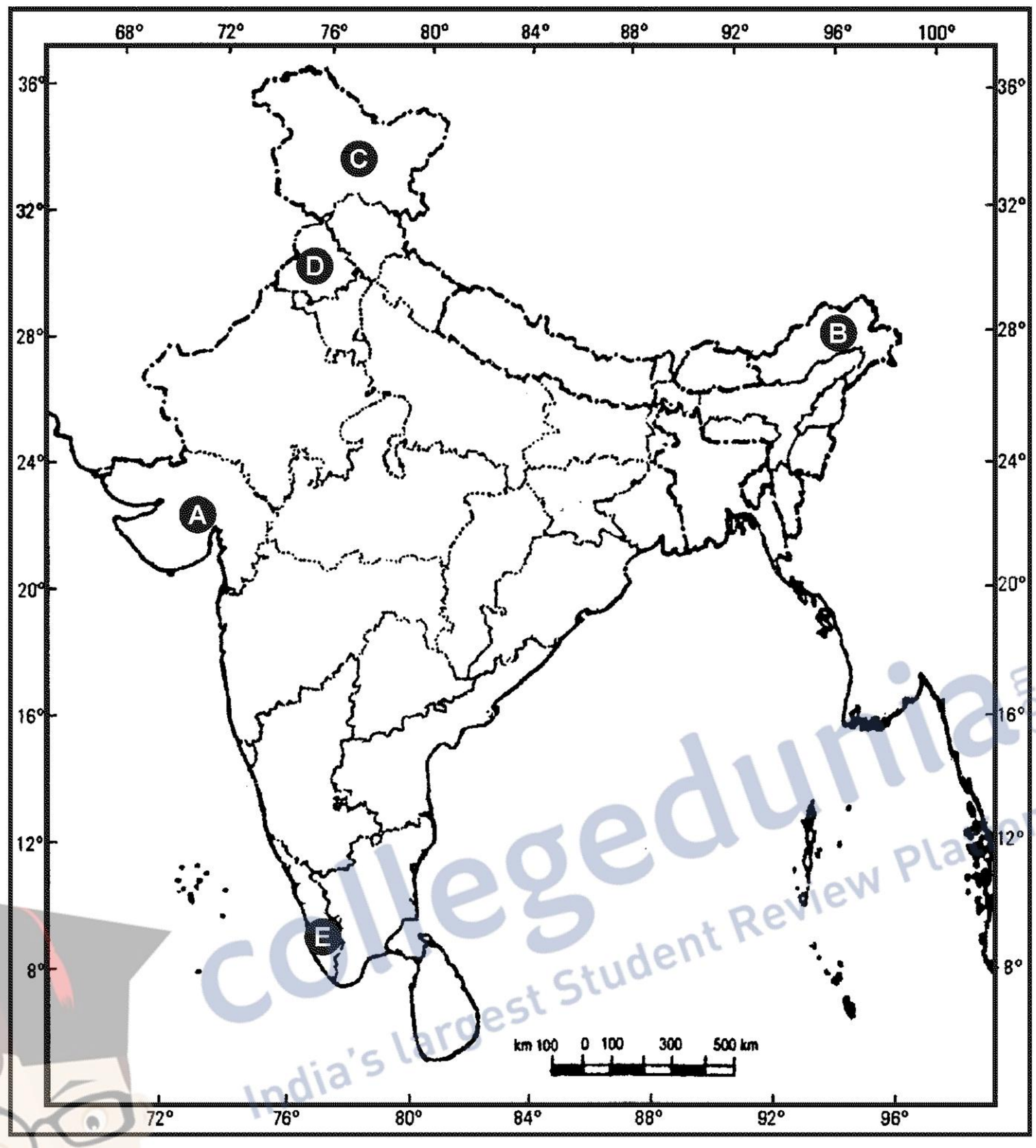

دیے گئے ہندوستان کے سیاسی خاکے پر پانچ ریاستیں (A)، (B)، (C)، (D) اور (E) دکھائی گئی ہیں۔ ان ریاستوں کو نیچے دی گئی معلومات کی مدد سے پہچانیئے اور ان کے صحیح نام، استعمال کی گئی معلومات کے سیریل نمبر اور ان سے متعلق حروف تہجی کو دی گئی جدول کی شکل میں اپنی جوابی کاپی میں لکھیے : **5 × 1 = 5**

استعمال کی گئی معلومات کے سریل نمبر	متعلق حروف تہجی (Related Alphabet)	ریاست کا نام
(i)		
(ii)		
(iii)		
(iv)		
(v)		

collegedunia.com
India's largest Student Review Platform

(i) یہ ریاست ہندوستان کی پہلی ریاست تھی جہاں 1957 میں پہلی غیر کانگریسی حکومت بنی۔

(ii) یہ ریاست وہ جگہ ہے جہاں امول ڈیری کوآپریٹیو (Amul Dairy Cooperative) وجود میں آئی۔

(iii) شمالی ہندوستان کی یہ ریاست 1947 میں بٹوارے کے وقت ہندوستان اور پاکستان کے بیچ بانٹی گئی تھی۔

(iv) اس ریاست کو (Special States under Article 370) آرٹیکل 370 کے تحت خاص درجہ دیا گیا تھا۔

(v) یہ ریاست 1987 میں قائم ہوئی تھی۔

نوٹ : درج ذیل سوال **صرف نابینا طلباء** کے لیے سوال نمبر **21** کے بدلے : **1 + 1 + 2 + 1 = 5**

(21.1) کون سی ریاست اتر پردیش سے الگ کر کے بنائی گئی تھی ؟

(21.2) آزاد ہندوستان کی کس ریاست میں پہلی غیر کانگریسی حکومت بنی تھی ؟

(21.3) برٹش ہندوستان کی وہ دو ریاستیں کون سی تھیں جن کو 1947 میں بٹوارے کے وقت ہندوستان اور پاکستان کے بیچ بانٹا گیا تھا اور کیوں ؟

(21.4) آزادی سے پہلے کس سیاسی پارٹی نے 'دو قومی نظریہ' دیا تھا ؟

.22 روایتی اور غیر روایتی سلامتی کے بیچ کوئی تین فرق بتائیے۔ **3 × 2 = 6**

یا

اگر آپ کو U.N. کی جنرل اسمبلی میں ہندوستان کی نمائندگی کرنے کا موقع ملے تو آپ U.N. کی سلامتی کونسل میں ہندوستان کی مستقل ممبرشپ کے لئے کون سی تین خاص دلیلیں دیں گے ؟ بیان کیجئے۔

.23 1975 میں نیشنل ایمرجنسی (ہنگامی حالات) کا اعلان کرنے کی کوئی چار وجوہات بیان کیجیے۔ آپ کے خیال میں ان میں سے کون سی وجوہات مناسب ہیں ؟ **4 × 1½ = 6**

یا

1969 میں کانگریس پارٹی کے بٹوارے کے لیے ذمہ دار کوئی تین عوامل بیان کیجئے۔ **3 × 2 = 6**

collegedunia.com
India's largest Student Review Platform

24. آپ کے خیال میں ناوابستہ تحریک (NAM) اب کس حد تک بے محل / غیر متعلق ہو گئی ہے ؟ اپنے جواب کی تائید میں اسباب بیان کیجئے۔ **6**

یا

کوئی ایسے تین طریقوں کا مشورہ دیجیے جن سے سوویت یونین کو بکھرنے سے بچایا جا سکتا تھا۔ **3 × 2 = 6**

25. 1992 کے 'Earth Summit' (ارتھ کانفرنس) کے کوئی تین نتائج بیان کیجئے۔ **3 × 2 = 6**

یا

عالم گیریت کے معاشی نتائج بیان کیجئے۔ **6**

26. چین کی سرکار کے ذریعے اٹھائے گئے کوئی تین خاص اقدام بیان کیجیے جن سے چینی معشیت ابھری۔ **3 × 2 = 6**

یا

پاکستان میں آزادی کے بعد وہاں کی فوج اور جمہوریت کا رول بیان کیجئے۔ **3 + 3 = 6**

27. بھارتیہ کسان یونین کے ذریعے کسانوں کے فائدے کے لئے کیے گئے کوئی چار مطالبات (مانگیں) بیان کیجئے۔ **4 × 1½ = 6**

یا

میزورم کی علیٰحدگی پسند تحریک اور اس کے نتائج بیان کیجئے۔ **6**

collegedunia.com
India's largest Student Review Platform