Series A6BAB/C

SET~1

Q.P. کوڈ
Q.P. Code **252/6/1**

رول نمبر
Roll No.

امیدوار سوال نامہ کوڈ کو جواب کاپی کے سرورق پر لازمی طور پر لکھیں۔

Candidates must write the Q.P. Code on the title page of the answer-book.

- آپ جانچ لیجیے کہ اس سوال نامہ میں چھپے صفحات کی تعداد **6** ہے۔
- سوال نامہ کے داہنی طرف چھپا Q.P. کوڈ نمبر طالب علم کو اپنی جواب کاپی کے ٹائٹل صفحہ پر لکھنا ہوگا۔
- آپ دیکھ لیجیے کہ سوال نامہ میں چھپے سوالات کی تعداد **13** ہے۔
- **کسی بھی سوال کا جواب لکھنے سے پہلے سوال کا سیریل نمبر ضرور جواب کاپی میں لکھیں۔**
- سوال نامہ پڑھنے کے لیے 15 منٹ کا وقت دیا گیا ہے۔ سوال نامہ کو صبح 10.15 بجے تقسیم کیا جائے گا۔ 10.15 سے 10.30 منٹ تک طلباء صرف سوالنامہ پڑھیں گے اور اس وقفے کے دوران وہ جواب کاپی پر کچھ نہیں لکھیں گے۔

- Please check that this question paper contains **6** printed pages.
- Q.P. Code given on the right hand side of the question paper should be written on the title page of the answer-book by the candidate.
- Please check that this question paper contains **13** questions.
- **Please write down the serial number of the question in the answer-book before attempting it.**
- 15 minute time has been allotted to read this question paper. The question paper will be distributed at 10.15 a.m. From 10.15 a.m. to 10.30 a.m., the students will read the question paper only and will not write any answer on the answer-book during this period.

سیاسیات

POLITICAL SCIENCE

(Urdu Version)

وقت: ۲ گھنٹے
Time allowed : 2 hours

کل نمبر: ۴۰
Maximum Marks : 40

collegedunia.com
India's largest Student Review Platform

عمومی ہدایات :

مندرجہ ذیل ہدایات کو بہت غور سے پڑھیے اور اُن پر سختی سے عمل کیجیے :

(i) اس سوال نامہ میں کل 13 سوال ہیں۔ سبھی سوالوں کا جواب دینا لازمی ہے۔

(ii) اس سوال نامے کے تین حصّے A, B اور C ہیں۔

(iii) حصّہ A - ، میں 8 سوالات (1 سے 8) ہیں۔ ہر ایک سوال کے 2 نمبر ہیں۔ ان سوالوں کا جواب 50 لفظوں کے اندر پورا کیا جانا چاہیے۔

(iv) حصّہ B - ، میں 3 سوالات (9 سے 11) ہیں۔ ہر ایک سوال کے 4 نمبر ہیں۔ ان سوالوں کا جواب 100 لفظوں کے اندر پورا کیا جانا چاہیے۔ نقشے پر مبنی سوالات کے مطابق جواب دیجیے۔

(v) حصّہ C - ، میں 2 سوالات (12 اور 13) ہیں۔ ہر ایک سوال 6 نمبر کا ہے۔ ان سوالوں کا جواب 170 لفظوں کے اندر پورا کیا جانا چاہیے۔

(vi) اس سوال نامہ میں Overall کوئی Choice نہیں دی گئی ہے۔ حالانکہ کچھ سوالات میں اندرون چناؤ (Internal Choice) دی گئی ہے۔ اس طرح کے سوالات میں سے صرف ایک سوال کا جواب لکھنا ہے۔

حصّہ - A

.1 (a) گٹھ بندھن / مخلوط حکومتیں ایک پارٹی کی حکومتوں کے مقابلے کس طرح زیادہ جمہوری ثابت ہوتی ہیں؟ 2

یا

(b) گٹھ بندھن / مخلوط حکومتوں کی نمائندگی کرنے والے ہندوستان کے کسی چار وزیر اعظموں کے ناموں کو اُجاگر کیجیے۔ $4\times\frac{1}{2}=2$

collegedunia.com
India's largest Student Review Platform

2. بام سیف (BAMCEF) کی کوئی دو خصوصیات بیان کیجیے۔ $2\times1=2$

3. 1967 کے ریاستی اسمبلی الیکشن (State Assembly elections) میں کانگریس پارٹی کے ہارنے کے کسی دو اسباب کی جانچ کیجیے۔ $2\times1=2$

4. "کانگریس سنڈیکیٹ" (Congress Syndicate) اصطلاح کی تعریف بیان کیجیے۔ 2

5. ہندوستان میں آزادی کے بعد رائے دہندگی (ووٹنگ) کے بدلتے طریقوں میں سے کوئی دو طریقے بیان کیجیے۔ $2\times1=2$

6. 21ویں صدی کے اسرائیل (Israel) کو ایک اہم اُبھرتی ہوئی عالمی طاقت کی شکل میں قائم کرنے والے کسی دو علاقوں کی وضاحت کیجیے۔ $2\times1=2$

7. ہندوستان اور مالدیپ کے درمیان تعلقات کی کوئی دو خصوصیات بیان کیجیے۔ $2\times1=2$

8. عالم گیریت کی وجہ سے ہندوستان میں ملنے والی کھانے کی چیزوں میں آئی تبدیلیوں کی کوئی چار مثالیں لکھیے۔ $4\times\frac{1}{2}=2$

حصّہ۔B

9. عالم گیریت کے ظہور کے لیے ذمہ دار کسی دو عوامل کی شناخت کیجیے اور ان کو بیان کیجیے۔ $2\times2=4$

10. سری لنکا کے نسلی تنازعہ (Ethnic Conflicts) کے کوئی دو خاص اسباب اُجاگر کیجیے۔ $2\times2=4$

collegedunia.com India's largest Student Review Platform

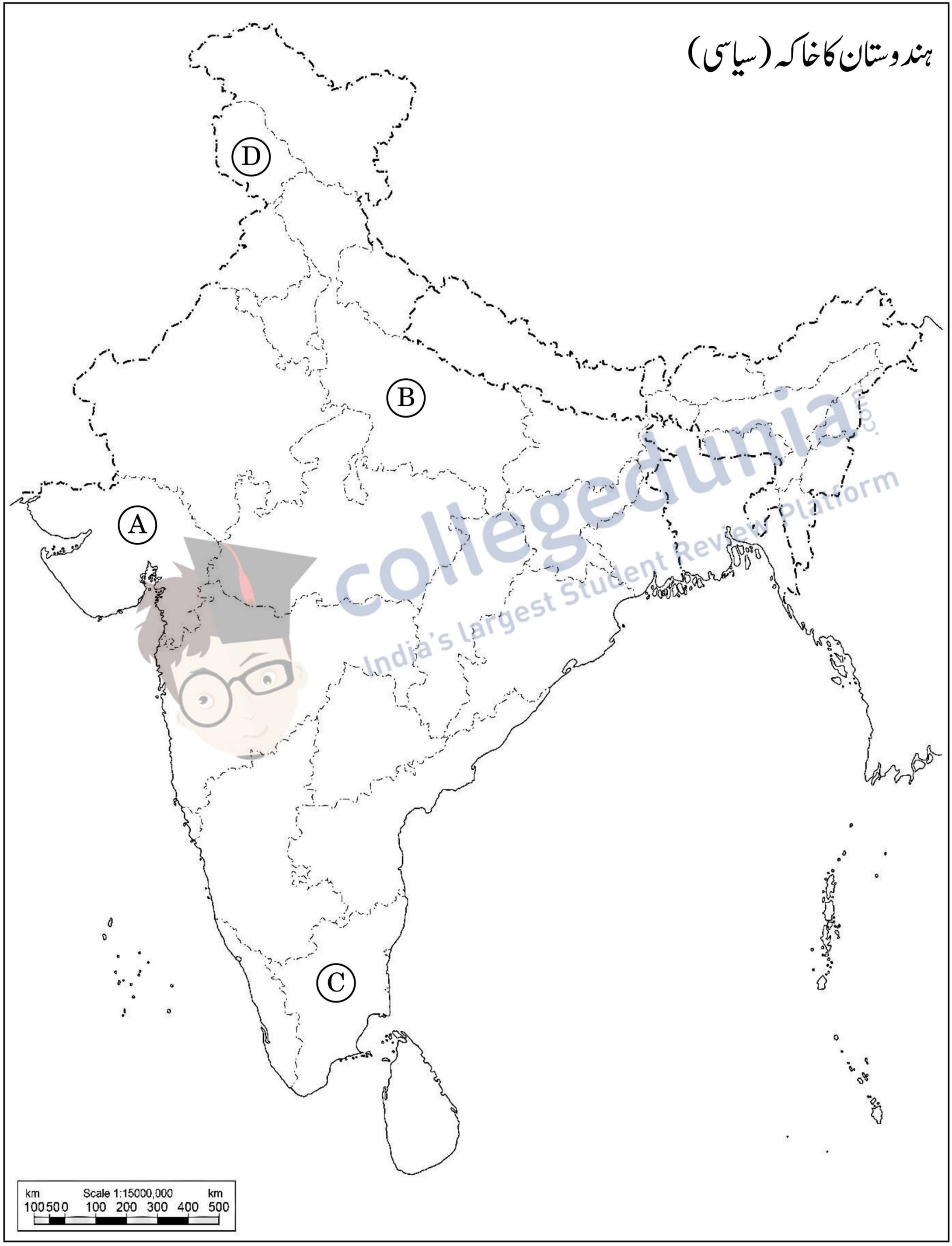

.11 دیے گئے **ہندوستان** کے نقشے کے سیاسی خاکے (صفحہ 5) میں چار ریاستوں کو (A), (B), (C) اور (D) سے نامزد کیا گیا ہے۔ درج ذیل معلومات کی مدد سے ان ریاستوں کو پہچانیے اور ان کے صحیح نام۔ استعمال کی گئی معلومات کے سیریل نمبر اور ان سے متعلق حروف کو نیچے دیے گئے فارمیٹ کی شکل میں اپنی جوابی کاپی میں لکھیے :

استعمال کی گئی معلومات کا سیریل نمبر	نقشے میں متعلق حروف	ریاست کا نام
(i)		
(ii)		
(iii)		
(iv)		

(i) وہ ریاست جہاں بہوجن سماج پارٹی نے اپنی پہلی حکومت بنائی۔

(ii) وہ ریاست جہاں سے کے۔ کامراج کا تعلق ہے۔

(iii) انڈین یونین (Indian Union) کی سب سے نئی یونین ٹریٹری (Union Territory)۔

(iv) وہ ریاست جہاں بھارتیہ جنتا پارٹی (Bharatiya Janata Party) نے رتھ یاترا شروع کی تھی۔

4×1=4

collegedunia.com
India's largest Student Review Platform

सवाल नम्बर 11 के लिये

हिन्दुस्तान का खाका (सियासी)

collegedunia
India's largest Student Review Platform

نوٹ : درج ذیل سوالات صرف نابینا امیدواروں کے لیے سوال نمبر 11 (نقشے کے سوال) کے بدلے۔

1975 میں ایمرجنسی کے اعلان سے قبل کانگریس حکومت کے خلاف احتجاج کے لیے ذمہ دار کسی دو عوامل کا جائزہ لیجیے۔ $2\times2=4$

حصّہ۔C

.12 (a) یوروپین یونین کو ایک بااثر علاقائی تنظیم بنانے کے لیے ذمہ دار کسی تین عوامل کا جائزہ لیجیے۔ $3\times2=6$

یا

(b) ایک معاشی تنظیم کی شکل میں ایسیان (ASEAN) کے رول کا جائزہ لیجیے۔ 6

.13 (a) 1970 کی دہائی میں ہونے والے کوئی تین واقعات اجاگر کیجیے، جو ہندوستان میں مرکزی حکومت اور عدلیہ کے درمیان تناؤ کا سبب بنے۔ $3\times2=6$

یا

(b) 1975 میں ایمرجنسی کے نفاذ سے سیکھے گئے کوئی تین سبق اجاگر کیجیے۔ $3\times2=6$

collegedunia.com
India's largest Student Review Platform