Series HMJ/C

SET-2

कोड नं.
Code No. 55/C/2

रोल नं.
Roll No. | | | | | | | | |

परीक्षार्थी कोड को उत्तर-पुस्तिका के मुख-पृष्ठ पर अवश्य लिखें ।
Candidates must write the Code on the title page of the answer-book.

नोट	NOTE
(I) कृपया जाँच कर लें कि इस प्रश्न-पत्र में मुद्रित पृष्ठ **23** हैं ।	(I) Please check that this question paper contains **23** printed pages.
(II) प्रश्न-पत्र में दाहिने हाथ की ओर दिए गए कोड नम्बर को छात्र उत्तर-पुस्तिका के मुख-पृष्ठ पर लिखें ।	(II) Code number given on the right hand side of the question paper should be written on the title page of the answer-book by the candidate.
(III) कृपया जाँच कर लें कि इस प्रश्न-पत्र में **37** प्रश्न हैं ।	(III) Please check that this question paper contains **37** questions.
(IV) कृपया प्रश्न का उत्तर लिखना शुरू करने से पहले, उत्तर-पुस्तिका में प्रश्न का क्रमांक अवश्य लिखें ।	(IV) Please write down the Serial Number of the question in the answer-book before attempting it.
(V) इस प्रश्न-पत्र को पढ़ने के लिए 15 मिनट का समय दिया गया है । प्रश्न-पत्र का वितरण पूर्वाह्न में 10.15 बजे किया जाएगा । 10.15 बजे से 10.30 बजे तक छात्र केवल प्रश्न-पत्र को पढ़ेंगे और इस अवधि के दौरान वे उत्तर-पुस्तिका पर कोई उत्तर नहीं लिखेंगे ।	(V) 15 minute time has been allotted to read this question paper. The question paper will be distributed at 10.15 a.m. From 10.15 a.m. to 10.30 a.m., the students will read the question paper only and will not write any answer on the answer-book during this period.

भौतिक विज्ञान (सैद्धान्तिक)

PHYSICS (Theory)

निर्धारित समय : 3 घण्टे — *अधिकतम अंक : 70*

Time allowed : 3 hours — *Maximum Marks : 70*

collegedunia.com
India's largest Student Review Platform

सामान्य निर्देश :

निम्नलिखित निर्देशों को बहुत सावधानी से पढ़िए और उनका सख़्ती से पालन कीजिए :

(i) यह प्रश्न-पत्र **चार** खण्डों में विभाजित किया गया है — **क, ख, ग** और **घ** ।

(ii) इस प्रश्न-पत्र में **37** प्रश्न हैं । **सभी** प्रश्न अनिवार्य हैं ।

(iii) **खण्ड क** – प्रश्न संख्या **1** से **20** तक अति लघु-उत्तरीय प्रश्न हैं, प्रत्येक प्रश्न **1** अंक का है ।

(iv) **खण्ड ख** – प्रश्न संख्या **21** से **27** तक लघु-उत्तरीय प्रश्न हैं, प्रत्येक प्रश्न **2** अंकों का है ।

(v) **खण्ड ग** – प्रश्न संख्या **28** से **34** तक दीर्घ-उत्तरीय प्रकार के प्रश्न हैं, प्रत्येक प्रश्न **3** अंकों का है ।

(vi) **खण्ड घ** – प्रश्न संख्या **35** से **37** तक भी दीर्घ-उत्तरीय प्रकार के प्रश्न हैं, प्रत्येक प्रश्न **5** अंकों का है ।

(vii) प्रश्न-पत्र में कोई समग्र विकल्प नहीं है । तथापि, एक-एक अंक के **दो** प्रश्नों में, दो-दो अंकों वाले **दो** प्रश्नों में, तीन-तीन अंकों वाले **एक** प्रश्न में तथा पाँच-पाँच अंकों वाले **तीनों** प्रश्नों में आंतरिक विकल्प दिया गया है । ऐसे प्रश्नों में केवल एक ही विकल्प का उत्तर दीजिए ।

(viii) इसके अतिरिक्त, आवश्यकतानुसार, प्रत्येक खण्ड और प्रश्न के साथ यथोचित निर्देश दिए गए हैं ।

(ix) केल्कुलेटरों अथवा लॉग टेबलों के प्रयोग की अनुमति **नहीं** है ।

(x) जहाँ आवश्यक हो, आप निम्नलिखित भौतिक नियतांकों के मानों का उपयोग कर सकते हैं :

$c = 3 \times 10^8$ m/s

$h = 6{\cdot}63 \times 10^{-34}$ Js

$e = 1{\cdot}6 \times 10^{-19}$ C

$\mu_0 = 4\pi \times 10^{-7}$ T m A^{-1}

$\varepsilon_0 = 8{\cdot}854 \times 10^{-12}$ C^2 N^{-1} m^{-2}

$\frac{1}{4\pi\varepsilon_0} = 9 \times 10^9$ N m^2 C^{-2}

इलेक्ट्रॉन का द्रव्यमान $(m_e) = 9{\cdot}1 \times 10^{-31}$ kg

न्यूट्रॉन का द्रव्यमान $= 1{\cdot}675 \times 10^{-27}$ kg

प्रोटॉन का द्रव्यमान $= 1{\cdot}673 \times 10^{-27}$ kg

आवोगाद्रो संख्या $= 6{\cdot}023 \times 10^{23}$ प्रति ग्राम मोल

बोल्ट्ज़मान नियतांक $= 1{\cdot}38 \times 10^{-23}$ JK^{-1}

collegedunia.com India's largest Student Review Platform

General Instructions :

Read the following instructions very carefully and strictly follow them :

(i) *This question paper comprises **four** sections — **A**, **B**, **C** and **D**.*

(ii) *There are **37** questions in the question paper. **All** questions are compulsory.*

(iii) ***Section A** – Question nos. **1** to **20** are very short answer type questions, carrying **one** mark each.*

(iv) ***Section B** – Question nos. **21** to **27** are short answer type questions, carrying **two** marks each.*

(v) ***Section C** – Question nos. **28** to **34** are long answer type questions, carrying **three** marks each.*

(vi) ***Section D** – Question nos. **35** to **37** are also long answer type questions, carrying **five** marks each.*

(vii) *There is no overall choice in the question paper. However, an internal choice has been provided in **2** questions of one mark, **2** questions of two marks, **1** question of three marks and all the **3** questions of five marks. You have to attempt only one of the choices in such questions.*

(viii) *In addition to this, separate instructions are given with each section and question, wherever necessary.*

(ix) *Use of calculators and log tables is **not** permitted.*

(x) *You may use the following values of physical constants wherever necessary :*

$c = 3 \times 10^8$ m/s

$h = 6{\cdot}63 \times 10^{-34}$ Js

$e = 1{\cdot}6 \times 10^{-19}$ C

$\mu_0 = 4\pi \times 10^{-7}$ T m A^{-1}

$\varepsilon_0 = 8{\cdot}854 \times 10^{-12}$ $C^2 N^{-1} m^{-2}$

$\frac{1}{4\pi\varepsilon_0} = 9 \times 10^9$ N m^2 C^{-2}

Mass of electron (m_e) = $9{\cdot}1 \times 10^{-31}$ kg

Mass of neutron = $1{\cdot}675 \times 10^{-27}$ kg

Mass of proton = $1{\cdot}673 \times 10^{-27}$ kg

Avogadro's number = $6{\cdot}023 \times 10^{23}$ per gram mole

Boltzmann constant = $1{\cdot}38 \times 10^{-23}$ JK^{-1}

collegedunia.com India's largest Student Review Platform

खण्ड क

नोट : *नीचे दिए गए प्रत्येक प्रश्न में सबसे अधिक उपयुक्त विकल्प चुनिए :*

1. कोई समान्तर पट्टिका संधारित्र, जिसकी पट्टिकाओं के बीच वायु भरी है, किसी बैटरी के सिरों से संयोजित है । संधारित्र के पूर्णत: आवेशित होने पर बैटरी को हटा दिया जाता है । अब संधारित्र की पट्टिकाओं के बीच के स्थान को पूर्णत: भरने के लिए इसमें किसी परावैद्युत पट्टी को सन्निविष्ट कर दिया जाता है । ऐसा करने के पश्चात् *1*

(A) धारिता घट जाएगी ।

(B) पट्टिकाओं के बीच विद्युत्-क्षेत्र बढ़ जाएगा ।

(C) पट्टिकाओं के बीच विभवान्तर बढ़ जाएगा ।

(D) पट्टिकाओं पर आवेश अपरिवर्तित रहेगा ।

2. कोई आवेशित कण किसी आवेशित समांतर पट्टिका संधारित्र की पट्टिकाओं के बीच रखा है । यह किसी बल F का अनुभव करता है । यदि किसी एक पट्टिका को हटा दिया जाए, तो आवेशित कण पर बल हो जाएगा *1*

(A) F (B) 2F

(C) $\frac{F}{2}$ (D) शून्य

3. आकाश के किसी क्षेत्र में विद्युत्-क्षेत्र $\vec{E}$ और चुम्बकीय क्षेत्र $\vec{B}$ एक-दूसरे के लम्बवत् हैं । कोई इलेक्ट्रॉन किसी नियत चाल से इस क्षेत्र में दोनों क्षेत्रों (विद्युत् और चुम्बकीय) के लम्बवत् दिशा में प्रवेश करता है । यदि यह इलेक्ट्रॉन इन क्षेत्रों में बिना विक्षेपित हुए गमन करता है, तो इलेक्ट्रॉन की चाल है *1*

(A) $\frac{E}{B}$ (B) $\frac{B}{E}$

(C) $|\vec{E} \times \vec{B}|$ (D) $\frac{E+B}{E-B}$

4. m_1 और m_2 द्रव्यमान के दो कणों पर समान आवेश हैं । इन्हें विराम से विभवान्तर V तक त्वरित करके फिर किसी एकसमान चुम्बकीय क्षेत्र $\vec{B}$ के क्षेत्र में प्रवेश कराया गया है । यदि ये क्रमशः r_1 और r_2 त्रिज्याओं के वृत्तीय पथों पर गमन करते हैं, तो m_1 / m_2 का मान है *1*

(A) $\left(\frac{r_2}{r_1}\right)^2$ (B) $\frac{r_1 V}{r_2 B}$

(C) $\left(\frac{r_1}{r_2}\right)^2$ (D) $\frac{r_1^2 V}{r_2^2 B}$

collegedunia.com
India's largest Student Review Platform

SECTION A

Note : *Select the most appropriate option from the options given below each question :*

1. An air-filled parallel plate capacitor is connected across a battery. After it is fully charged, the battery is disconnected. Now a dielectric slab is inserted between the plates of the capacitor to fill the space completely. Then the *1*

(A) capacitance will decrease.

(B) electric field between the plates will increase.

(C) potential difference between the plates will increase.

(D) charge on plates will remain the same.

2. A charge particle is placed between the plates of a charged parallel plate capacitor. It experiences a force F. If one of the plates is removed, the force on the charge particle becomes *1*

(A) F (B) 2F

(C) $\frac{F}{2}$ (D) Zero

3. In a region of space, the electric field $\vec{E}$ and magnetic field $\vec{B}$ are perpendicular to each other. An electron enters in the region with a constant speed in a direction perpendicular to both the fields (electric and magnetic). If the electron moves undeflected in the fields, then the speed of the electron is *1*

(A) $\frac{E}{B}$ (B) $\frac{B}{E}$

(C) $|\vec{E} \times \vec{B}|$ (D) $\frac{E+B}{E-B}$

4. Two particles of masses m_1 and m_2 have equal charges. They are accelerated from rest through a potential difference V and then enter in a region of uniform magnetic field $\vec{B}$. If they describe circular paths of radii r_1 and r_2, respectively, then the value of m_1 / m_2 is *1*

(A) $\left(\frac{r_2}{r_1}\right)^2$ (B) $\frac{r_1 V}{r_2 B}$

(C) $\left(\frac{r_1}{r_2}\right)^2$ (D) $\frac{r_1^2 V}{r_2^2 B}$

collegedunia India's largest Student Review Platform

5.

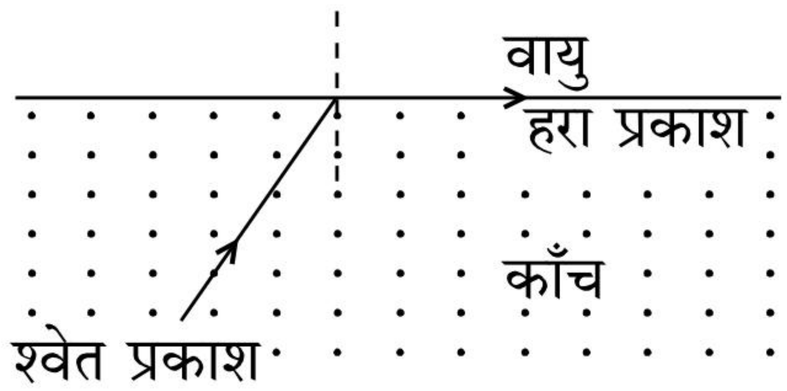

कोई श्वेत प्रकाश पुंज काँच-वायु अंतरापृष्ठ पर काँच की ओर से ऐसे कोण पर आपतन करता है कि आरेख में दर्शाए अनुसार हरा प्रकाश अंतरापृष्ठ को संस्पर्श करता है । वायु में निर्गत होने वाले प्रकाश के वर्ण (रंग) हैं *1*

(A) पीला, नारंगी और लाल

(B) बैंगनी, जामुनी और नीला

(C) सभी वर्ण

(D) हरे वर्ण के अतिरिक्त सभी

6. जब किसी n-प्रकार के अर्धचालक के ताप में वृद्धि की जाती है, तो *1*

(A) मुक्त इलेक्ट्रॉनों की संख्या बढ़ जाती है और विवरों की संख्या घट जाती है ।

(B) विवरों की संख्या बढ़ जाती है और मुक्त इलेक्ट्रॉनों की संख्या घट जाती है ।

(C) मुक्त इलेक्ट्रॉनों और विवरों की संख्या अपरिवर्तित रहती है ।

(D) मुक्त इलेक्ट्रॉनों और विवरों दोनों की संख्या में समान वृद्धि होती है ।

7.

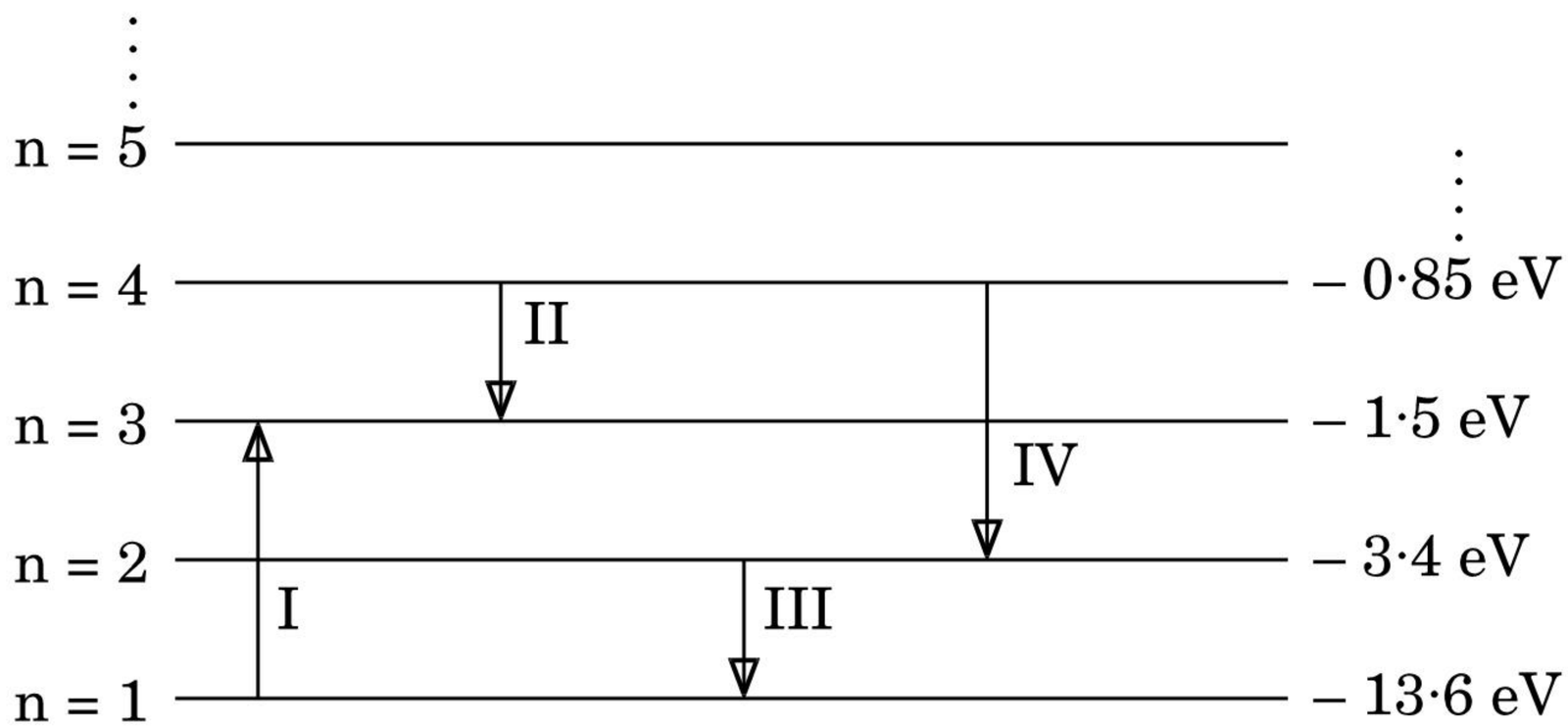

नीचे आरेख में हाइड्रोजन परमाणु का ऊर्जा स्तर आरेख दिया गया है जिसमें कुछ संक्रमण दर्शाए गए हैं । इनमें से किस संक्रमण में अधिकतम ऊर्जा के फ़ोटॉन का उत्सर्जन दर्शाया गया है ? *1*

(A) I (B) II

(C) III (D) IV

collegedunia.com
India's largest Student Review Platform

5.

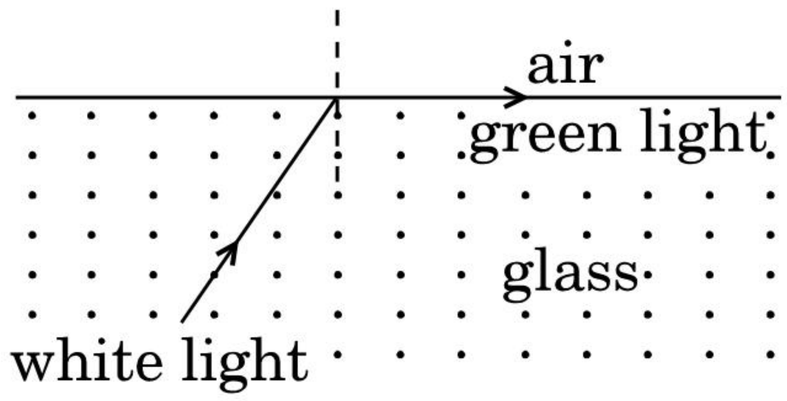

A beam of white light is incident on a glass-air interface from the glass side at such an angle that the green light grazes the interface as shown in the figure. The colours of light which will emerge out in air, are *1*

(A) yellow, orange and red

(B) violet, indigo and blue

(C) All colours

(D) All colours except green

6. When the temperature of an n-type semiconductor is increased, then the *1*

(A) number of free electrons increases while that of the holes decreases.

(B) number of holes increases while that of the free electrons decreases.

(C) number of free electrons and holes remains unchanged.

(D) number of both the free electrons and the holes increase equally.

7.

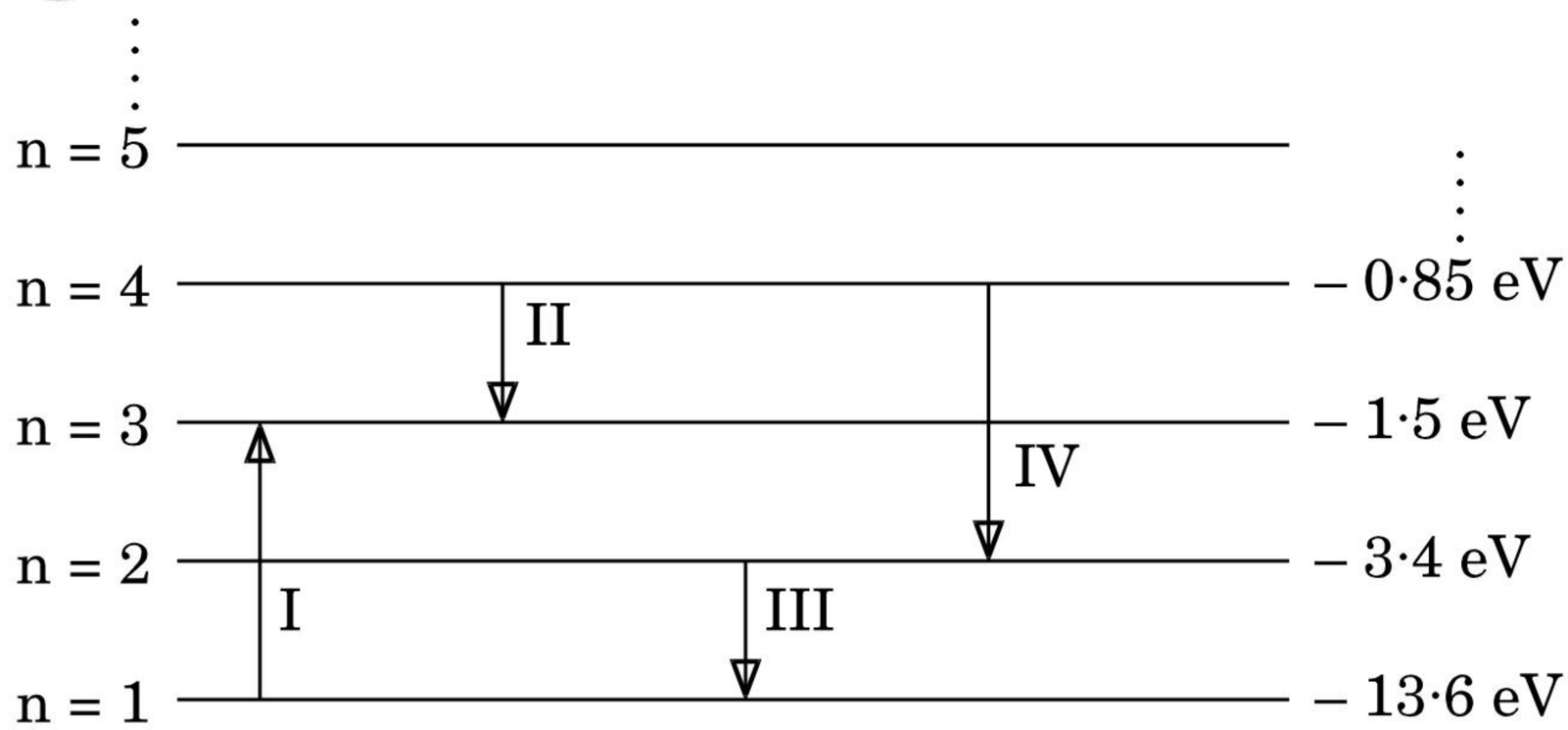

The figure shows the energy level diagram of hydrogen atom with few transitions. Which transition shows the emission of photon with maximum energy ? *1*

(A) I (B) II

(C) III (D) IV

collegedunia.com India's largest Student Review Platform

8. प्रारम्भ में विरामावस्था में स्थित कोई भारी कण अनायास ही m_1 और m_2 द्रव्यमानों के दो कणों में विखण्डित होता है जिनके वेग शून्येतर हैं । इन कणों से संबद्ध दे ब्रॉग्ली तरंगदैर्घ्यों का अनुपात है *1*

(A) m_1 / m_2 (B) m_2 / m_1

(C) 1 (D) $\sqrt{m_2} / \sqrt{m_1}$

9. किसी दीवार के मध्य में कोई खिड़की बनी हुई है । किसी लेंस का उपयोग करके इसका प्रतिबिम्ब दूरी 'd' पर स्थित विपरीत दीवार पर प्राप्त किया गया है । यदि खिड़की और उसका प्रतिबिम्ब दोनों समान साइज के हैं, तो उपयोग किए गए लेंस की फोकस दूरी है *1*

(A) $+\frac{d}{4}$ (B) $+\frac{d}{2}$

(C) $-\frac{d}{4}$ (D) $-\frac{d}{2}$

10. यदि सभी कण समान चाल से गमन कर रहे हैं, तो अधिकतम दे ब्रॉग्ली तरंगदैर्घ्य से संबद्ध कण होगा *1*

(A) प्रोटॉन (B) α-कण

(C) न्यूट्रॉन (D) β-कण

नोट : *उपयुक्त उत्तर से रिक्त स्थानों की पूर्ति कीजिए ।*

11. किसी अबायसित p-n संधि डायोड में, संधि का n-फलक संधि के p-फलक की तुलना में _____ विभव पर होता है । *1*

12. यंग के द्विझिरी प्रयोग को, हरे, लाल और नीले एकवर्णी प्रकाश स्रोतों का एक बार में एक को उपयोग करके, किया गया है । _____ वर्ण के प्रकाश के प्रकरण में फ्रिंज चौड़ाई का मान अधिकतम होगा । *1*

13. किसी एकल झिरी विवर्तन प्रयोग में, विवर्तन पैटर्न के प्रथम निम्निष्ठ पर झिरी के दो किनारों से उत्पन्न होने वाली तरंगों के बीच _____ rad का कलान्तर होता है । *1*

14. हाइड्रोजन परमाणु में कोई इलेक्ट्रॉन $n = 3$ की अवस्था से $n = 1$ की अवस्था पर कूदता है । इस इलेक्ट्रॉन के कोणीय संवेग में _____ परिवर्तन होगा । *1*

अथवा

किसी पदार्थ के 10 g का ऊर्जा तुल्यांक _____ J है । *1*

15. ऊर्ध्वाधर तल में घूर्णन करने के लिए स्वतंत्र कोई चुम्बकीय सूई पृथ्वी के किसी निश्चित स्थान पर स्वत: ही ऊर्ध्वाधरत: अभिविन्यसित हो जाती है । इस स्थान पर नति कोण का मान _____ है । *1*

collegedunia.com India's largest Student Review Platform

8. A heavy particle initially at rest splits spontaneously into two particles of masses m_1 and m_2 having non-zero velocities. The ratio of de Broglie wavelengths associated with the particles is *1*

(A) m_1 / m_2 (B) m_2 / m_1

(C) 1 (D) $\sqrt{m_2} / \sqrt{m_1}$

9. A window is provided in the middle of a wall. Its image is obtained on the opposite wall at a distance 'd' from it using a lens. If the window and its image are of the same size, then the focal length of the lens used is *1*

(A) $+\frac{d}{4}$ (B) $+\frac{d}{2}$

(C) $-\frac{d}{4}$ (D) $-\frac{d}{2}$

10. If all particles are moving with the same speed, then the particle associated with the maximum de Broglie wavelength will be *1*

(A) proton (B) α-particle

(C) neutron (D) β-particle

Note : *Fill in the blanks with appropriate answer.*

11. In an unbiased p-n junction diode, the n-side of the junction is at _____ potential as compared to that on the p-side of the junction. *1*

12. Young's double slit experiment is performed by using green, red and blue monochromatic light sources, one at a time. The value of the fringe width will be maximum in case of _____ light. *1*

13. In a single slit diffraction experiment, the phase difference between the waves originating from the two edges of the slit at the first minimum of the diffraction pattern is _____ rad. *1*

14. An electron in hydrogen atom jumps from state n = 3 to n = 1. The change in the angular momentum of the electron will be _____ . *1*

OR

The energy equivalent of 10 g of a substance is _____ J. *1*

15. A magnetic needle free to rotate in a vertical plane orients itself vertically at a certain place on earth. The value of angle of dip at this place is _____ . *1*

collegedunia.com India's largest Student Review Platform

नोट : *निम्नलिखित प्रश्नों के उत्तर दीजिए :*

16. किसी रेडियोऐक्टिव नाभिक के क्रमागत क्षय का क्रम नीचे दर्शाया गया है :

$$D_1 \xrightarrow{x} D_2 \xrightarrow{\beta^-} D_3$$

यदि D_1 का परमाणु क्रमांक और द्रव्यमान संख्या क्रमश: 72 और 180 हैं तथा D_3 का परमाणु क्रमांक और द्रव्यमान संख्या क्रमश: 71 और 176 हैं, तो कण x की पहचान कीजिए । *1*

अथवा

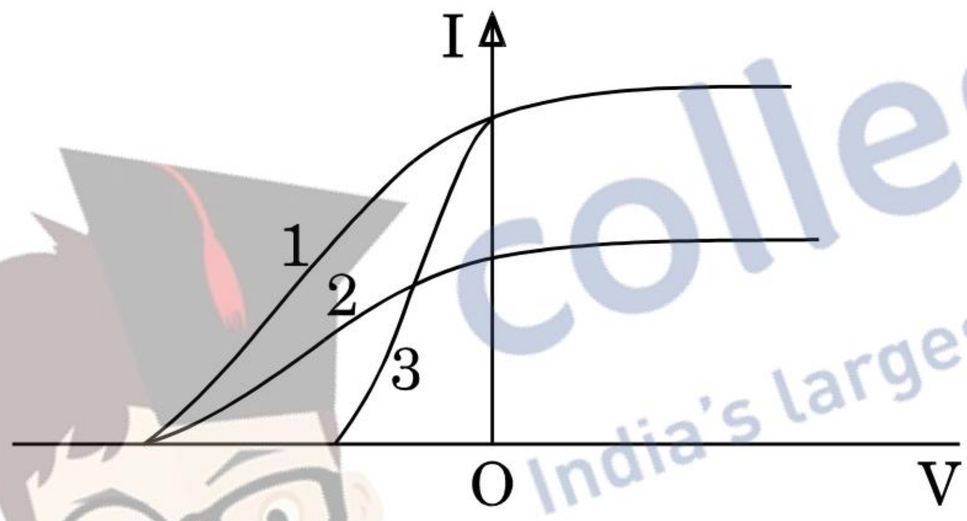

नीचे दर्शाए गए तीन वक्र, दो विभिन्न पदार्थों के लिए किसी एकवर्णी प्रकाश की दो विभिन्न तीव्रताओं का उपयोग करके प्रकाश-विद्युत् धारा और अनुप्रयुक्त वोल्टता के विचरण को निरूपित करते हैं । इनमें से उन दो वक्रों को पहचानिए जो समान पदार्थ के लिए हैं । *1*

17. अपवर्तनांक 1·5 के काँच (ग्लास) से बना कोई उभयोत्तल लेंस किसी बिम्ब का वायु में वास्तविक प्रतिबिम्ब बनाता है । यदि समस्त व्यवस्था को अपवर्तनांक 1·7 के किसी द्रव में डुबो दिया जाए, तो प्रतिबिम्ब की प्रकृति पर क्या प्रभाव पड़ेगा ? *1*

18.

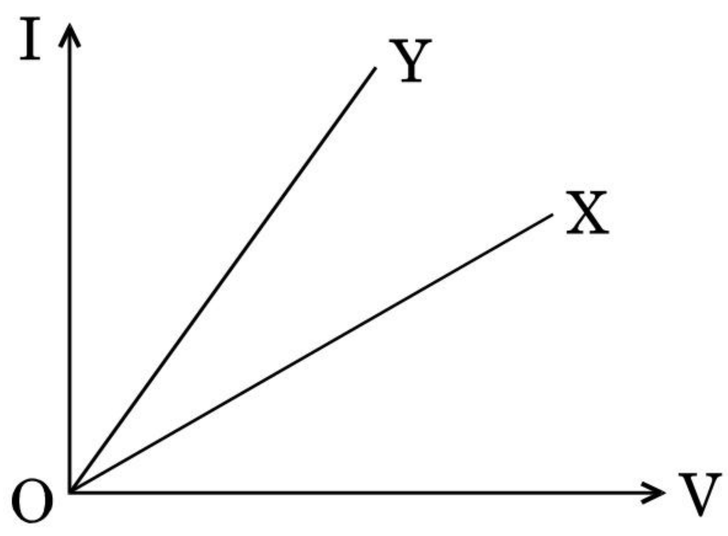

आरेख में नियत ताप पर दो चालकों X और Y के I – V अभिलाक्षणिक दर्शाए गए हैं । इन दोनों तारों की लम्बाइयाँ और व्यास बराबर हैं । इनमें से कौन-सा तार अधिक प्रतिरोधकता के पदार्थ का बना है ? *1*

collegedunia.com
India's largest Student Review Platform

Note : *Answer the following questions :*

16. The sequence of successive decay of a radioactive nucleus is shown as under :

$$D_1 \xrightarrow{x} D_2 \xrightarrow{\beta^-} D_3$$

If the atomic number and mass number of D_1 are 72 and 180 and those of D_3 are 71 and 176 respectively, identify the particle x. *1*

OR

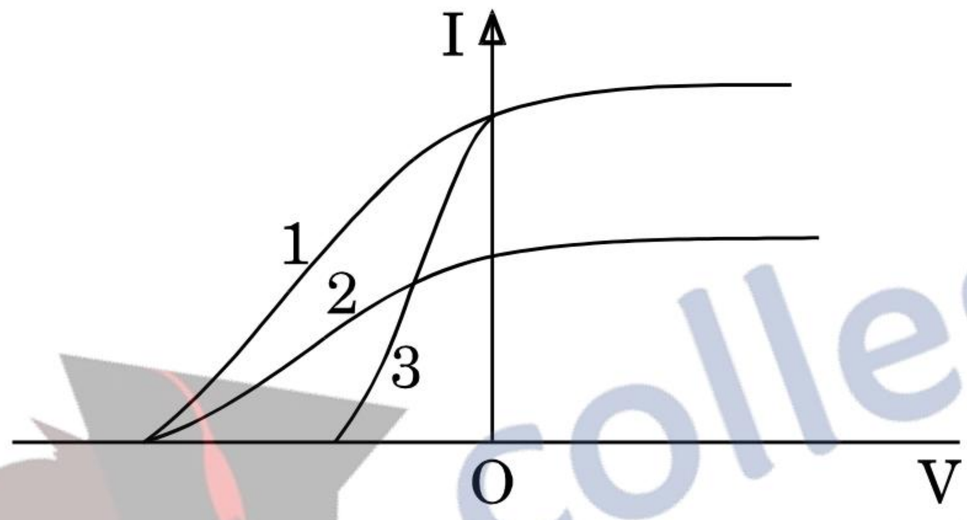

The three curves shown below, represent the variation of photocurrent and applied voltage for two different materials using two different intensities of a monochromatic light. Identify the two curves which are for the same material. *1*

17. A biconvex lens made up of glass of refractive index 1·5, forms a real image of an object in air. If the whole set-up were immersed in a liquid of refractive index 1·7, then how will the nature of the image be affected ? *1*

18.

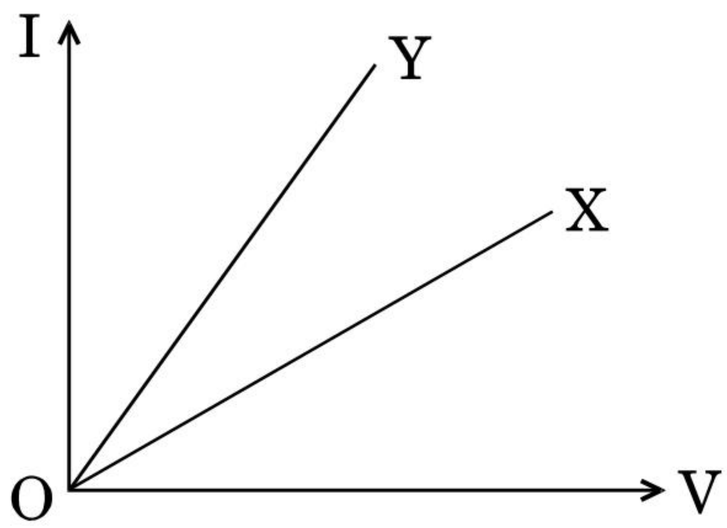

The I – V characteristics of two wires X and Y at constant temperatures are shown in the figure. The two wires have equal lengths and diameters. Which of them is made up of material of larger resistivity ? *1*

19. कोई सेल जिसका वि.वा.बल (emf) 'E' और आन्तरिक प्रतिरोध 'r' है, किसी बाह्य परिवर्ती प्रतिरोधक 'R' के सिरों से संयोजित है । 'R' के फलन के रूप में इस प्रतिरोधक के सिरों पर विभव पात 'V' के विचरण को दर्शाने के लिए ग्राफ खींचिए । *1*

20. चुम्बकीय फ्लक्स के SI मात्रक की परिभाषा लिखिए । *1*

खण्ड ख

21. नीचे दिए गए तथ्यों का कारण दीजिए : *2*

(a) ज़ेनर डायोड का विरचन संधि के p-फलक और n-फलक को अत्यधिक मादित करके किया जाता है ।

(b) प्रकाशिक सिग्नलों के संसूचक की भाँति उपयोग किए जाने वाले फोटोडायोड को पश्चदिशिक बायस में प्रचालित किया जाता है ।

अथवा

परिपथ आरेख की सहायता से अग्रदिशिक बायस में किसी सिलिकॉन p-n संधि डायोड की कार्यविधि की व्याख्या कीजिए और इसका I – V अभिलाक्षणिक खींचिए । *2*

22. विभिन्न नाभिकों के लिए द्रव्यमान संख्या का फलन मानकर बंधन ऊर्जा प्रति न्यूक्लिऑन का ग्राफ खींचिए । इस वक्र के मध्य चपटे भाग में पड़ने वाले नाभिक अधिक स्थायी होते हैं । व्याख्या कीजिए । *2*

23.

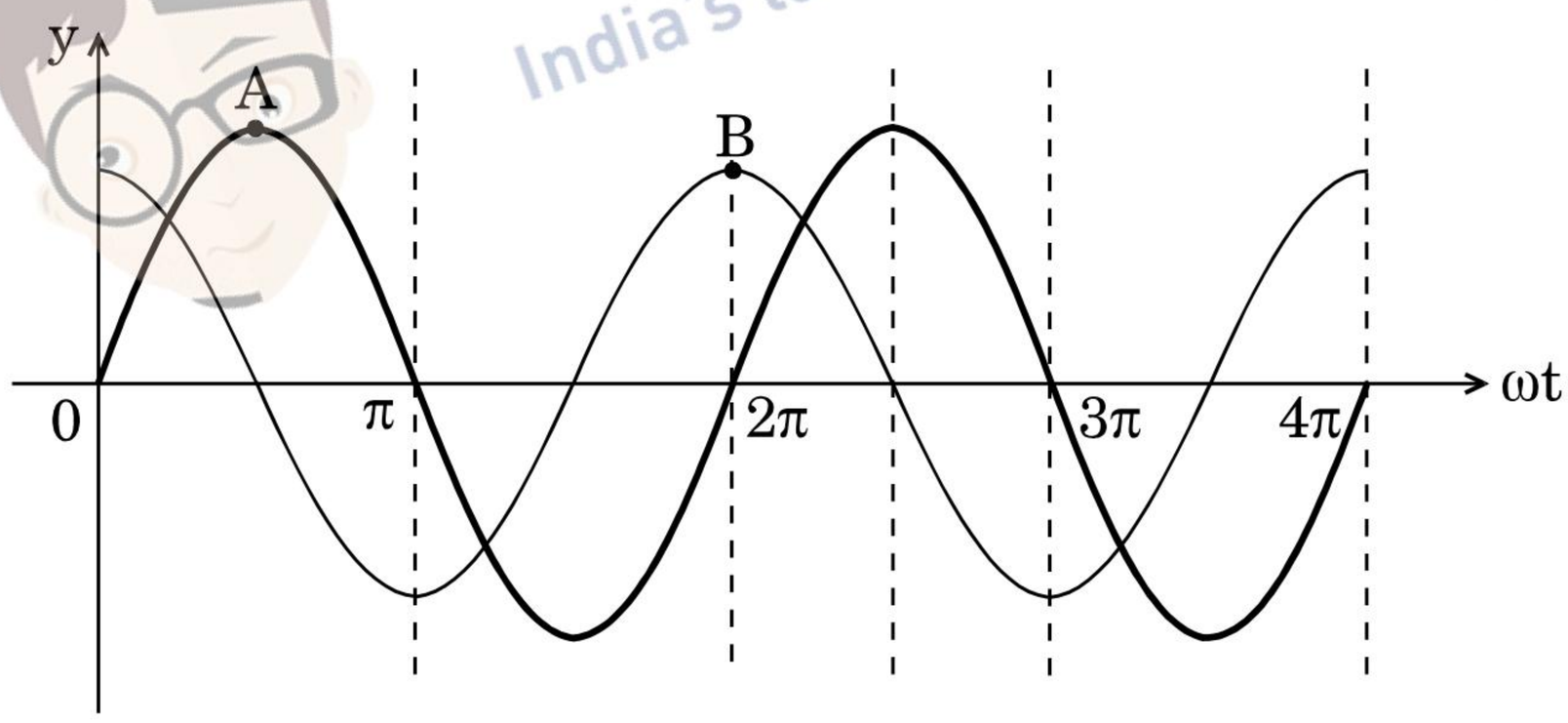

कोई परिपथ अवयव 'X' किसी प्रत्यावर्ती धारा (ac) स्रोत $V = V_0 \sin \omega t$ से संयोजित है । वोल्टता और धारा के विचरण आरेख में क्रमश: A और B ग्राफों द्वारा दर्शाए अनुसार हैं ।

(a) 'X' को पहचानिए ।

(b) किस परिपथ अवयव के लिए वोल्टता और धारा के ग्राफों में अन्तर्बदल (अदला-बदली) हो जाता है ? अपने उत्तरों की पुष्टि कीजिए । *2*

24. उन तरंगों के प्रकार को पहचानिए जिन्हें नीचे दी गयी प्रक्रिया में उत्पन्न किया जा सकता है और प्रत्येक का एक अनुप्रयोग दीजिए । *2*

(a) नाभिक के रेडियोऐक्टिव क्षय

(b) एरियलों में इलेक्ट्रॉनों के द्रुत त्वरण और मंदन

collegedunia
India's largest Student Review Platform

19. A cell of emf 'E' and internal resistance 'r' is connected across a variable external resistor 'R'. Plot the variation of voltage drop 'V' across the resistor as a function of 'R'. *1*

20. Define SI unit of magnetic flux. *1*

SECTION B

21. Give reasons for the following facts : *2*

(a) The zener diode is fabricated using heavily doped p-side and n-side of the junction.

(b) A photodiode used as a detector of optical signals, is operated under reverse bias.

OR

With the help of the circuit diagram, explain the working of a silicon p-n junction diode in forward biasing and draw its I – V characteristics. *2*

22. Draw the plot of the binding energy per nucleon as a function of mass number for different nuclei. The nuclei lying at the middle flat portion of the curve are more stable. Explain. *2*

23.

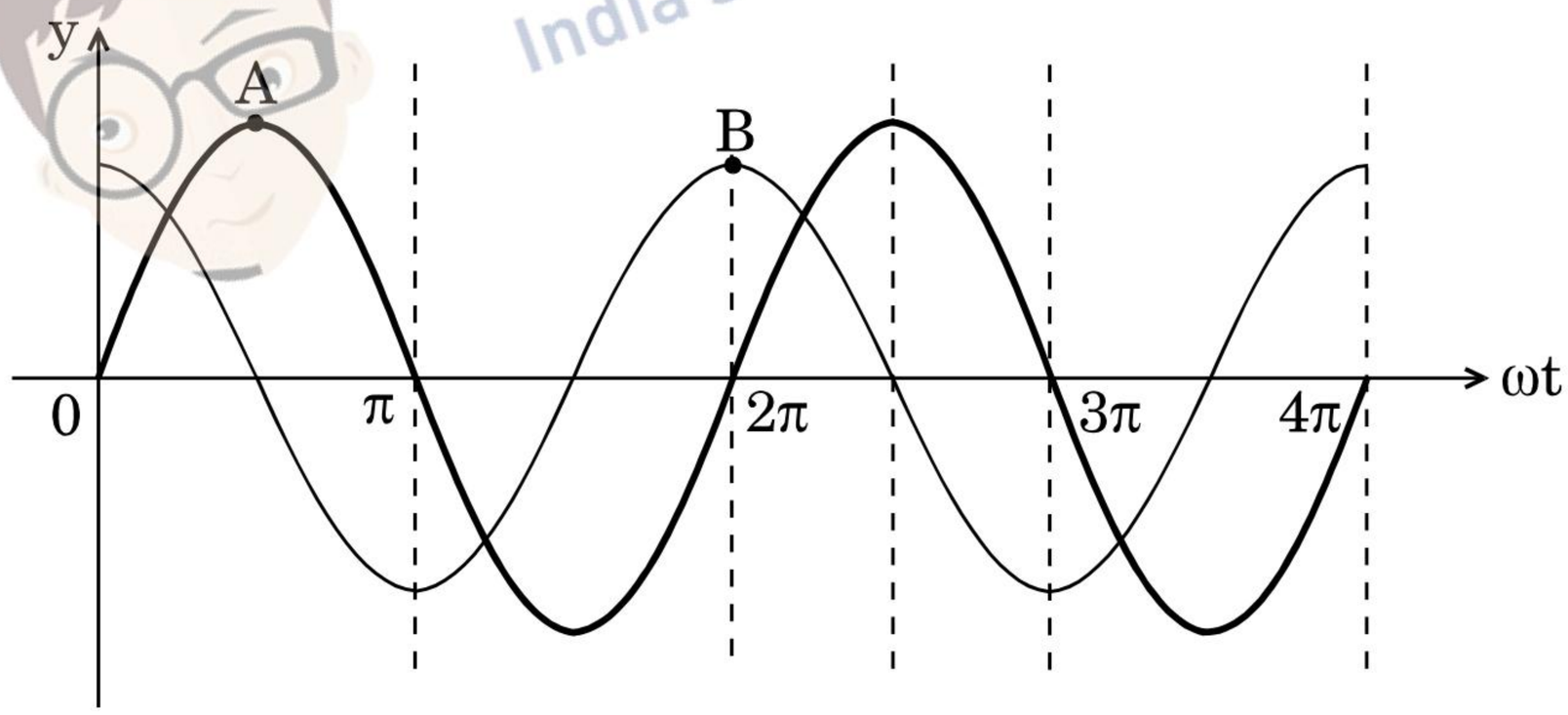

A circuit element 'X' is connected to an ac source $V = V_0 \sin \omega t$. The variation of voltage and current are shown in the figure by graphs A and B, respectively.

(a) Identify 'X'.

(b) For which element are the voltage and current graphs interchanged ? Justify your answers. *2*

24. Identify the type of waves that can be produced in the process given below and give one application of each : *2*

(a) Radioactive decay of the nucleus

(b) Rapid acceleration and deceleration of electrons in the aerials

collegedunia.com India's largest Student Review Platform

25. दो बिन्दु आवेश q और – q क्रमश: (0, 0, – a) और (0, 0, a) पर स्थित हैं ।

(a) इस व्यवस्था के कारण समविभव पृष्ठ का चित्रण कीजिए ।

(b) किसी परीक्षण आवेश q_0 को बिन्दु (l, 0, 0) से (0, 0, 0) तक ले जाने में किया गया कार्य ज्ञात कीजिए । *2*

26. (a) 47 kΩ ± 10% कार्बन प्रतिरोधक पर पाए जाने वाले वर्ण बैण्डों का क्रम बताइए ।

(b) मैंगनिन के वे दो गुणधर्म लिखिए जो इसे मानक प्रतिरोधक बनाने के लिए उपयुक्त पदार्थ बनाते हैं । *2*

27. कोई रेडियोऐक्टिव पदार्थ चार दिन में घटकर अपने मूल द्रव्यमान का $\frac{1}{16}$ भाग शेष रह जाता है । इस पदार्थ का वह क्रांतिक द्रव्यमान ज्ञात कीजिए जो छह दिनों के पश्चात् घटकर 4 g बचेगा । *2*

अथवा

गाइगर-मार्सडेन प्रयोग में, 5·12 MeV ऊर्जा का कोई α-कण किसी गोल्ड के लक्ष्य (Z = 79) पर उपागमन करता है, क्षणिक विराम में आता है और फिर अपनी दिशा उत्क्रमित करता है । लक्ष्य नाभिक पर α-कण के निकटतम उपागमन की दूरी ज्ञात कीजिए । *2*

खण्ड ग

28. (a) पद 'किसी सेल का आंतरिक प्रतिरोध' की व्याख्या कीजिए ।

(b) परिपथ आरेख की सहायता से किसी सेल के आंतरिक प्रतिरोध को निर्धारित करने की विधि का वर्णन कीजिए । *3*

29. दो p-n संधि डायोडों का उपयोग करते हुए किसी पूर्ण-तरंग दिष्टकारी का परिपथ आरेख खींचिए । इसकी कार्यविधि की व्याख्या कीजिए तथा इसके निवेशी और निर्गत तरंगरूप खींचिए । *3*

30. 100 W के मर्करी स्रोत से 300 nm तरंगदैर्घ्य का पराबैंगनी प्रकाश धातु पृष्ठ से बने किसी फोटोसेल को किरणित करता है । यदि निरोधी विभव 1·5 V है, तो परिकलित कीजिए

(a) धातु का eV में कार्यफलन, और

(b) प्रति सेकण्ड उत्सर्जित फोटोइलेक्ट्रॉनों की संख्या ।

इस प्रकरण में यह मानिए कि स्रोत से उत्सर्जित होने वाले फ़ोटॉनों के 60% फ़ोटॉन ही प्रकाश-विद्युत् उत्सर्जन करते हैं । *3*

31. उपयुक्त आरेख की सहायता से किसी साइक्लोट्रॉन के कार्यकारी सिद्धांत की व्याख्या कीजिए । निम्नलिखित के लिए व्यंजक व्युत्पन्न कीजिए : *3*

(a) साइक्लोट्रॉन आवृत्ति

(b) साइक्लोट्रॉन में त्वरित आयन द्वारा अर्जित गतिज ऊर्जा

collegedunia.com
India's largest Student Review Platform

25. Two point charges q and $-q$ are located at $(0, 0, -a)$ and $(0, 0, a)$ respectively.

(a) Depict the equipotential surfaces due to this arrangement.

(b) Find the amount of work done in moving a small test charge q_0 from point $(l, 0, 0)$ to $(0, 0, 0)$. *2*

26. (a) Give the sequence of colour bands found on a 47 kΩ ± 10% carbon resistor.

(b) Write two properties of manganin which make it a suitable material for making standard resistors. *2*

27. A radioactive substance is reduced to $\frac{1}{16}^{th}$ of its original mass after 4 days. Find the critical mass of the substance so that 4 g of substance is left after 6 days. *2*

OR

In the Geiger-Marsden experiment, an α-particle of 5·12 MeV energy approaches a gold target (Z = 79), comes momentarily to rest and then reverses its direction. Find the distance of closest approach of α-particle to the target nucleus. *2*

SECTION C

28. (a) Explain the term 'internal resistance of a cell'.

(b) With the help of a circuit diagram, describe the method of determination of internal resistance of a cell. *3*

29. Draw the circuit diagram of a full-wave rectifier using two p-n junction diodes. Explain its working and draw its input and output waveforms. *3*

30. Ultraviolet light of wavelength 300 nm from a 100 W mercury source irradiates a photocell made up of a metallic surface. If the stopping potential is 1·5 V, then calculate

(a) the work function of the metal in eV, and

(b) the number of photoelectrons emitted per second.

Assume that 60% of the photons emitted from the source cause photoelectric emission in this case. *3*

31. With the help of a suitable diagram, explain the principle of working of a cyclotron. Derive the expression for

(a) the cyclotron frequency, and

(b) the kinetic energy acquired by the ion accelerated in the cyclotron. *3*

collegedunia.com India's largest Student Review Platform

32. कोई अवतल दर्पण 15 cm दूरी पर स्थित किसी बिम्ब का दुगुना आवर्धित आभासी प्रतिबिम्ब बनाता है ।

(a) दर्पण की फोकस दूरी ज्ञात कीजिए ।

(b) बिम्ब को कितनी दूरी तक और किस दिशा में विस्थापित किया जाए, ताकि बिम्ब का दुगुना आवर्धित वास्तविक प्रतिबिम्ब प्राप्त हो ? *3*

33. (a) किसी प्रत्यावर्ती धारा (ac) जनित्र के कार्य करने का सिद्धांत लिखिए । इसमें जनित प्रेरित वि.वा.बल (emf) के लिए व्यंजक व्युत्पन्न कीजिए ।

(b) किसी प्रत्यावर्ती धारा (ac) जनित्र में सर्पी वलयों का कार्य लिखिए । *3*

अथवा

किसी उपचायी वोल्टता ट्रान्सफॉर्मर में, कारण देते हुए, निम्नलिखित तथ्यों की व्याख्या कीजिए : *3*

(a) निर्गत धारा का मान निवेश धारा से कम होता है ।

(b) लोह क्रोड स्तरित (पटलित) होता है ।

(c) निवेश शक्ति निर्गत शक्ति से अधिक होती है ।

34. किरण आरेख की सहायता से किसी संयुक्त सूक्ष्मदर्शी में प्रतिबिम्ब बनने की व्याख्या कीजिए, जब अंतिम प्रतिबिम्ब निकट बिन्दु पर बनता है । इस प्रकरण में आवर्धन क्षमता के लिए व्यंजक प्राप्त कीजिए । *3*

खण्ड घ

35. (a) निम्नलिखित में पूर्ण आंतरिक परावर्तन का उपयोग दर्शाने के लिए किरण आरेख खींचिए :

(i) प्रकाशिक तन्तु

(ii) कोई प्रिज़्म जो किरण को 90° पर मोड़ देता है

collegedunia.com
India's largest Student Review Platform

32. A concave mirror produces a two times enlarged virtual image of an object placed 15 cm away from the mirror.

(a) Find the focal length of the mirror.

(b) By how much distance should the object be displaced and in what direction, in order to get two times enlarged real image of the object ? *3*

33. (a) Write the principle of working of an ac generator. Derive the expression for the induced emf generated in it.

(b) Write the function of slip rings in an ac generator. *3*

OR

In a step-up voltage transformer, explain giving reasons, the following facts : *3*

(a) The output current is less than the input current.

(b) The iron core is laminated.

(c) The input power is more than the output power.

34. With the help of a ray diagram, explain the formation of image in a compound microscope when the final image is formed at the near point. Obtain the expression for the magnifying power in this case. *3*

SECTION D

35. (a) Draw the ray diagram to show use of total internal reflection in

(i) optical fiber, and

(ii) a prism that bends the ray by 90°.

collegedunia.com India's largest Student Review Platform

(b)

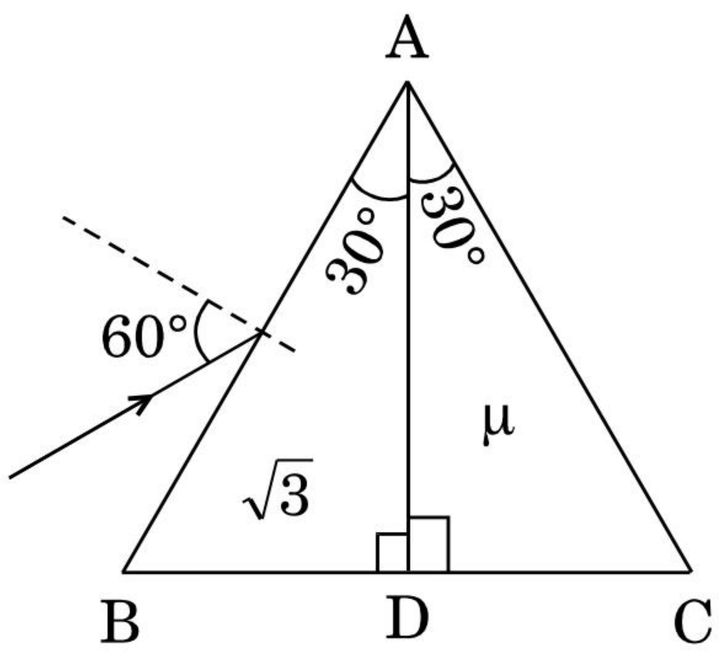

कोई संयुक्त प्रिज़्म ABC, दो सर्वसम समकोण प्रिज़्मों ABD और ADC से मिलकर बना है तथा ये दोनों प्रिज़्म विभिन्न पदार्थों के बने हैं जिनके अपवर्तनांक क्रमश: $\sqrt{3}$ और μ हैं । आरेख में दर्शाए अनुसार कोई प्रकाश किरण इस प्रिज़्म के फलक AB पर 60° पर आपतन करती है । यह प्रेक्षण किया जाता है कि अंतिम निर्गत किरण फलक AC के अनुदिश संस्पर्श करती है । μ का मान ज्ञात कीजिए । *5*

अथवा

(a) कोई बिन्दु बिम्ब वक्रता त्रिज्या R के किसी उत्तल गोलीय पृष्ठ के मुख्य अक्ष पर स्थित है । यह गोलीय पृष्ठ अपवर्तनांक μ_1 (जिसमें बिम्ब स्थित है) के माध्यम को अपवर्तनांक μ_2 के माध्यम से पृथक् कर रहा है । इस पृष्ठ द्वारा बिम्ब का वास्तविक प्रतिबिम्ब बनता है । प्रतिबिम्ब बनना दर्शाने के लिए किरण आरेख खींचिए तथा μ_1, μ_2 और R के पदों में बिम्ब दूरी और प्रतिबिम्ब दूरी के बीच संबंध व्युत्पन्न कीजिए ।

(b) 2 mW तीव्रता का कोई अध्रुवित प्रकाश-पुन्ज दो समान्तर पोलेराइज़िंग शीटों P_1 और P_2 से क्रमागत गुज़रता है । यदि P_1 और P_2 के पास-अक्षों के बीच का कोण 60° कर दिया जाए, तो P_1 और P_2 द्वारा पारगमित प्रकाश की तीव्रता ज्ञात कीजिए । *5*

36. (a) वायु में पृथकन 'd' पर स्थित क्षेत्रफल 'A' की धातु की दो समान्तर पट्टिकाओं के किसी निकाय पर विचार कीजिए । इस समान्तर पट्टिका संधारित्र की धारिता के लिए व्यंजक व्युत्पन्न कीजिए ।

(b) यदि इस संधारित्र की दो पट्टिकाओं पर क्रमश: + q और – q आवेश हैं, तो धनात्मक पट्टिका के कारण ऋणात्मक पट्टिका द्वारा अनुभव किया जाने वाला बल ज्ञात कीजिए ।

collegedunia.com
India's largest Student Review Platform

(b)

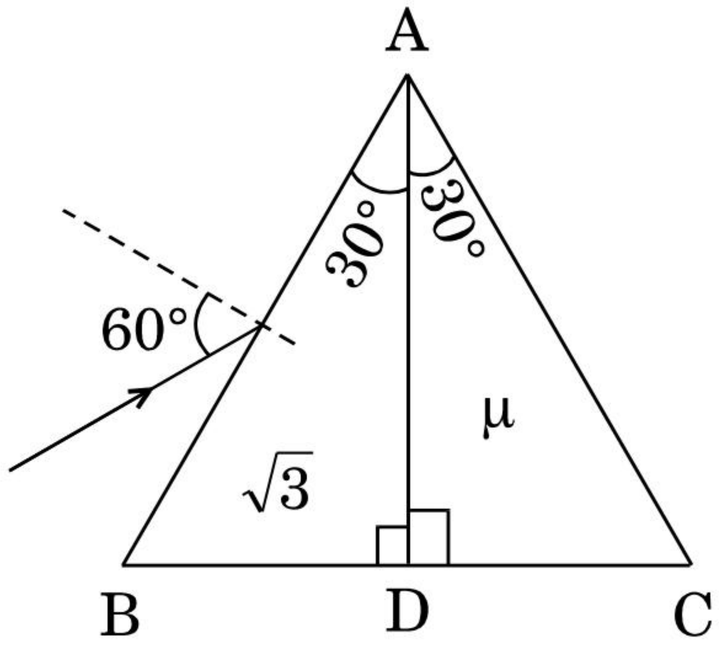

A composite prism ABC is made up of two identical right-angled prisms ABD and ADC made up of different materials of refractive indices $\sqrt{3}$ and μ respectively. A ray of light is incident on face AB of this prism at 60° as shown in the figure. It is observed that the final emergent ray grazes along face AC. Find the value of μ. *5*

OR

(a) A point object is kept on the principal axis of a convex spherical surface of radius of curvature R, separating a medium of refractive index μ_2 from a medium of refractive index μ_1 (in which the object is kept). A real image of the object is formed by this surface. Draw the ray diagram to show the image formation and derive the relation between the object distance and image distance in terms of μ_1, μ_2 and R.

(b) A beam of unpolarised light of intensity 2 mW passes successively through two parallel polarizing sheets P_1 and P_2. If the angle between the pass axes of P_1 and P_2 is made 60°, find the intensity of light transmitted by P_1 and P_2. *5*

36. (a) Consider a system of two parallel metal plates of area 'A', each placed at a separation 'd' in air. Derive the expression for the capacitance of this parallel plate capacitor.

(b) If the two plates of the capacitor have $+q$ and $-q$ charges, respectively, find the force experienced by the negative plate due to the positive plate.

collegedunia.com India's largest Student Review Platform

(c)

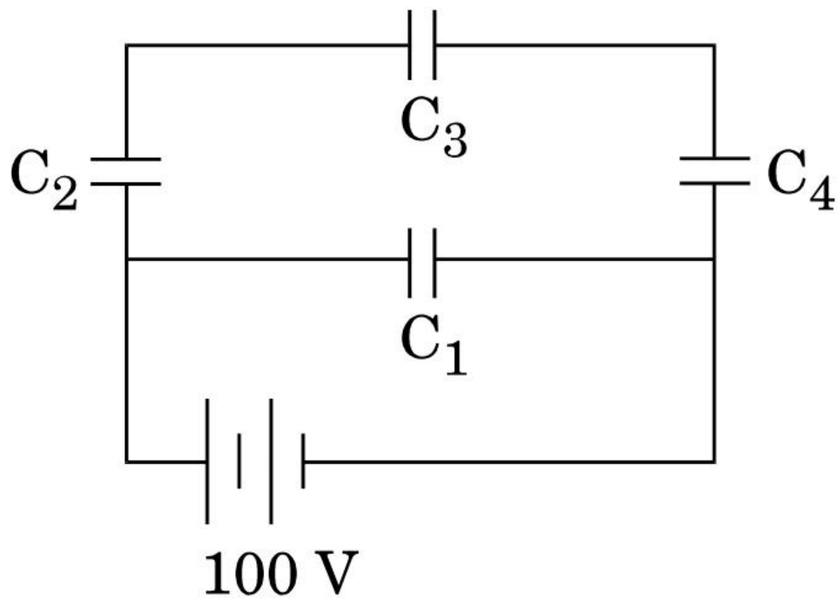

आरेख में दर्शाए अनुसार, चार संधारित्रों के नेटवर्क जिनमें प्रत्येक की धारिता 12 μF है, को किसी बैटरी से संयोजित किया गया है । नेटवर्क में एकत्रित कुल आवेश ज्ञात कीजिए । *5*

अथवा

(a) किसी व्हीटस्टोन सेतु के कार्यकारी सिद्धांत का उल्लेख कीजिए । परिपथ आरेख की सहायता से व्याख्या कीजिए कि मीटर सेतु का उपयोग करके किसी तार के पदार्थ के विशिष्ट प्रतिरोध के निर्धारण में इस सिद्धांत का उपयोग किस प्रकार किया जाता है ।

(b)

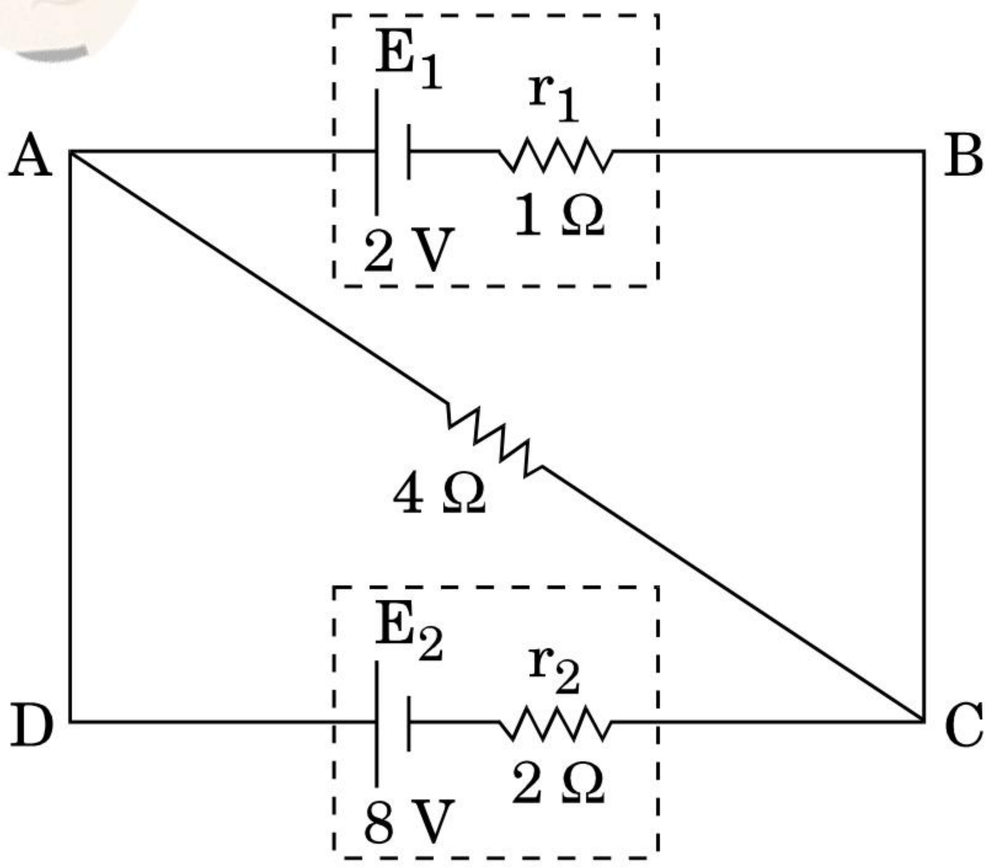

आरेख में दर्शाए अनुसार वि.वा.बल (emf) E_1 = 2 V और आंतरिक प्रतिरोध r_1 = 1 Ω के किसी सेल को वि.वा.बल (emf) E_2 = 8 V और आंतरिक प्रतिरोध r_2 = 2 Ω के किसी अन्य सेल से 4 Ω के बाह्य प्रतिरोध से होकर संयोजित किया गया है । बिन्दुओं A और C के बीच विभवान्तर ज्ञात कीजिए । *5*

37. (a) आरेख की सहायता से किसी चल कुण्डली गैल्वैनोमीटर की कार्यविधि की व्याख्या कीजिए । इसमें अरीय चुम्बकीय क्षेत्र की आवश्यकता की पुष्टि कीजिए ।

collegedunia.com
India's largest Student Review Platform

(c)

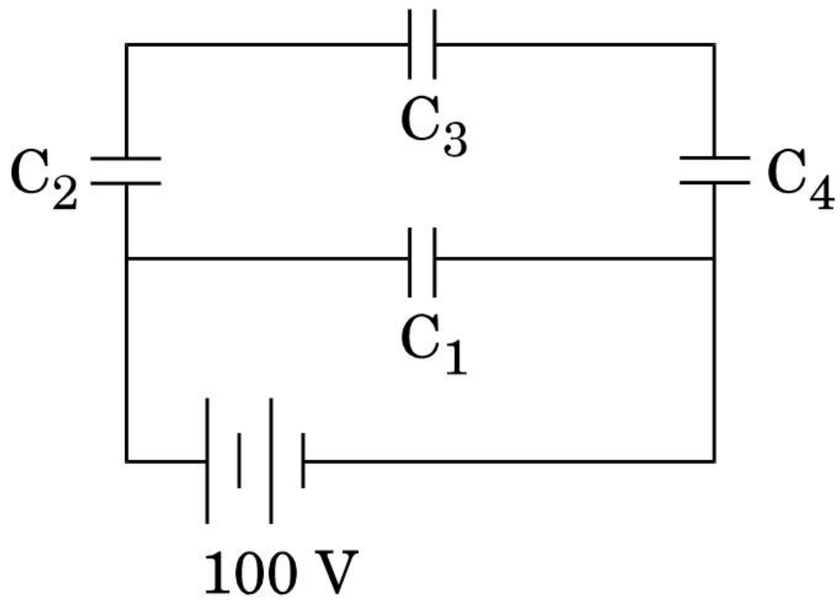

A network of four capacitors each of capacitance 12 μF is connected to a battery as shown in the figure. Find the total charge stored in the network. *5*

OR

(a) State the principle of working of Wheatstone bridge. With the help of a circuit diagram, explain how it is used in the determination of the specific resistance of the material of a wire using meter bridge.

(b)

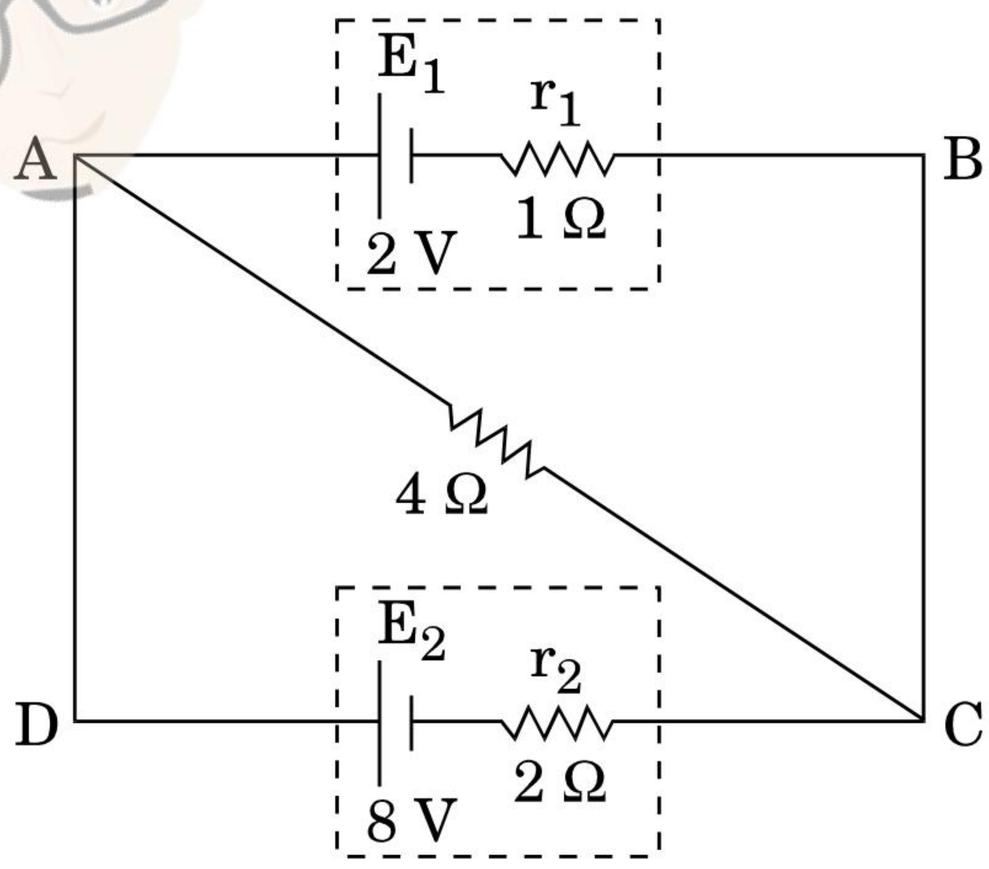

A cell of emf E_1 = 2 V and internal resistance r_1 = 1 Ω is connected to another cell of emf E_2 = 8 V and internal resistance r_2 = 2 Ω through an external resistance of 4 Ω as shown in the figure. Find the potential difference between point A and point C. *5*

37. (a) With the help of a diagram, explain the working of a moving coil galvanometer. Justify the necessity of using radial magnetic field in it.

collegedunia India's largest Student Review Platform

(b) किसी गैल्वैनोमीटर को किसी वोल्टमीटर में परिवर्तित किया जा सकता है, ताकि वह माप सके

(i) V वोल्ट तक, गैल्वैनोमीटर के साथ श्रेणी में 2 kΩ का प्रतिरोध जोड़ कर ।

(ii) 2 V वोल्ट तक, गैल्वैनोमीटर के साथ श्रेणी में 5 kΩ का प्रतिरोध जोड़ कर ।

उस प्रतिरोध का परिकलन कीजिए जिसे इस गैल्वैनोमीटर के साथ श्रेणी में जोड़कर इसे $\frac{V}{2}$ वोल्ट की माप के वोल्टमीटर में परिवर्तित किया जा सके । *5*

अथवा

(a)

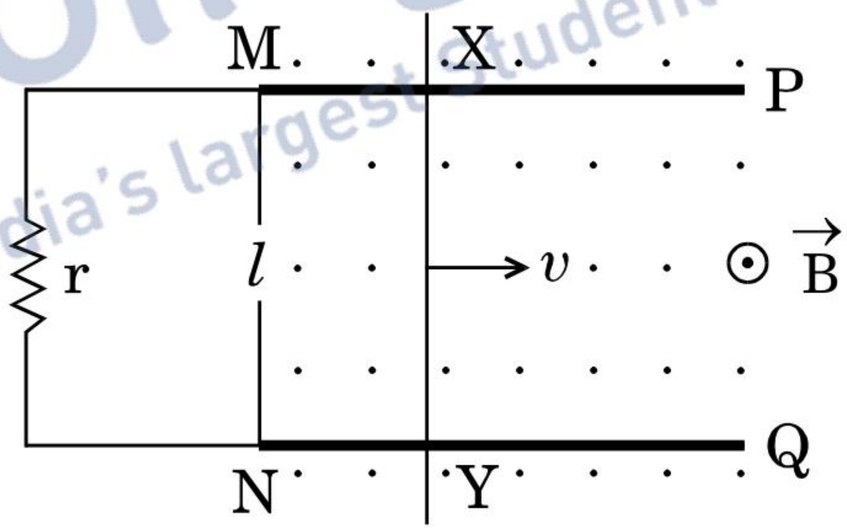

लम्बाई l की कोई चालक छड़ XY दो चिकनी समांतर रेलों PM और QN पर किसी एकसमान वेग v से सरकती है । इस छड़ और रेलों के प्रतिरोध उपेक्षणीय हैं ।

आरेख में दर्शाए अनुसार कोई एकसमान चुम्बकीय क्षेत्र $\vec{B}$ तल PMNQ के लम्बवत् इस क्षेत्र में उपस्थित है और इसकी दिशा ऊर्ध्वाधर उपरिमुखी है । रेलों के सिरों M और N के बीच कोई लघु प्रतिरोध r संयोजित है । प्राप्त कीजिए

(i) छड़ के सिरों के बीच प्रेरित वि.वा.बल (emf) के लिए व्यंजक और इसकी ध्रुवता ।

(ii) प्रतिरोध r से प्रवाहित प्रेरित धारा का परिमाण और दिशा ।

(b) दो समतलीय और संकेन्द्री वृत्ताकार पाशों की त्रिज्याएँ क्रमश: 0·5 cm और 11 cm हैं । ये दोनों पाश 0·4 T के एकसमान बाह्य चुम्बकीय क्षेत्र में, जो इनके तलों के लम्बवत् कार्यरत है, स्थित हैं । इस व्यवस्था का अन्योन्य प्रेरकत्व परिकलित कीजिए । *5*

collegedunia.com
India's largest Student Review Platform

(b) A galvanometer can be converted into a voltmeter to measure up to

(i) V volt by connecting a resistance of 2 kΩ in series with the galvanometer.

(ii) 2 V volt by connecting a resistance 5 kΩ in series with the galvanometer.

Calculate the resistance that should be connected in series with the galvanometer to convert it into a voltmeter to measure up to $\frac{V}{2}$ volt. *5*

OR

(a)

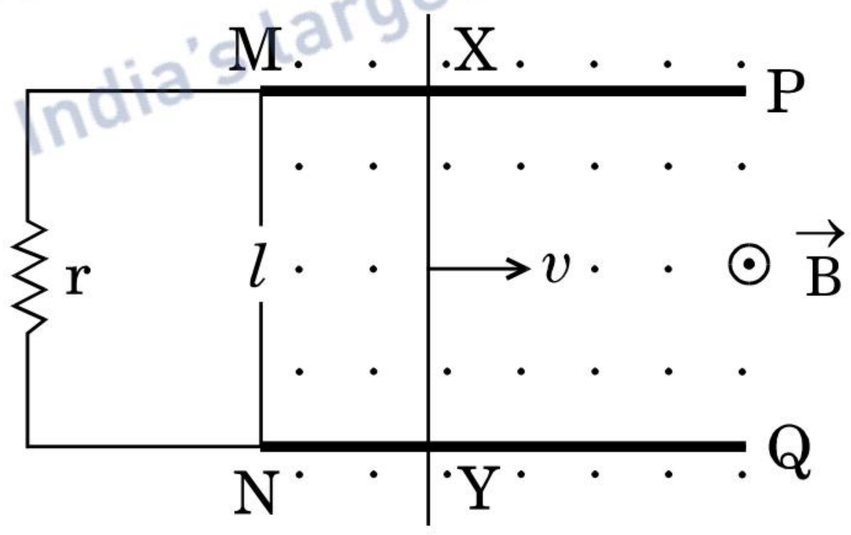

A conducting rod XY of length l slides on two smooth parallel rails PM and QN with a uniform velocity v. The resistances of the rod and the rails are negligible.

A uniform magnetic field $\vec{B}$ perpendicular to the plane PMNQ is present in the region pointing vertically upwards as shown in the figure. A small resistance r is connected between the ends M and N of the rails. Obtain

(i) the expression for emf induced across the ends of the rod and its polarity.

(ii) the magnitude and direction of induced current that flows through resistance r.

(b) Two coplanar and concentric circular loops are of radii 0·5 cm and 11 cm, respectively. These loops are placed in a uniform external magnetic field of 0·4 T acting perpendicular to their plane. Calculate the mutual inductance of the arrangement. *5*

collegedunia.com India's largest Student Review Platform