Series A6BAB/C

SET ~ 1

Q.P. کوڈ
Q.P. Code 255/6/1

رول نمبر

Roll No.

امیدوار سوال نامہ کوڈ کو جواب کاپی کے سرورق پر لازمی طور پر لکھیں۔

Candidates must write the Q.P. Code on the title page of the answer-book.

- آپ جانچ لیجیے کہ اس سوال نامہ میں چھپے صفحات کی تعداد **6**، **+1** نقشہ ہے۔
- سوال نامہ کے داہنی طرف چھپا Q.P. کوڈ نمبر طالب علم کو اپنی جواب کاپی کے ٹائٹل صفحہ پر لکھنا ہوگا۔
- آپ دیکھ لیجیے کہ سوال نامہ میں چھپے سوالات کی تعداد **10** ہے۔
- **کسی بھی سوال کا جواب لکھنے سے پہلے سوال کا سیریل نمبر ضرور جواب کاپی میں لکھیں۔**
- سوال نامہ پڑھنے کے لیے 15 منٹ کا وقت دیا گیا ہے۔ سوال نامہ کو صبح 10.15 بجے تقسیم کیا جائے گا۔ 10.15 سے 10.30 منٹ تک طلباء صرف سوالنامہ پڑھیں گے اور اس وقفے کے دوران وہ جواب کاپی پر کچھ نہیں لکھیں گے۔

- Please check that this question paper contains **6** printed pages + **1** Map.
- Q.P. Code given on the right hand side of the question paper should be written on the title page of the answer-book by the candidate.
- Please check that this question paper contains **10** questions.
- **Please write down the serial number of the question in the answer-book before attempting it.**
- 15 minute time has been allotted to read this question paper. The question paper will be distributed at 10.15 a.m. From 10.15 a.m. to 10.30 a.m., the students will read the question paper only and will not write any answer on the answer-book during this period.

جغرافیہ (تھیوری)

GEOGRAPHY (Theory) (Urdu Version)

وقت: ۲ گھنٹے — کل نمبر: ۳۵

Time allowed : 2 hours — *Maximum Marks : 35*

collegedunia.com India's largest Student Review Platform

عمومی ہدایات :

مندرجہ ذیل ہدایات کو بہت غور سے پڑھیے اور اُن پر سختی سے عمل کیجیے :

(i) اس پرچہ سوالات میں کل 10 سوال ہیں۔

(ii) تمام سوالات لازمی ہیں۔

(iii) سوال نامے میں پانچ حصّے A, B, C, D اور E ہیں۔

(iv) حصّہ A - سوال نمبر 1 سے 3 تک بہت مختصر جواب کے سوالات ہیں۔ ہر ایک سوال 2 نمبر کا ہے۔

(v) حصّہ B - سوال نمبر 4 ماخذ پر مبنی سوال ہے۔ جو 3 نمبر کا ہے۔

(vi) حصّہ C - سوال نمبر 5 اور 6 مختصر جواب کے سوالات ہیں۔ ہر ایک سوال 3 نمبر کا ہے۔

(vii) حصّہ D - ، سوال نمبر 7 سے 9 لمبے جواب کے سوالات ہیں۔ ہر ایک سوال 5 نمبر کا ہے۔

(viii) حصّہ E - ، میں سوال نمبر 10 نقشے کا سوال ہے جو کہ 5 نمبر کا ہے۔

(ix) سوال نامہ میں Overall کوئی Choice نہیں دی گئی ہے۔ حالانکہ کچھ، سوالات میں اندرون چناؤ (Internal Choice) دی گئی ہے۔ اس طرح کے سوالات میں سے صرف ایک ہی متبادل جواب لکھیے۔

collegedunia.com
India's largest Student Review Platform

حصّہ-A

(بہت مختصر جواب کے سوالات)

سبھی سوالوں کے جواب لکھیے۔ **3×2=6**

.1 ہندوستان میں آبی نقل و حمل (واٹر ٹرانسپورٹ) کی کوئی دو خصوصیات بیان کیجیے۔ *1+1=2*

.2 ثانوی سرگرمیاں (Secondary activities) کس طرح فطری وسائل کی قیمت میں اضافہ کرتی ہیں؟ وضاحت کیجیے۔ *2*

.3 (a) نقل و حمل سیاحت کو کس طرح متاثر کرتا ہے؟ وضاحت کیجیے۔ *2*

یا

(b) معیشت سیاحوں کو اپنی طرف کس طرح کھینچتی ہے؟ وضاحت کیجیے۔ *2*

collegedunia.com India's largest Student Review Platform

حصّہ-B

(ماخذ پر مبنی سوال)

3×1=3

.4 درج ذیل ماخذ کو پڑھیے اور اس کے نیچے دیے گئے سوالوں کے جواب لکھیے۔

اعلیٰ ٹکنالوجی صنعت

(High Technology Industry)

بھاری بھرکم یکجا تعمیرات، کارخانے اور ذخیرہ اندوزی رقبوں کے بجائے صفائی کے ساتھ کشادہ، کم، جدید، منتشر آفس۔ پلانٹ۔ لیب کی عمارتیں، ہائی ٹیک صنعتی مناظر کی علامتیں ہیں۔ ہائی ٹیک کی شروعات کے لیے منصوبہ بند بزنس پارک، علاقائی اور مقامی ترقیاتی تجویزوں کا حصّہ بن چکا ہے۔

collegedunia.com India's largest Student Review Platform

ہائی ٹیک صنعتیں جو علاقائی طور پر مرتکز ہیں، خود کفیل ہیں۔ اور سب سے زیادہ مخصوص ہیں انھیں ٹکناپولس (Technopolies) کہا جاتا ہے۔ سان فرانسسکو کے پاس سلیکن وادی اور سیٹل کے پاس سلیکن جنگل ٹکناپولس کی مثالیں ہیں۔

(4.1) 'ہائی ٹیک صنعتی مناظر' (High-tech industrial landscape) کس شکل میں دیکھنے کو ملتے ہیں؟ *1*

(4.2) 'علاقائی اور مقامی ترقیاتی منصوبوں' میں کس کو شامل کیا جاتا ہے؟ *1*

(4.3) ٹکناپولس (Technopolies) کی کوئی دو مثالیں لکھیے۔ $\frac{1}{2}+\frac{1}{2}=1$

collegedunia
India's largest Student Review Platform

حصّہ۔C

(مختصر جواب کے سوالات) **2×3=6**

5 ''شہری بازار کے مراکز مخصوص شہری خدمات پیش کرتے ہیں۔'' اس قول کی تائید مثالوں کے ساتھ کیجیے۔ *3×1=3*

.6 (a) '' کونکن ریلوے کی تعمیر ہندوستان کے ریلوے کی ایک اہم کامیابی ہے۔'' اس قول کی تائید کیجیے۔ *3*

یا

(b) '' ہندوستان میں سیارچہ مواصلات (Satellite Communication) یا سٹیلائٹ مواصلات مختلف طریقوں سے ایک اہم کردار نبھا رہا ہے۔'' اس قول کی تائید کیجیے۔ *3*

collegedunia
India's largest Student Review Platform

حصّہ-D

(لمبے جواب کے سوالات) **3×5=15**

.7 ''دنیا میں ریلوے کے مقابلے میں سڑک نقل وحمل چھوٹی دوریوں کے لیے اقتصادی نظریہ سے سب سے کم خرچیلا (سستا) ہے۔''اس قول کی جانچ کیجیے۔ 5

.8 (a) ہندوستان میں صنعتیں کس طرح پانی کی آلودگی کے لیے ذمہ دار ہیں؟ مثالوں کے ساتھ واضح کیجیے۔ 5×1=5

یا

(b) فضائی آلودگی کیا ہے؟ فضائی آلودگی کے اسباب اور اثرات کا جائزہ لیجیے۔ 1+2+2=5

.9 بھر مور قبائلی علاقے کی جغرافیائی خصوصیات کی وضاحت کیجیے۔ 5×1=5

حصّہ-E

(نقشے کا سوال)

.10 دیئے گئے **ہندوستان** کے نقشے کے سیاسی خاکے (صفحہ . **7**) میں درج ذیل میں سے کنھی **پانچ** جغرافیائی خصوصیات کو موزوں نشانات سے دکھایئے اور ان کے نام لکھیے۔ 5×1=5

(10.1) اترپردیش میں واقع تیل صاف کرنے کا کارخانہ۔

(10.2) کھیتری – تانبہ کی کانیں۔

(10.3) اوڈیشہ میں واقع باکسائیٹ کی کانیں۔

collegedunia.com
India's largest Student Review Platform

(10.4) شمال – جنوب گلیارے کا شمالی ٹرمنل اسٹیشن

(10.5) بیلاری – کچے لوہے کی کانیں (Ballari-Iron-ore mines)

(10.6) 'گولڈن کواڈری لیٹرل' سے جڑا ہوا سب سے مغربی میٹروپولیٹن شہر (Western-most metropolitan city connected by 'Golden Quadrilateral')

نوٹ : درج ذیل سوالات صرف **نابینا امیدواروں** کے لیے سوال نمبر 10 کے بدلے۔

کنھی **پانچ** سوالوں کے جواب لکھیے :

(10.1) اترپردیش میں واقع تیل صاف کرنے والے کارخانہ کا نام لکھیے۔

(10.2) اس ریاست کا نام لکھیے جہاں کھیتری تانبے کی کانیں واقع ہیں۔

(10.3) اوڈیشہ کی اس جگہ کا نام لکھیے جہاں باکسائیٹ کی کانیں واقع ہیں۔

(10.4) شمال – جنوب گلیارے کے شمالی ٹرمنل اسٹیشن کا نام لکھیے۔

(10.5) کرناٹک کی کسی ایک جگہ کا نام لکھیے جہاں کچے لوہے کی کانیں واقع ہیں۔

(10.6) 'گولڈن کواڈری لیٹرل' سے جڑا ہوا سب سے مغربی میٹروپولیٹن شہر کا نام لکھیے۔ $5\times1=5$

collegedunia.com
India's largest Student Review Platform

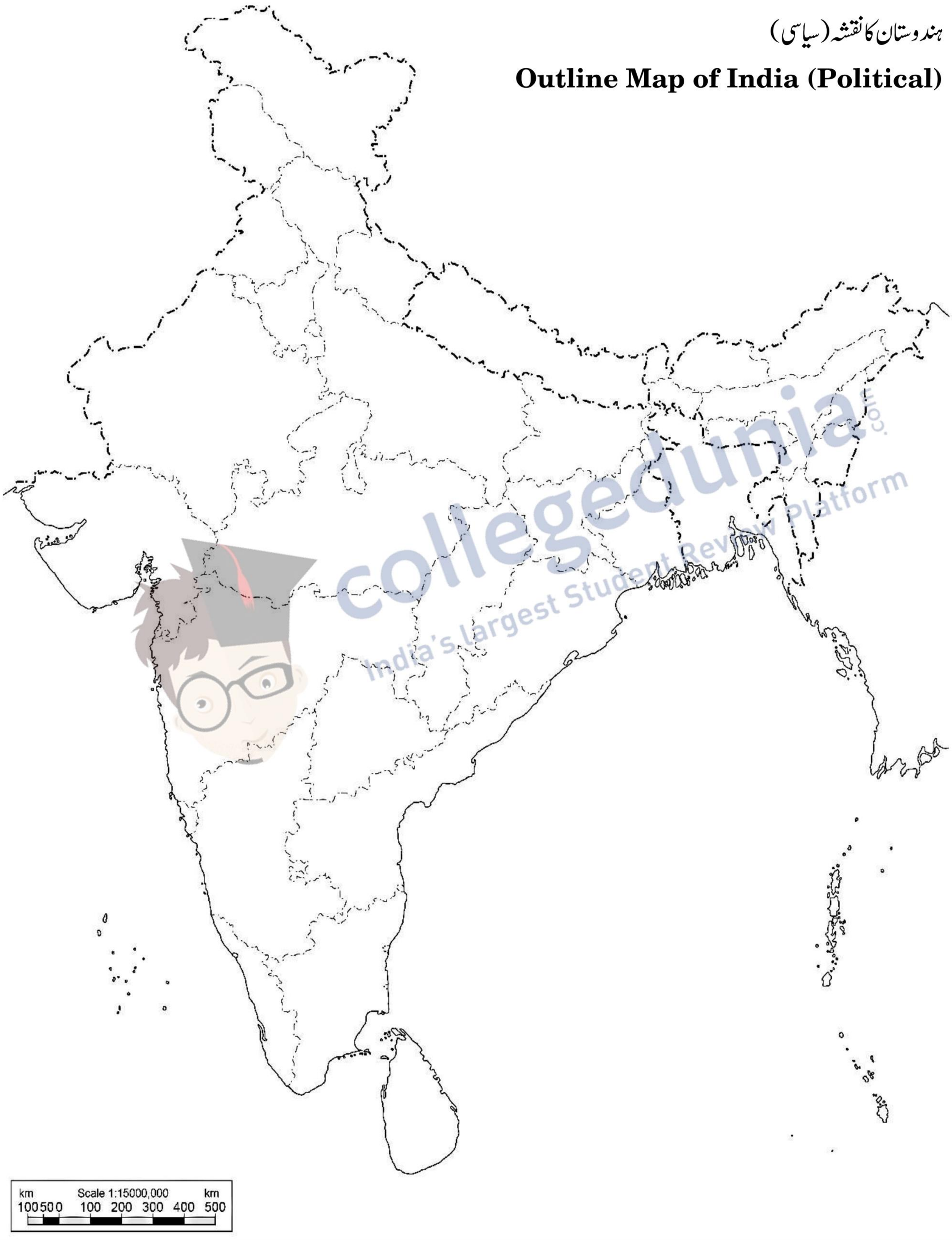

سوال نمبر **10** کے لیے

For question no. 10

ہندوستان کا نقشہ (سیاسی)

Outline Map of India (Political)

collegedunia.com
India's largest Student Review Platform

collegedunia.com
India's largest Student Review Platform