Series Q5QPS/5

Set – 3

प्रश्न–पत्र कोड
Q.P. Code **65/5/3**

अनुक्रमांक
Roll No.

परीक्षार्थी प्रश्न–पत्र कोड को उत्तर–पुस्तिका के मुख–पृष्ठ पर अवश्य लिखें ।

Candidates must write the Q.P. Code on the title page of the answer-book.

- *कृपया जाँच कर लें कि इस प्रश्न–पत्र में मुद्रित पृष्ठ **23** हैं ।*
- *कृपया जाँच कर लें कि इस प्रश्न–पत्र में **38** प्रश्न हैं ।*
- *प्रश्न–पत्र में दाहिने हाथ की ओर दिए गए प्रश्न–पत्र कोड को परीक्षार्थी उत्तर–पुस्तिका के मुख–पृष्ठ पर लिखें ।*
- ***कृपया प्रश्न का उत्तर लिखना शुरू करने से पहले, उत्तर–पुस्तिका में प्रश्न का क्रमांक अवश्य लिखें ।***
- *इस प्रश्न–पत्र को पढ़ने के लिए 15 मिनट का समय दिया गया है । प्रश्न–पत्र का वितरण पूर्वाह्न में 10.15 बजे किया जाएगा । 10.15 बजे से 10.30 बजे तक परीक्षार्थी केवल प्रश्न–पत्र को पढ़ेंगे और इस अवधि के दौरान वे उत्तर–पुस्तिका पर कोई उत्तर नहीं लिखेंगे ।*
- *Please check that this question paper contains **23** printed pages.*
- *Please check that this question paper contains **38** questions.*
- *Q.P. Code given on the right hand side of the question paper should be written on the title page of the answer-book by the candidate.*
- ***Please write down the serial number of the question in the answer-book before attempting it.***
- *15 minute time has been allotted to read this question paper. The question paper will be distributed at 10.15 a.m. From 10.15 a.m. to 10.30 a.m., the candidates will read the question paper only and will not write any answer on the answer-book during this period.*

गणित
MATHEMATICS

*निर्धारित समय : **3** घण्टे* | *अधिकतम अंक : **80***

*Time allowed : **3** hours* | *Maximum Marks : **80***

collegedunia.com
India's largest Student Review Platform

सामान्य निर्देश :

निम्नलिखित निर्देशों को बहुत सावधानी से पढ़िए और उनका सख़्ती से पालन कीजिए :

(i) *इस प्रश्न-पत्र में कुल **38** प्रश्न हैं । **सभी** प्रश्न **अनिवार्य** हैं ।*

(ii) *यह प्रश्न-पत्र **पाँच** खण्डों में विभाजित है – खण्ड-**क, ख, ग, घ** एवं **ङ** ।*

(iii) *खण्ड – **क** में प्रश्न संख्या **1** से **18** तक बहुविकल्पीय तथा प्रश्न संख्या **19** एवं **20** अभिकथन एवं तर्क आधारित **1** अंक के प्रश्न हैं ।*

(iv) *खण्ड – **ख** में प्रश्न संख्या **21** से **25** तक अति लघु-उत्तरीय (VSA) प्रकार के **2** अंकों के प्रश्न हैं ।*

(v) *खण्ड – **ग** में प्रश्न संख्या **26** से **31** तक लघु-उत्तरीय (SA) प्रकार के **3** अंकों के प्रश्न हैं ।*

(vi) *खण्ड – **घ** में प्रश्न संख्या **32** से **35** तक दीर्घ-उत्तरीय (LA) प्रकार के **5** अंकों के प्रश्न हैं ।*

(vii) *खण्ड – **ङ** में प्रश्न संख्या **36** से **38** प्रकरण आधारित **4** अंकों के प्रश्न हैं ।*

(viii) *प्रश्न-पत्र में समग्र विकल्प नहीं दिया गया है । यद्यपि, खण्ड – **ख** के **2** प्रश्नों में, खण्ड – **ग** के **3** प्रश्नों में, खण्ड – **घ** के **2** प्रश्नों में तथा खण्ड-**ङ** के **2** प्रश्नों में आंतरिक विकल्प का प्रावधान दिया गया है ।*

(ix) *कैल्कुलेटर का उपयोग **वर्जित** है ।*

collegedunia.com
India's largest Student Review Platform

General Instructions :

Read the following instructions very carefully and strictly follow them :

(i) *This Question paper contains **38** questions. **All** questions are **compulsory**.*

(ii) *Question paper is divided into **FIVE** Sections – Section **A**, **B**, **C**, **D** and **E**.*

(iii) *In **Section A** – Questions Number **1** to **18** are Multiple Choice Questions (MCQs) type and Questions Number **19** & **20** are Assertion-Reason based questions of **1** mark each.*

(iv) *In **Section B** – Questions Number **21** to **25** are Very Short Answer (VSA) type questions, carrying **2** marks each.*

(v) *In **Section C** – Questions Number **26** to **31** are Short Answer (SA) type questions, carrying **3** marks each.*

(vi) *In **Section D** – Questions Number **32** to **35** are Long Answer (LA) type questions, carrying **5** marks each.*

(vii) *In **Section E** – Questions Number **36** to **38** are case study based questions, carrying **4** marks each.*

(viii) *There is no overall choice. However, an internal choice has been provided in **2** questions in Section – **B**, **3** questions in Section – **C**, 2 questions in Section – **D** and **2** questions in Section – **E**.*

(ix) *Use of calculators is **NOT** allowed.*

collegedunia.com
India's largest Student Review Platform

खण्ड – क

इस खण्ड में **20** बहुविकल्पी प्रश्न हैं । प्रत्येक प्रश्न **1** अंक का है ।

1. $\vec{p}$ तथा $\vec{q}$ क्रमशः बिंदुओं P तथा Q के स्थिति सदिश हैं । बिंदु R रेखाखण्ड PQ को 3 : 1 के अनुपात में विभाजित करता है तथा बिंदु S रेखाखण्ड PR का मध्य बिंदु है । S का स्थिति सदिश है :

(A) $\frac{\vec{p} + 3\vec{q}}{4}$ (B) $\frac{\vec{p} + 3\vec{q}}{8}$

(C) $\frac{5\vec{p} + 3\vec{q}}{4}$ (D) $\frac{5\vec{p} + 3\vec{q}}{8}$

2. आव्यूह $A = \begin{bmatrix} 2 & -1 & 1 \\ \lambda & 2 & 0 \\ 1 & -2 & 3 \end{bmatrix}$ के व्युत्क्रमणीय होने के लिए λ का मान है :

(A) 0 (B) 10

(C) $\mathbb{R} - \{10\}$ (D) $\mathbb{R} - \{-10\}$

3. रेखा $\frac{x}{1} = \frac{y}{-1} = \frac{z}{0}$ द्वारा Y-अक्ष की धनात्मक दिशा से बनाया गया कोण है :

(A) $\frac{5\pi}{6}$ (B) $\frac{3\pi}{4}$

(C) $\frac{5\pi}{4}$ (D) $\frac{7\pi}{4}$

4. बिंदु (1, –3, 2) से होकर जाने वाली तथा रेखा $\vec{r} = (2 + \lambda)\hat{i} + \lambda\hat{j} + (2\lambda - 1)\hat{k}$ के समांतर एक रेखा का कार्तीय समीकरण है :

(A) $\frac{x-1}{2} = \frac{y+3}{0} = \frac{z-2}{-1}$ (B) $\frac{x+1}{1} = \frac{y-3}{1} = \frac{z+2}{2}$

(C) $\frac{x+1}{2} = \frac{y-3}{0} = \frac{z+2}{-1}$ (D) $\frac{x-1}{1} = \frac{y+3}{1} = \frac{z-2}{2}$

collegedunia.com
India's largest Student Review Platform

SECTION – A

There are **20** multiple choice questions of **1** mark each in this section.

1. The position vectors of points P and Q are $\vec{p}$ and $\vec{q}$ respectively. The point R divides line segment PQ in the ratio 3 : 1 and S is the mid-point of line segment PR. The position vector of S is :

(A) $\frac{\vec{p} + 3\vec{q}}{4}$ (B) $\frac{\vec{p} + 3\vec{q}}{8}$

(C) $\frac{5\vec{p} + 3\vec{q}}{4}$ (D) $\frac{5\vec{p} + 3\vec{q}}{8}$

2. For the matrix $A = \begin{bmatrix} 2 & -1 & 1 \\ \lambda & 2 & 0 \\ 1 & -2 & 3 \end{bmatrix}$ to be invertible, the value of λ is :

(A) 0 (B) 10

(C) $\mathbb{R} - \{10\}$ (D) $\mathbb{R} - \{-10\}$

3. The angle which the line $\frac{x}{1} = \frac{y}{-1} = \frac{z}{0}$ makes with the positive direction of Y-axis is :

(A) $\frac{5\pi}{6}$ (B) $\frac{3\pi}{4}$

(C) $\frac{5\pi}{4}$ (D) $\frac{7\pi}{4}$

4. The Cartesian equation of the line passing through the point (1, –3, 2) and parallel to the line :

$\vec{r} = (2 + \lambda)\hat{i} + \lambda\hat{j} + (2\lambda - 1)\hat{k}$ is

(A) $\frac{x-1}{2} = \frac{y+3}{0} = \frac{z-2}{-1}$ (B) $\frac{x+1}{1} = \frac{y-3}{1} = \frac{z+2}{2}$

(C) $\frac{x+1}{2} = \frac{y-3}{0} = \frac{z+2}{-1}$ (D) $\frac{x-1}{1} = \frac{y+3}{1} = \frac{z-2}{2}$

collegedunia.com
India's largest Student Review Platform

5. यदि $A = \begin{bmatrix} x & 0 \\ 1 & 1 \end{bmatrix}$ तथा $B = \begin{bmatrix} 4 & 0 \\ -1 & 1 \end{bmatrix}$ हैं, तो $A^2 = B$ के लिए x का मान है :

(A) –2 (B) 2

(C) 2 या –2 (D) 4

6. एक वक्र $y = 7x - x^3$ प्रदत्त है तथा x, 2 इकाई प्रति से. की दर से बढ़ रहा है । वक्र की ढाल के बदलने की दर, जब $x = 5$ है, है

(A) – 60 इकाई/से. (B) 60 इकाई/से.

(C) – 70 इकाई/से. (D) – 140 इकाई/से.

7. माना कि $f(x) = \begin{vmatrix} x^2 & \sin x \\ p & -1 \end{vmatrix}$ है, जहाँ p एक अचर है । p का वह मान जिसके लिए $f'(0) = 1$ है, है :

(A) $\mathbb{R}$ (B) 1

(C) 0 (D) –1

8. यदि A और B दो घटनाएँ इस प्रकार हैं कि $P(A/B) = P(B/A) \neq 0$, तब :

(A) $A \subset B$, परन्तु $A \neq B$ (B) $A = B$

(C) $A \cap B = \phi$ (D) $P(A) = P(B)$

9. $f(x) = x^2 - 4x + 5$ द्वारा परिभाषित फलन $f : \mathbb{R} \to \mathbb{R}$

(A) एकैकी है, परन्तु आच्छादक नही है । (B) आच्छादक है, परन्तु एकैकी नहीं है ।

(C) एकैकी तथा आच्छादक दोनों हैं । (D) न तो एकैकी और न ही आच्छादक है ।

10. यदि A, कोटि 3 का एक वर्ग आव्यूह है तथा $|\text{adj}\cdot A| = 8$ है, तो $|A^T|$ का मान है :

(A) $\sqrt{2}$ (B) $-\sqrt{2}$

(C) 8 (D) $2\sqrt{2}$

collegedunia.com
India's largest Student Review Platform

5. If $A = \begin{bmatrix} x & 0 \\ 1 & 1 \end{bmatrix}$ and $B = \begin{bmatrix} 4 & 0 \\ -1 & 1 \end{bmatrix}$, then value of x for which $A^2 = B$ is :

(A) -2 (B) 2

(C) 2 or -2 (D) 4

6. Given a curve $y = 7x - x^3$ and x increases at the rate of 2 units per second. The rate at which the slope of the curve is changing, when $x = 5$ is :

(A) -60 units/sec (B) 60 units/sec

(C) -70 units/sec (D) -140 units/sec

7. Let $f(x) = \begin{vmatrix} x^2 & \sin x \\ p & -1 \end{vmatrix}$, where p is a constant. The value of p for which $f'(0) = 1$ is :

(A) $\mathbb{R}$ (B) 1

(C) 0 (D) -1

8. If A and B are events such that $P(A/B) = P(B/A) \neq 0$, then :

(A) $A \subset B$, but $A \neq B$ (B) $A = B$

(C) $A \cap B = \phi$ (D) $P(A) = P(B)$

9. A function $f : \mathbb{R} \to \mathbb{R}$ defined as $f(x) = x^2 - 4x + 5$ is :

(A) injective but not surjective. (B) surjective but not injective.

(C) both injective and surjective. (D) neither injective nor surjective.

10. If A is a square matrix of order 3 such that the value of $|\text{adj}\cdot A| = 8$, then the value of $|A^T|$ is :

(A) $\sqrt{2}$ (B) $-\sqrt{2}$

(C) 8 (D) $2\sqrt{2}$

collegedunia.com
India's largest Student Review Platform

11. यदि $\int_{-2}^{3} x^2\,dx = k\int_{0}^{2} x^2\,dx + \int_{2}^{3} x^2\,dx$ है, तो k का मान है :

(A) 2 (B) 1

(C) 0 (D) $\frac{1}{2}$

12. $\int_{1}^{e} \log x\,dx$ का मान है :

(A) 0 (B) 1

(C) e (D) e log e

13. वक्र $y = \sqrt{x}$, Y-अक्ष तथा रेखाए y = 0, y = 3 के बीच घिरे क्षेत्र का क्षेत्रफल है :

(A) $2\sqrt{3}$ (B) 27

(C) 9 (D) 3

14. निम्न अवकल समीकरण की कोटि :

$$\frac{d^3y}{dx^3} + x\left(\frac{dy}{dx}\right)^5 = 4\log\left(\frac{d^4y}{dx^4}\right)$$

(A) परिभाषित नहीं है । (B) 3 है ।

(C) 4 है । (D) 5 है ।

15. यदि आव्यूह $\begin{bmatrix} 7 & -3 & -3 \\ -1 & 1 & 0 \\ -1 & 0 & 1 \end{bmatrix}$ का व्युत्क्रम आव्यूह $\begin{bmatrix} 1 & 3 & 3 \\ 1 & \lambda & 3 \\ 1 & 3 & 4 \end{bmatrix}$ है, तो λ का मान है :

(A) –4 (B) 1

(C) 3 (D) 4

16. यदि $A = [a_{ij}]$ एक 2×2 आव्यूह है, जिसमें a_{ij} = maximum (i, j) – minimum (i, j) द्वारा प्रदत्त हैं, तो आव्यूह A^2 है :

(A) $\begin{bmatrix} 0 & 0 \\ 0 & 0 \end{bmatrix}$ (B) $\begin{bmatrix} 0 & 1 \\ 1 & 0 \end{bmatrix}$

(C) $\begin{bmatrix} 1 & 0 \\ 0 & 1 \end{bmatrix}$ (D) $\begin{bmatrix} 1 & 1 \\ 1 & 1 \end{bmatrix}$

collegedunia.com
India's largest Student Review Platform

11. If $\int_{-2}^{3} x^2\,dx = k\int_{0}^{2} x^2\,dx + \int_{2}^{3} x^2\,dx$, then the value of k is :

(A) 2 (B) 1

(C) 0 (D) $\frac{1}{2}$

12. The value of $\int_{1}^{e} \log x\,dx$ is :

(A) 0 (B) 1

(C) e (D) e log e

13. The area bounded by the curve $y = \sqrt{x}$, Y-axis and between the lines y = 0 and y = 3 is :

(A) $2\sqrt{3}$ (B) 27

(C) 9 (D) 3

14. The order of the following differential equation

$$\frac{d^3y}{dx^3} + x\left(\frac{dy}{dx}\right)^5 = 4\log\left(\frac{d^4y}{dx^4}\right) \text{ is :}$$

(A) not defined (B) 3

(C) 4 (D) 5

15. If inverse of matrix $\begin{bmatrix} 7 & -3 & -3 \\ -1 & 1 & 0 \\ -1 & 0 & 1 \end{bmatrix}$ is the matrix $\begin{bmatrix} 1 & 3 & 3 \\ 1 & \lambda & 3 \\ 1 & 3 & 4 \end{bmatrix}$, then value of λ is :

(A) –4 (B) 1

(C) 3 (D) 4

16. Find the matrix A^2, where $A = [a_{ij}]$ is a 2×2 matrix whose elements are given by a_{ij} = maximum (i, j) – minimum (i, j) :

(A) $\begin{bmatrix} 0 & 0 \\ 0 & 0 \end{bmatrix}$ (B) $\begin{bmatrix} 0 & 1 \\ 1 & 0 \end{bmatrix}$

(C) $\begin{bmatrix} 1 & 0 \\ 0 & 1 \end{bmatrix}$ (D) $\begin{bmatrix} 1 & 1 \\ 1 & 1 \end{bmatrix}$

collegedunia.com
India's largest Student Review Platform

17. $e^{\sin^2 x}$ का $\cos x$ के सापेक्ष अवकलज है :

(A) $\sin x\, e^{\sin^2 x}$ (B) $\cos x\, e^{\sin^2 x}$

(C) $-2 \cos x\, e^{\sin^2 x}$ (D) $-2 \sin^2 x \cos x\, e^{\sin^2 x}$

18. फलन $f(x) = \frac{x}{2} + \frac{2}{x}$ का स्थानीय निम्नतम x के जिस मान पर है, वह है :

(A) 2 (B) 1

(C) 0 (D) –2

अभिकथन – तर्क आधारित प्रश्न

निर्देश : प्रश्न **19** तथा **20** प्रत्येक में एक अभिकथन (A) के बाद एक तर्क (R) दिया गया है । निम्न विकल्पों में से सही उत्तर चुनिए :

(A) अभिकथन (A) तथा तर्क (R) दोनों सत्य हैं । तर्क (R) अभिकथन (A) की व्याख्या करता है ।

(B) अभिकथन (A) तथा तर्क (R) दोनों सत्य हैं । तर्क (R) अभिकथन (A) की व्याख्या नहीं करता ।

(C) अभिकथन (A) सत्य है, परन्तु तर्क (R) असत्य है ।

(D) अभिकथन (A) असत्य है, जबकि तर्क (R) सत्य है ।

19. **अभिकथन (A)** : $y = \cos^{-1}(x)$ का प्रांत $[-1, 1]$ है ।

तर्क (R) : $y = \cos^{-1}(x)$ की मुख्य शाखा की परिसर $[0, \pi] - \left\{\frac{\pi}{2}\right\}$ है ।

20. **अभिकथन (A)** : सदिश

$\vec{a} = 6\hat{i} + 2\hat{j} - 8\hat{k}$

$\vec{b} = 10\hat{i} - 2\hat{j} - 6\hat{k}$ तथा

$\vec{c} = 4\hat{i} - 4\hat{j} + 2\hat{k}$

एक समकोण त्रिभुज की भुजाओं को निरूपित करते हैं ।

तर्क (R) : तीन शून्येतर सदिश जिनमें से कोई दो संरेख नहीं हैं, एक त्रिभुज बनाते हैं, यदि उनका परिणाम शून्य सदिश हो अथवा किन्हीं दो सदिशों का योग तीसरे सदिश के समान हो ।

collegedunia.com
India's largest Student Review Platform

17. Derivative of $e^{\sin^2 x}$ with respect to $\cos x$ is :

(A) $\sin x\, e^{\sin^2 x}$ (B) $\cos x\, e^{\sin^2 x}$

(C) $-2 \cos x\, e^{\sin^2 x}$ (D) $-2 \sin^2 x \cos x\, e^{\sin^2 x}$

18. The function $f(x) = \frac{x}{2} + \frac{2}{x}$ has a local minima at x equal to :

(A) 2 (B) 1

(C) 0 (D) –2

Assertion – Reason Based Questions

Direction : In questions numbers **19** and **20**, two statements are given one labelled Assertion (A) and the other labelled Reason (R). Select the correct answer from the following options :

(A) Both Assertion (A) and Reason (R) are true and the Reason (R) is the correct explanation of the Assertion (A).

(B) Both Assertion (A) and Reason (R) are true and Reason (R) is not the correct explanation of the Assertion (A).

(C) Assertion (A) is true, but Reason (R) is false.

(D) Assertion (A) is false, but Reason (R) is true.

19. **Assertion (A) :** Domain of $y = \cos^{-1}(x)$ is $[-1, 1]$.

Reason (R) : The range of the principal value branch of $y = \cos^{-1}(x)$ is $[0, \pi] - \left\{\frac{\pi}{2}\right\}$.

20. **Assertion (A) :** The vectors

$\vec{a} = 6\hat{i} + 2\hat{j} - 8\hat{k}$

$\vec{b} = 10\hat{i} - 2\hat{j} - 6\hat{k}$

$\vec{c} = 4\hat{i} - 4\hat{j} + 2\hat{k}$

represent the sides of a right angled triangle.

Reason (R) : Three non-zero vectors of which none of two are collinear forms a triangle if their resultant is zero vector or sum of any two vectors is equal to the third.

collegedunia.com
India's largest Student Review Platform

खण्ड – ख

इस खण्ड में **5** अति लघु–उत्तरीय प्रश्न हैं । प्रत्येक प्रश्न के **2** अंक हैं ।

21. सरल कीजिए : $\cos^{-1}x + \cos^{-1}\left[\frac{x}{2} + \frac{\sqrt{3-3x^2}}{2}\right]; \frac{1}{2} \le x \le 1$

22. (a) ज्ञात कीजिए : $\int \cos^3 x \, e^{\log \sin x} \, dx$

अथवा

(b) ज्ञात कीजिए : $\int \frac{1}{5 + 4x - x^2} \, dx$

23. एक घन का पृष्ठीय क्षेत्रफल 72 cm^2/sec. की दर से बढ़ रहा है । घन के आयतन के बढ़ने की दर ज्ञात कीजिए, जब घन के किनारे की लंबाई 3 cm है ।

24. बिंदु (2, 3, –5) से होकर जाने वाली तथा निर्देशांक अक्षों से समान कोण बनाने वाली रेखा का सदिश समीकरण ज्ञात कीजिए ।

25. (a) सत्यापित कीजिए कि $f(x) = \begin{cases} x \sin\left(\frac{1}{x}\right), & x \ne 0 \\ 0, & x = 0 \end{cases}$ द्वारा परिभाषित फलन f, $x = 0$ पर संतत है या नहीं ।

अथवा

(b) $f(x) = |x - 5|$ द्वारा परिभाषित फलन f की $x = 5$ पर अवकलनीयता की जाँच कीजिए ।

collegedunia.com
India's largest Student Review Platform

SECTION – B

This section has **5** Very Short Answer questions of **2** marks each.

21. Simplify : $\cos^{-1}x + \cos^{-1}\left[\frac{x}{2} + \frac{\sqrt{3-3x^2}}{2}\right]$; $\frac{1}{2} \le x \le 1$

22. (a) Find : $\int \cos^3 x \, e^{\log \sin x} \, dx$

OR

(b) Find : $\int \frac{1}{5 + 4x - x^2} \, dx$

23. The surface area of a cube increases at the rate of 72 cm^2/sec. Find the rate of change of its volume, when the edge of the cube measures 3 cm.

24. Find the vector equation of the line passing through the point (2, 3, –5) and making equal angles with the co-ordinate axes.

25. (a) Verify whether the function f defined by

$$f(x) = \begin{cases} x\sin\left(\frac{1}{x}\right) & , \ x \neq 0 \\ 0 & , \ x = 0 \end{cases}$$

is continuous at $x = 0$ or not.

OR

(b) Check for differentiability of the function f defined by $f(x) = |x - 5|$, at the point $x = 5$.

collegedunia.com
India's largest Student Review Platform

खण्ड – ग

इस खण्ड में **6** लघु–उत्तरीय प्रश्न हैं । प्रत्येक प्रश्न **3** अंकों का है ।

26. (a) मान ज्ञात कीजिए : $\int_0^{\pi} \frac{e^{\cos x}}{e^{\cos x} + e^{-\cos x}} dx$

अथवा

(b) ज्ञात कीजिए : $\int \frac{2x+1}{(x+1)^2 (x-1)} dx$

27. यदि $y = (\tan^{-1}x)^2$ है, तो दर्शाइए कि $(x^2 + 1)^2 \frac{d^2y}{dx^2} + 2x(x^2 + 1)\frac{dy}{dx} = 2.$

28. (a) अवकल समीकरण $\frac{dy}{dx} - 2xy = 3x^2 e^{x^2}$; $y(0) = 5$, का विशिष्ट हल ज्ञात कीजिए ।

अथवा

(b) निम्न अवकल समीकरण को हल कीजिए :

$x^2 dy + y(x + y) dx = 0$

29. (a) यदि $(\cos x)^y = (\cos y)^x$ है, तो $\frac{dy}{dx}$ ज्ञात कीजिए ।

अथवा

(b) यदि $\sqrt{1-x^2} + \sqrt{1-y^2} = a(x-y)$ है, तो सिद्ध कीजिए कि $\frac{dy}{dx} = \sqrt{\frac{1-y^2}{1-x^2}}$

collegedunia.com
India's largest Student Review Platform

SECTION – C

There are **6** short answer questions in this section. Each is of **3** marks.

26. (a) Evaluate : $\int_0^{\pi} \frac{e^{\cos x}}{e^{\cos x} + e^{-\cos x}} dx$

OR

(b) Find : $\int \frac{2x+1}{(x+1)^2 (x-1)} dx$

27. If $y = (\tan^{-1}x)^2$, show that $(x^2 + 1)^2 \frac{d^2y}{dx^2} + 2x(x^2 + 1)\frac{dy}{dx} = 2$.

28. (a) Find the particular solution of the differential equation

$$\frac{dy}{dx} - 2xy = 3x^2 e^{x^2} ; y(0) = 5.$$

OR

(b) Solve the following differential equation :

$$x^2 dy + y(x + y) dx = 0$$

29. (a) Find $\frac{dy}{dx}$, if $(\cos x)^y = (\cos y)^x$.

OR

(b) If $\sqrt{1-x^2} + \sqrt{1-y^2} = a(x-y)$, prove that $\frac{dy}{dx} = \sqrt{\frac{1-y^2}{1-x^2}}$.

collegedunia.com
India's largest Student Review Platform

30. यदि $\vec{a} = 2\hat{i} + 2\hat{j} + \hat{k}$, $\vec{b} = \hat{i} + 3\hat{j} + \hat{k}$ तथा $\vec{c} = \hat{i} + \hat{k}$ है, तो सदिश $(\vec{b} + \vec{c})$ का सदिश $\vec{a}$ पर प्रक्षेप ज्ञात कीजिए ।

31. एक कलश में 3 लाल तथा 2 सफेद कंचे हैं । इनमें से 2 कंचे एक-एक करके प्रतिस्थापना के साथ निकाले जाते हैं । निकाले गए सफेद कंचों की संख्या का प्रायिकता बंटन ज्ञात कीजिए । इस बंटन का माध्य भी ज्ञात कीजिए ।

खण्ड – घ

इस खण्ड में **4** दीर्घ-उत्तरीय प्रश्न हैं । प्रत्येक प्रश्न के **5** अंक हैं ।

32. समाकलन से वक्र $4x^2 + y^2 = 36$ से घिरे क्षेत्र का क्षेत्रफल ज्ञात कीजिए ।

33. (a) बिंदु (2, 3, –8) से रेखा $\frac{4-x}{2} = \frac{y}{6} = \frac{1-z}{3}$ पर डाले गए लंब के पाद के निर्देशांक ज्ञात कीजिए । अतः दिए गए बिंदु से दी गई रेखा पर खींचे लंब की लंबाई भी ज्ञात कीजिए ।

अथवा

(b) नीचे दी गई दो रेखाओं L_1 तथा L_2 के बीच की न्यूनतम दूरी ज्ञात कीजिए, जहाँ

L_1 : बिंदु (2, –1, 1) से होकर जाने वाली रेखा है जो $\frac{x}{1} = \frac{y}{1} = \frac{z}{3}$ के समांतर है, तथा

$L_2 : \vec{r} = \hat{i} + (2\mu + 1)\hat{j} - (\mu + 2)\hat{k}$ है ।

34. (a) यदि $A = \begin{bmatrix} 1 & 2 & -3 \\ 2 & 0 & -3 \\ 1 & 2 & 0 \end{bmatrix}$ है, तो A^{-1} ज्ञात कीजिए । अत: निम्न समीकरण निकाय को हल कीजिए :

$x + 2y - 3z = 1$

$2x - 3z = 2$

$x + 2y = 3$

अथवा

collegedunia.com
India's largest Student Review Platform

30. Find the projection of vector $(\vec{b} + \vec{c})$ on vector $\vec{a}$, where $\vec{a} = 2\hat{i} + 2\hat{j} + \hat{k}$, $\vec{b} = \hat{i} + 3\hat{j} + \hat{k}$ and $\vec{c} = \hat{i} + \hat{k}$.

31. An urn contains 3 red and 2 white marbles. Two marbles are drawn one by one with replacement from the urn. Find the probability distribution of the number of white balls. Also, find the mean of the number of white balls drawn.

SECTION – D

There are **4** long answer questions in this section. Each question is of **5** marks.

32. Find the area of the region bounded by the curve $4x^2 + y^2 = 36$ using integration.

33. (a) Find the co-ordinates of the foot of the perpendicular drawn from the point (2, 3, –8) to the line $\frac{4-x}{2} = \frac{y}{6} = \frac{1-z}{3}$.

Also, find the perpendicular distance of the given point from the line.

OR

(b) Find the shortest distance between the lines L_1 & L_2 given below :

L_1 : The line passing through (2, –1, 1) and parallel to $\frac{x}{1} = \frac{y}{1} = \frac{z}{3}$

L_2 : $\vec{r} = \hat{i} + (2\mu + 1)\hat{j} - (\mu + 2)\hat{k}$.

34. (a) If $A = \begin{bmatrix} 1 & 2 & -3 \\ 2 & 0 & -3 \\ 1 & 2 & 0 \end{bmatrix}$, then find A^{-1} and hence solve the following system of equations :

$$x + 2y - 3z = 1$$
$$2x - 3z = 2$$
$$x + 2y = 3$$

OR

collegedunia.com
India's largest Student Review Platform

(b) आव्यूहों का गुणनफल $\begin{bmatrix} 1 & 2 & -3 \\ 2 & 3 & 2 \\ 3 & -3 & -4 \end{bmatrix} \begin{bmatrix} -6 & 17 & 13 \\ 14 & 5 & -8 \\ -15 & 9 & -1 \end{bmatrix}$ ज्ञात कीजिए :

अतः निम्न रेखीय समीकरण निकाय का हल ज्ञात कीजिए :

$$x + 2y - 3z = -4$$

$$2x + 3y + 2z = 2$$

$$3x - 3y - 4z = 11$$

35. निम्न रैखिक प्रोग्रामन समस्या को ग्राफ द्वारा हल कीजिए :

व्यवरोधों $4x + y \geq 80;$

$x + 5y \geq 115;$

$3x + 2y \leq 150$

$x, y \geq 0$ के अंतर्गत $Z = 6x + 3y$ का न्यूनतमीकरण कीजिए ।

खण्ड – ङ

इस खण्ड में **3** प्रकरण आधारित प्रश्न हैं । प्रत्येक प्रश्न के **4** अंक हैं ।

36.

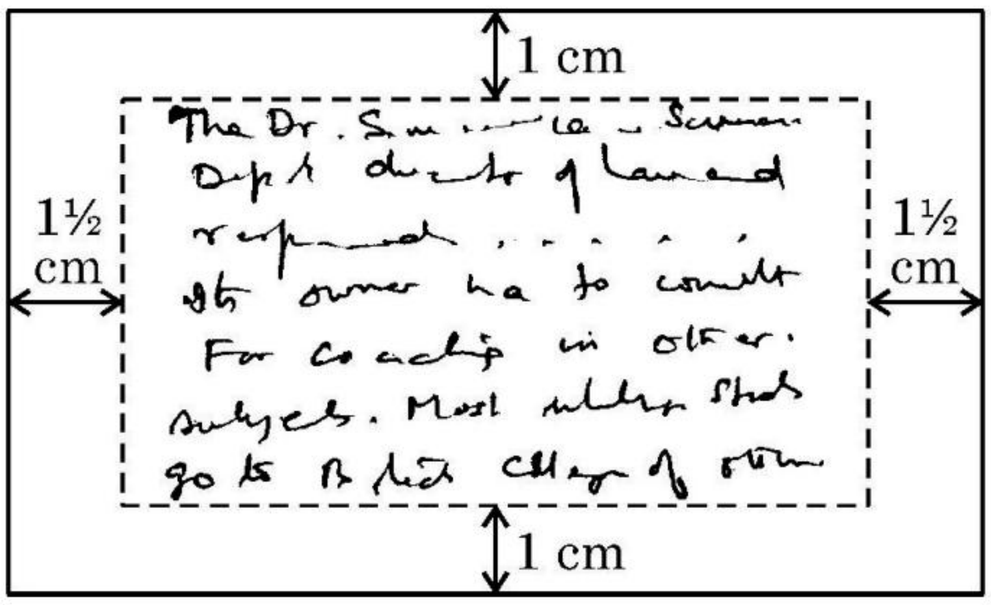

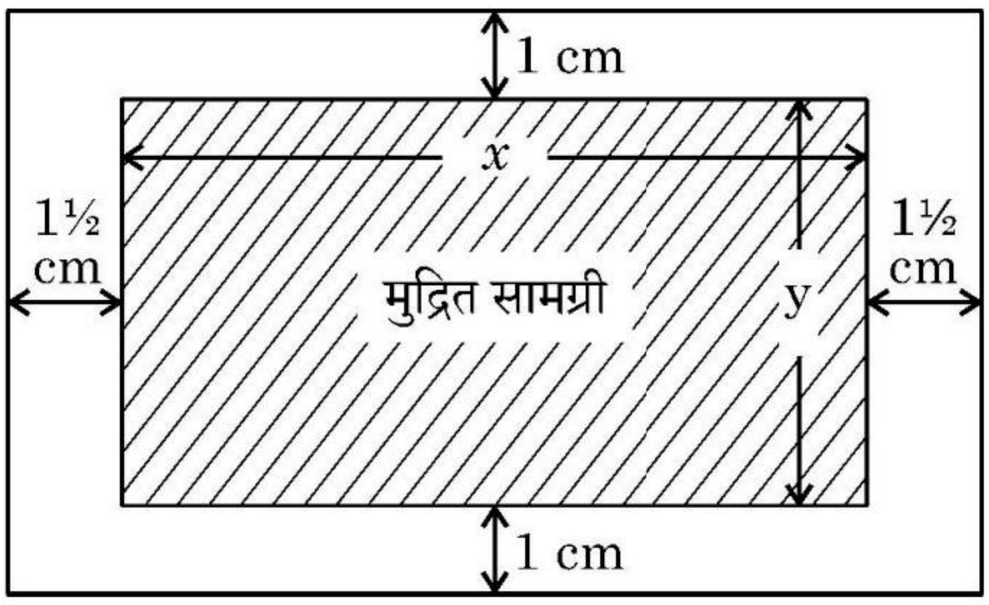

एक आयताकार विजिटिंग कार्ड में 24 sq.cm. मुद्रित सामग्री होनी चाहिए । कार्ड के ऊपर और नीचे का मार्जिन 1 cm और बाएँ और दाएँ का मार्जिन 1½ cm होना चाहिए, जैसा दर्शाया गया है :

उपरोक्त के आधार पर निम्न प्रश्नों के उत्तर दीजिए :

(i) विजिटिंग कार्ड के क्षेत्रफल को x के पदों में व्यक्त कीजिए ।

(ii) न्यूनतम क्षेत्रफल के लिए कार्ड की विमाएँ ज्ञात कीजिए ।

collegedunia
India's largest Student Review Platform

(b) Find the product of the matrices $\begin{bmatrix} 1 & 2 & -3 \\ 2 & 3 & 2 \\ 3 & -3 & -4 \end{bmatrix} \begin{bmatrix} -6 & 17 & 13 \\ 14 & 5 & -8 \\ -15 & 9 & -1 \end{bmatrix}$ and

hence solve the system of linear equations :

$$x + 2y - 3z = -4$$

$$2x + 3y + 2z = 2$$

$$3x - 3y - 4z = 11$$

35. Solve the following L.P.P. graphically :

Minimise $Z = 6x + 3y$

Subject to constraints

$$4x + y \geq 80;$$

$$x + 5y \geq 115;$$

$$3x + 2y \leq 150$$

$$x, y \geq 0$$

SECTION – E

In this section there are **3** case study questions of **4** marks each.

36.

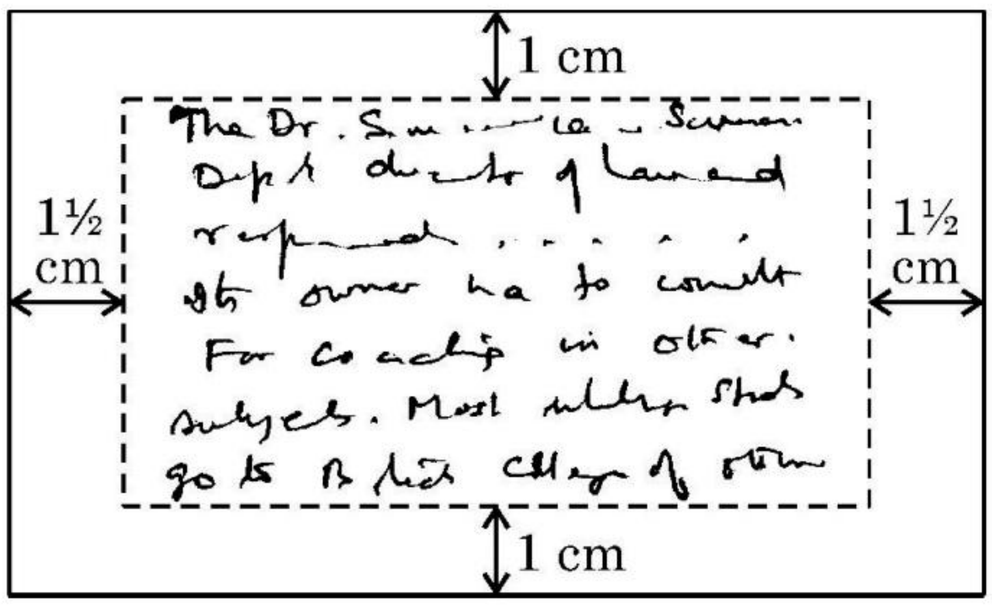

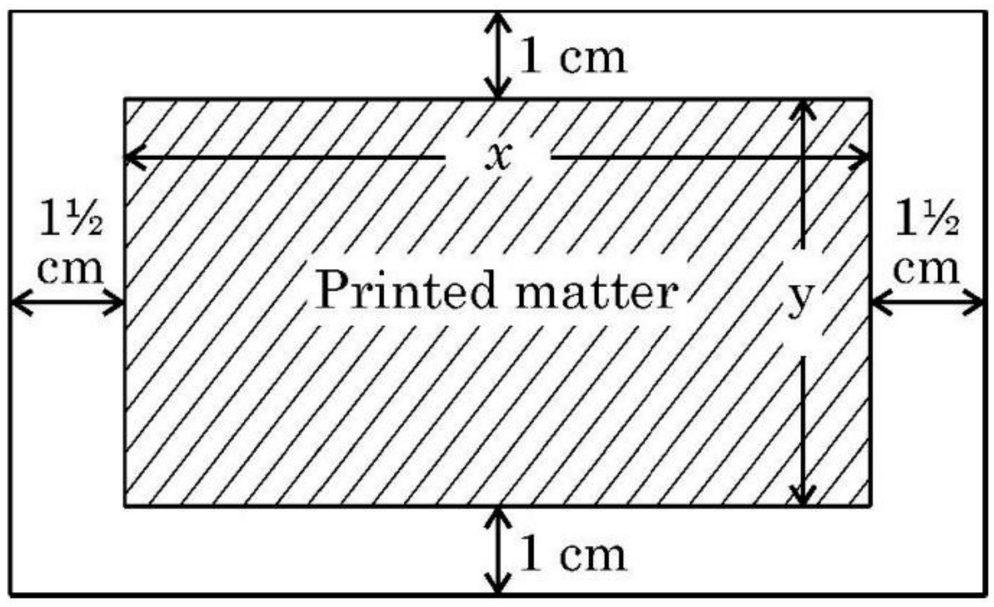

A rectangular visiting card is to contain 24 sq.cm. of printed matter. The margins at the top and bottom of the card are to be 1 cm and the margins on the left and right are to be 1½ cm as shown below :

On the basis of the above information, answer the following questions :

(i) Write the expression for the area of the visiting card in terms of x.

(ii) Obtain the dimensions of the card of minimum area.

collegedunia
India's largest Student Review Platform

37. एक डिपार्टमेंटल स्टोर अपने ग्राहकों से महीने में एक बार शुल्क लेने के लिए बिल भेजता है । पिछला अनुभव बताता है कि इसके 70% ग्राहक अपने पहले महीने का बिल समय पर चुकाते हैं । स्टोर ने यह भी पाया कि जो ग्राहक एक महीने में समय पर भुगतान करता है, उसके अगले महीने समय पर भुगतान करने की प्रायिकता 0.8 है और जो ग्राहक एक महीने में समय पर भुगतान नहीं करता है, उसके अगले महीने समय पर भुगतान करने की प्रायिकता 0.4 है ।

उपरोक्त के आधार पर निम्न प्रश्नों के उत्तर दीजिए :

(i) माना E_1 तथा E_2 क्रमशः ग्राहक द्वारा पहले महीने के बिल का समय पर भुगतान करने या न करने की घटना को दर्शाते हैं, तो $P(E_1)$ तथा $P(E_2)$ ज्ञात कीजिए ।

(ii) माना A, ग्राहक द्वारा दूसरे महीने का बिल समय पर देने की घटना को दर्शाता है, तो $P(A|E_1)$ तथा $P(A|E_2)$ ज्ञात कीजिए ।

(iii) ग्राहक द्वारा दूसरे महीने का बिल समय पर देने की प्रायिकता ज्ञात कीजिए ।

अथवा

(iii) ग्राहक द्वारा पहले महीने का बिल समय पर दिए जाने की प्रायिकता ज्ञात कीजए, जहाँ दिया है कि उसने दूसरे महीने का बिल समय पर दिया है ।

collegedunia.com
India's largest Student Review Platform

37. A departmental store sends bills to charge its customers once a month. Past experience shows that 70% of its customers pay their first month bill in time. The store also found that the customer who pays the bill in time has the probability of 0.8 of paying in time next month and the customer who doesn't pay in time has the probability of 0.4 of paying in time the next month.

Based on the above information, answer the following questions :

(i) Let E_1 and E_2 respectively denote the event of customer paying or not paying the first month bill in time.

Find $P(E_1)$, $P(E_2)$.

(ii) Let A denotes the event of customer paying second month's bill in time, then find $P(A|E_1)$ and $P(A|E_2)$.

(iii) Find the probability of customer paying second month's bill in time.

OR

(iii) Find the probability of customer paying first month's bill in time if it is found that customer has paid the second month's bill in time.

collegedunia.com
India's largest Student Review Platform

38.

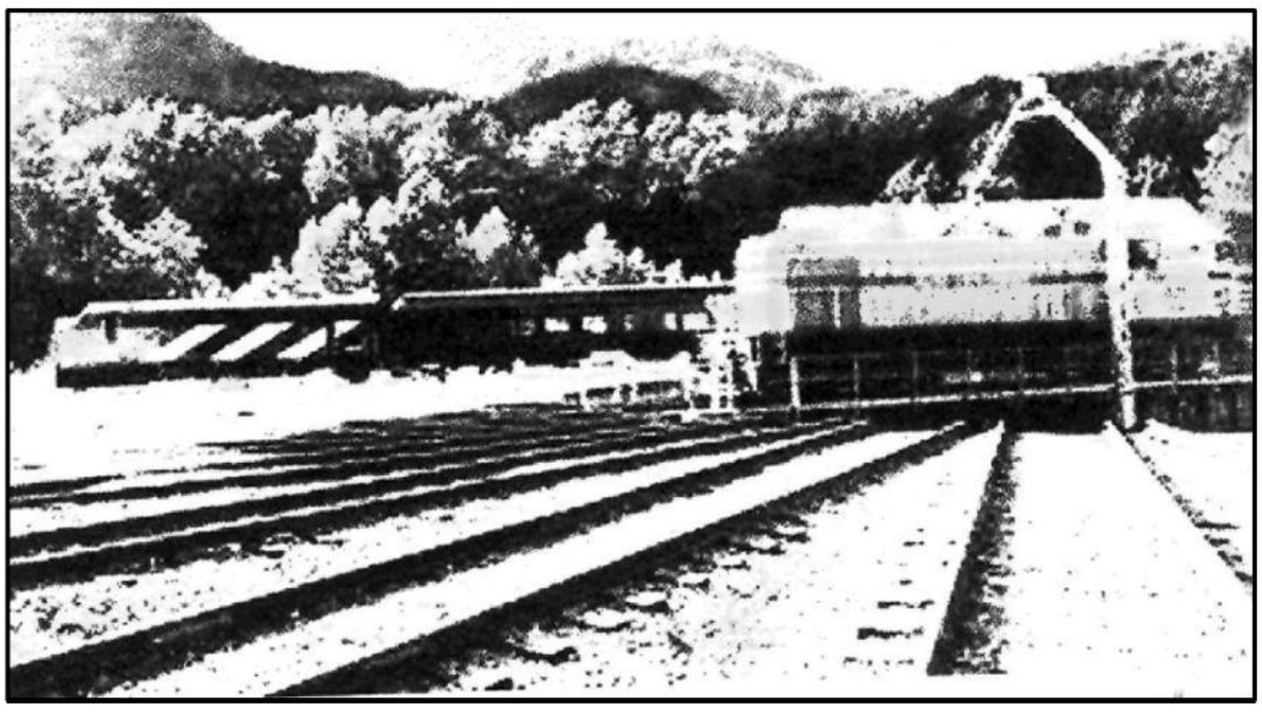

(a) एक विद्यालय के छात्रों को रेलवे की विरासत और उसके इतिहास के बारे में जानने के लिए रेलवे संग्रहालय ले जाया जाता है ।

एक प्रदर्शनी में स्टेशन के पास ट्रैक पर कई रेल–लाइनों को दर्शाया गया है । माना L रेलवे ट्रैक पर स्थित सभी रेल–लाइनों का समुच्चय है तथा $R = \{(l_1, l_2) : l_1, l_2$ के समांतर है$\}$ द्वारा परिभाषित L पर संबध है ।

उपरोक्त के आधार पर निम्न प्रश्नों के उत्तर दीजिए :

(i) ज्ञात कीजिए कि संबंध R सममित है या नहीं ।

(ii) ज्ञात कीजिए कि संबंध R संक्रामक है या नहीं ।

(iii) यदि रेलवे ट्रेक पर एक रेल–लाइन को समीकरण $y = 3x + 2$ द्वारा निरूपित किया गया है, तो R में इससे संबंधित रेल–लाइनों के समुच्चय को ज्ञात कीजिए ।

अथवा

(b) माना एक संबंध S, $S = \{(l_1, l_2) : l_1, l_2$ के लम्बवत है$\}$ द्वारा परिभाषित है, तो जाँच कीजिए कि क्या S सममित है तथा संक्रामक है ।

collegedunia.com
India's largest Student Review Platform

38.

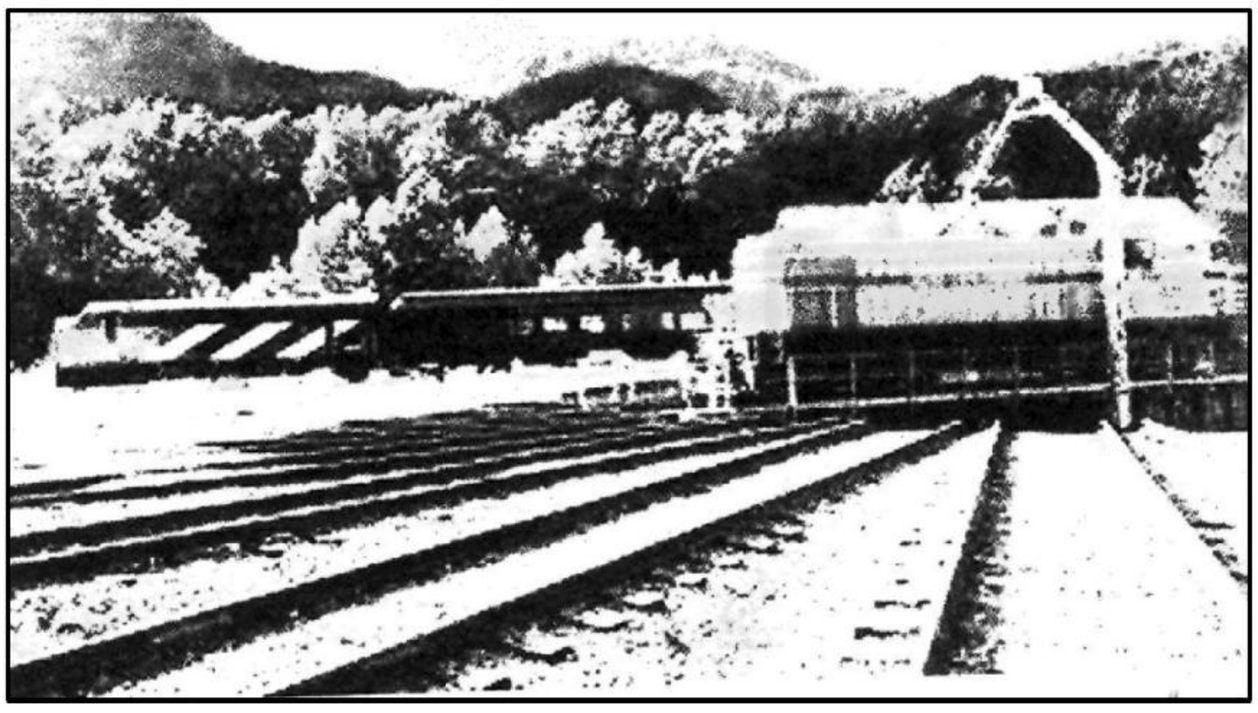

(a) Students of a school are taken to a railway museum to learn about railways heritage and its history.

An exhibit in the museum depicted many rail lines on the track near the railway station. Let L be the set of all rail lines on the railway track and R be the relation on L defined by

R = $\{(l_1, l_2) : l_1$ is parallel to $l_2\}$

On the basis of the above information, answer the following questions :

(i) Find whether the relation R is symmetric or not.

(ii) Find whether the relation R is transitive or not.

(iii) If one of the rail lines on the railway track is represented by the equation $y = 3x + 2$, then find the set of rail lines in R related to it.

OR

(b) Let S be the relation defined by S = $\{(l_1, l_2) : l_1$ is perpendicular to $l_2\}$ check whether the relation S is symmetric and transitive.

collegedunia.com
India's largest Student Review Platform

collegedunia.com
India's largest Student Review Platform