**Series HMJ/C**

**SET-2**

कोड नं. Code No. **58/C/2**

रोल नं. Roll No. | | | | | | | | |

परीक्षार्थी कोड को उत्तर-पुस्तिका के मुख-पृष्ठ पर अवश्य लिखें ।

Candidates must write the Code on the title page of the answer-book.

| नोट | NOTE |
|---|---|
| (I) कृपया जाँच कर लें कि इस प्रश्न-पत्र में मुद्रित पृष्ठ **15** हैं । | (I) Please check that this question paper contains **15** printed pages. |
| (II) प्रश्न-पत्र में दाहिने हाथ की ओर दिए गए कोड नम्बर को छात्र उत्तर-पुस्तिका के मुख-पृष्ठ पर लिखें । | (II) Code number given on the right hand side of the question paper should be written on the title page of the answer-book by the candidate. |
| (III) कृपया जाँच कर लें कि इस प्रश्न-पत्र में **34** प्रश्न हैं । | (III) Please check that this question paper contains **34** questions. |
| (IV) कृपया प्रश्न का उत्तर लिखना शुरू करने से पहले, उत्तर-पुस्तिका में प्रश्न का क्रमांक अवश्य लिखें । | (IV) Please write down the Serial Number of the question in the answer-book before attempting it. |
| (V) इस प्रश्न-पत्र को पढ़ने के लिए 15 मिनट का समय दिया गया है । प्रश्न-पत्र का वितरण पूर्वाह्न में 10.15 बजे किया जाएगा । 10.15 बजे से 10.30 बजे तक छात्र केवल प्रश्न-पत्र को पढ़ेंगे और इस अवधि के दौरान वे उत्तर-पुस्तिका पर कोई उत्तर नहीं लिखेंगे । | (V) 15 minute time has been allotted to read this question paper. The question paper will be distributed at 10.15 a.m. From 10.15 a.m. to 10.30 a.m., the students will read the question paper only and will not write any answer on the answer-book during this period. |

# अर्थशास्त्र (सैद्धान्तिक)

# ECONOMICS (Theory)

*निर्धारित समय : 3 घण्टे* — *अधिकतम अंक : 80*

*Time allowed : 3 hours* — *Maximum Marks : 80*



collegedunia.com
India's largest Student Review Platform

***सामान्य निर्देश :***

*निम्नलिखित निर्देशों को बहुत सावधानी से पढ़िए और उनका सख़्ती से पालन कीजिए :*

*(i)* *इस प्रश्न-पत्र में **दो** खण्ड हैं — **क** और **ख** । सभी प्रश्न **अनिवार्य** हैं ।*

*(ii)* *प्रश्न संख्या **1** से **10** और **18** से **27** अति लघु-उत्तरीय प्रकार के प्रश्न हैं, प्रत्येक प्रश्न **1** अंक का है । इनका उत्तर **एक शब्द** या **एक वाक्य** में दीजिए ।*

*(iii)* *प्रश्न संख्या **11** और **12** और **28** और **29** लघु-उत्तरीय प्रकार के प्रश्न हैं, प्रत्येक प्रश्न **3** अंकों का है । इनका उत्तर लगभग **60** से **80** शब्दों में दीजिए ।*

*(iv)* *प्रश्न संख्या **13** से **15** और **30** से **32** भी लघु-उत्तरीय प्रकार के प्रश्न हैं, प्रत्येक प्रश्न **4** अंकों का है । इनका उत्तर लगभग **80** से **100** शब्दों में दीजिए ।*

*(v)* *प्रश्न संख्या **16** और **17** और **33** और **34** दीर्घ-उत्तरीय प्रकार के प्रश्न हैं, प्रत्येक प्रश्न **6** अंकों का है । इनका उत्तर लगभग **100** से **150** शब्दों में दीजिए ।*

*(vi)* *उत्तर संक्षिप्त तथा बिंदुवार होने चाहिए और साथ ही उपर्युक्त शब्द सीमा का यथासंभव पालन कीजिए ।*

*(vii)* *प्रश्न-पत्र में कोई समग्र विकल्प नहीं है । तथापि, एक-एक अंक वाले **दो** प्रश्नों में, तीन-तीन अंकों वाले **दो** प्रश्नों में, चार-चार अंकों वाले **दो** प्रश्नों में और छः-छः अंकों वाले **दो** प्रश्नों में आंतरिक विकल्प दिए गए हैं । ऐसे प्रश्नों में केवल एक ही विकल्प का उत्तर दीजिए ।*

*(viii)* *इसके अतिरिक्त, आवश्यकतानुसार, प्रत्येक खण्ड और प्रश्न के साथ यथोचित निर्देश दिए गए हैं ।*

## खण्ड क

## (समष्टि अर्थशास्त्र)

**1.** चालू खाते आधिक्य (अधिशेष) को परिभाषित कीजिए । *1*

**अथवा**

भुगतान संतुलन की साम्य अवस्था तब प्राप्त होती है जब सभी प्राप्तियों और अदायगियों का शुद्ध मूल्य _____ (शून्य/धनात्मक) होता है ।

(सही विकल्प द्वारा रिक्त स्थान की पूर्ति कीजिए) *1*



collegedunia.com India's largest Student Review Platform

***General Instructions :***

*Read the following instructions very carefully and strictly follow them :*

*(i)* *This question paper comprises two sections –* ***A*** *and* ***B****. All questions are* ***compulsory****.*

*(ii)* *Question numbers* ***1 – 10*** *and* ***18 – 27*** *are very short-answer questions carrying* ***1*** *mark each. They are required to be answered in* ***one word*** *or* ***one sentence*** *each.*

*(iii)* *Question numbers* ***11 – 12*** *and* ***28 – 29*** *are short-answer questions carrying* ***3*** *marks each. Answers to them should not normally exceed* ***60 – 80*** *words each.*

*(iv)* *Question numbers* ***13 – 15*** *and* ***30 – 32*** *are also short-answer questions carrying* ***4*** *marks each. Answers to them should not normally exceed* ***80 – 100*** *words each.*

*(v)* *Question numbers* ***16 – 17*** *and* ***33 – 34*** *are long answer questions carrying* ***6*** *marks each. Answers to them should not normally exceed* ***100 – 150*** *words each.*

*(vi)* *Answers should be brief and to the point. Also the above word limit be adhered to as far as possible.*

*(vii)* *There is no overall choice. However, an internal choice has been provided in* ***2*** *questions of one mark,* ***2*** *questions of three marks,* ***2*** *questions of four marks and* ***2*** *questions of six marks. Only one of the choices in such questions have to be attempted.*

*(viii)* *In addition to this, separate instructions are given with each section and question, wherever necessary.*

## SECTION A

## (MACRO ECONOMICS)

**1.** Define Current Account Surplus. *1*

**OR**

Equilibrium in Balance of Payments is achieved when the net value of all the receipts and payments is _____ (zero/positive).

(Fill in the blank with the correct alternative) *1*



collegedunia.com India's largest Student Review Platform

2. _____ (कुल माँग/कुल पूर्ति) का तात्पर्य एक लेखा वर्ष के दौरान एक अर्थव्यवस्था में कुल प्रत्याशित व्यय से है । (सही विकल्प द्वारा रिक्त स्थान की पूर्ति कीजिए) *1*

3. यदि सीमांत बचत प्रवृत्ति (MPS) शून्य के बराबर हो, तो गुणक का मूल्य _____ होगा । (सही उत्तर द्वारा रिक्त स्थान की पूर्ति कीजिए) *1*

4. उल्लेख कीजिए कि निम्नलिखित कथन *सत्य* है या *असत्य* :

"नदियों में प्रवाहित किया गया औद्योगिक कचरा सकारात्मक बाह्यता का उदाहरण है ।" *1*

5. यदि स्वायत्त उपभोग ($\overline{C}$) शून्य से अधिक है, तो यह दर्शाता है कि अर्थव्यवस्था की राष्ट्रीय आय _____ होगी । (सही विकल्प द्वारा रिक्त स्थान की पूर्ति कीजिए) *1*

(A) बढ़ती हुई

(B) गिरती हुई

(C) शून्य

(D) स्थिर

6. मुद्रा आपूर्ति के दो घटकों का उल्लेख कीजिए । *1*

7. किसी राष्ट्र के केन्द्रीय बैंक द्वारा प्रतिभूतियों के क्रय तथा विक्रय की प्रक्रिया को _____ कहा जाता है । (सही विकल्प द्वारा रिक्त स्थान की पूर्ति कीजिए) *1*

(A) मार्जिन आवश्यकताएँ

(B) खुले बाज़ार में परिचालन

(C) नकद आरक्षित अनुपात

(D) वैधानिक तरलता अनुपात

8. 'अप्रत्यक्ष कर' को परिभाषित कीजिए । *1*



collegedunia.com India's largest Student Review Platform

**2.** _____ (Aggregate Demand/Aggregate Supply) refers to total ex-ante expenditure in an economy during an accounting year.

(Fill in the blank with the correct alternative) *1*

**3.** If Marginal Propensity to Save (MPS) is equal to zero, the value of multiplier will be _____ .

(Fill in the blank with the correct answer) *1*

**4.** State whether the following statement is *true* or *false* :

"Industrial waste driven into rivers is an example of positive externality." *1*

**5.** If Autonomous Consumption ($\overline{C}$) is greater than zero, it indicates that the National Income of the economy will be _____ .

(Fill in the blank with the correct alternative) *1*

(A) rising

(B) falling

(C) zero

(D) constant

**6.** State two components of Money Supply. *1*

**7.** The process of buying and selling of securities by the Central Bank of a country is known as _____ .

(Fill in the blank with the correct alternative) *1*

(A) Margin Requirement

(B) Open Market Operations

(C) Cash Reserve Ratio

(D) Statutory Liquidity Ratio

**8.** Define 'indirect tax'. *1*



collegedunia.com India's largest Student Review Platform

**9.** _____ ग़ैर-कर राजस्व प्राप्ति का एक उदाहरण है ।

(सही उत्तर द्वारा रिक्त स्थान की पूर्ति कीजिए) *1*

**10.** उल्लेख कीजिए कि निम्नलिखित कथन *सत्य* है या *असत्य* :

"स्थिर विनिमय दर प्रणाली के तहत जब विनिमय दर में वृद्धि की जाती है, तो इसे मुद्रा का अवमूल्यन कहा जाता है ।" *1*

**11.** "सकल निवेश सदैव निवल निवेश से अधिक होता है ।" दिए गए कथन का उचित तर्क देकर समर्थन अथवा खंडन कीजिए । *3*

**अथवा**

"विदेशों से प्राप्त शुद्ध साधन आय कभी ऋणात्मक नहीं हो सकती है ।" दिए गए कथन का उचित तर्क देकर समर्थन अथवा खंडन कीजिए । *3*

**12.** एक अर्थव्यवस्था के निम्नलिखित आँकडों द्वारा (a) उपभोग व्यय तथा (b) निवेश व्यय की गणना कीजिए : *3*

| क्र.सं. | विवरण | राशि (₹ में) |
|---|---|---|
| (i) | आय का साम्य स्तर | 5,000 |
| (ii) | स्वायत्त उपभोग | 500 |
| (iii) | सीमांत बचत प्रवृत्ति | 0·4 |

**13.** सरकारी बजट में राजकोषीय घाटे तथा राजस्व घाटे में विभेद कीजिए । *4*

**14.** "एक राष्ट्र प्रबंधित तिरती प्रणाली (managed floating system) के अंतर्गत अपनी मुद्रा के मूल्य को जान-बूझकर कम रखता है ।" संक्षिप्त विवेचना कीजिए कि यह किस प्रकार उस राष्ट्र के निर्यातों को प्रभावित करेगा । *4*

**अथवा**

'भारत में विदेशी निवेश' को भुगतान शेष के किस पक्ष तथा किस उप-खाते में दर्ज किया जाएगा ? अपने उत्तर के पक्ष में मान्य तर्क प्रस्तुत कीजिए । *4*



collegedunia.com India's largest Student Review Platform

**9.** _____ is an example of a non-tax revenue receipt.

(Fill in the blank with the correct answer) *1*

**10.** State whether the following statement is *true* or *false* :

"Devaluation of currency is said to occur when the exchange rate is increased under the fixed exchange rate system." *1*

**11.** "Gross investment is always greater than net investment." Defend or refute the given statement with valid argument. *3*

**OR**

"Net factor income from abroad can never be negative." Defend or refute the given statement with valid argument. *3*

**12.** From the following data, calculate the (a) Consumption Expenditure and (b) Investment Expenditure for the economy. *3*

| S. No. | Particulars | Amount (in ₹) |
|---|---|---|
| (i) | Equilibrium level of income | 5,000 |
| (ii) | Autonomous consumption | 500 |
| (iii) | Marginal Propensity to Save | 0·4 |

**13.** Distinguish between fiscal deficit and revenue deficit in a Government Budget. *4*

**14.** "A country deliberately keeps the value of its currency low under the managed floating system." Discuss briefly how it will affect the exports of the country. *4*

**OR**

On which side and in which sub-account of Balance of Payments, will 'foreign investment in India' be recorded ? State valid reason for your answer. *4*



collegedunia.com India's largest Student Review Platform

**15.** केन्द्रीय बैंक के 'करेंसी जारीकर्ता बैंक' कार्य का वर्णन कीजिए । *4*

**16.** (a) संक्षेप में चर्चा कीजिए कि पुरानी कार की बिक्री से प्राप्त रकम का राष्ट्रीय आय की गणना में किस प्रकार निरूपण/प्रतिपादन किया जाएगा ? *2*

(b) 'वास्तविक सकल घरेलू उत्पाद' तथा 'मौद्रिक सकल घरेलू उत्पाद' में अंतर स्पष्ट कीजिए । *4*

**17.** (a) "अर्थव्यवस्था में गिरती हुई माँग को बढ़ावा देने के लिए, हाल ही में भारतीय रिज़र्व बैंक ने रेपो दर तथा रिवर्स रेपो दर में कमी की है ।" केन्द्रीय बैंक द्वारा उठाए गए इन कदमों के पीछे के औचित्य की व्याख्या कीजिए । *4*

(b) 'अनैच्छिक बेरोज़गारी' को परिभाषित कीजिए । *2*

**अथवा**

अवस्फीतिक अंतराल का क्या अर्थ है ? अवस्फीतिक अंतराल की इस परिस्थिति के समाधान के लिए किन्हीं दो मौद्रिक उपकरणों का उल्लेख कीजिए । *6*

## खण्ड ख

## (भारतीय अर्थव्यवस्था का विकास)

**18.** 'रोज़गारहीन संवृद्धि' को परिभाषित कीजिए । *1*

**19.** चीन में, कम्यून व्यवस्था _____ क्षेत्र से संबंधित है ।

(सही विकल्प द्वारा रिक्त स्थान की पूर्ति कीजिए) *1*

(A) कृषि

(B) उद्योग

(C) सेवा

(D) अनौपचारिक



collegedunia.com
India's largest Student Review Platform

**15.** Describe the 'Bank of currency issue' function of the Central Bank. *4*

**16.** (a) Discuss briefly how the money received from the sale of a second-hand car will be undertaken in estimation of National Income. *2*

(b) Distinguish between 'Real Gross Domestic Product' and 'Nominal Gross Domestic Product'. *4*

**17.** (a) "To boost the falling demand in the economy, Reserve Bank of India recently reduced Repo Rate and Reverse Repo Rate." Elaborate the rationale behind the steps taken by the Central Bank. *4*

(b) Define involuntary unemployment. *2*

**OR**

What is meant by deflationary gap ? State any two monetary measures to correct the situation of deflationary gap. *6*

## SECTION B

## (INDIAN ECONOMIC DEVELOPMENT)

**18.** Define 'Jobless Growth'. *1*

**19.** In China, commune system is related to _____ sector.

(Fill in the blank with the correct alternative) *1*

(A) agriculture

(B) industry

(C) service

(D) informal



collegedunia.com India's largest Student Review Platform

**20.** भारत में योजना का मुख्य लक्ष्य, _____ (समानता/असमानता) के साथ आर्थिक विकास था । (सही विकल्प द्वारा रिक्त स्थान की पूर्ति कीजिए) *1*

**21.** माओ ने 'ग्रेट लीप फॉरवर्ड' (GLF) अभियान की शुरुआत _____ वर्ष में की थी । (सही विकल्प का चयन कीजिए) *1*

(A) 1952

(B) 1958

(C) 1960

(D) 1968

**22.** उल्लेख कीजिए कि निम्नलिखित कथन *सत्य* है अथवा *असत्य* :

"प्रारंभिक शिक्षा में प्राथमिक तथा माध्यमिक दोनों स्तर की शिक्षा शामिल होती है ।" *1*

**23.** 1956 के औद्योगिक नीति प्रस्ताव के अंतर्गत उद्योगों को _____ (दो/तीन) वर्गों में वर्गीकृत किया गया था । (सही विकल्प द्वारा रिक्त स्थान की पूर्ति कीजिए) *1*

**24.** _____ नहर के खुल जाने से, ब्रिटेन तथा भारत के मध्य वस्तुओं के परिवहन की लागत में कमी आई थी । (रिक्त स्थान की पूर्ति कीजिए) *1*

**25.** उल्लेख कीजिए कि निम्नलिखित कथन *सत्य* है अथवा *असत्य* :

"क्लोरोफ्लोरोकार्बनों के प्रयोग ने ओज़ोन का क्रमिक ह्रास किया है ।" *1*

**26.** 'विपणित अधिशेष' की परिभाषा दीजिए । *1*

**अथवा**

'कृषि उत्पादकता' से क्या अभिप्राय है ? *1*



collegedunia.com India's largest Student Review Platform

**20.** Economic growth combined with _____ (equity/disparity) was the principal goal of planning in India.

(Fill in the blank with the correct alternative) *1*

**21.** Great Leap Forward (GLF) was the campaign launched by Mao in the year _____ . (Choose the correct alternative) *1*

(A) 1952

(B) 1958

(C) 1960

(D) 1968

**22.** State whether the following statement is *true* or *false* :

"Elementary education covers both primary and middle level education." *1*

**23.** In the Industrial Policy Resolution of 1956, industries were classified in _____ (two/three) categories.

(Fill in the blanks with the correct alternative) *1*

**24.** Opening of _____ Canal significantly reduced the cost of transportation of goods between Britain and India. (Fill in the blank) *1*

**25.** State whether the following statement is *true* or *false* : *1*

"Use of chlorofluorocarbons has led to ozone depletion."

**26.** Define Marketed Surplus. *1*

**OR**

What is meant by Agricultural Productivity ? *1*



collegedunia.com India's largest Student Review Platform

**27.** निम्नलिखित में से किस प्रकार की बेरोज़गारी में मज़दूर की सीमांत उत्पादकता शून्य होती है ?

(सही विकल्प का चयन कीजिए) *1*

(A) संरचनात्मक बेरोज़गारी

(B) अनैच्छिक बेरोज़गारी

(C) मौसमी बेरोज़गारी

(D) प्रच्छन्न बेरोज़गारी

**28.** पर्यावरणीय क्षरण के किन्हीं दो मुख्य कारणों का उल्लेख तथा चर्चा कीजिए । *3*

**अथवा**

भारत में जैविक कृषि के किन्हीं दो लाभों का उल्लेख कीजिए । *3*

**29.** "मानव पूँजी निर्माण नवोत्थान, आविष्कार तथा तकनीकी सुधारों को जन्म देता है ।"

क्या आप इस दिए गए कथन से सहमत हैं ? अपने उत्तर का उचित तर्कों सहित समर्थन कीजिए । *3*

**30.** "भारत को प्रायः विश्व का 'बाह्यप्रापण गंतव्य' कहा जाता है ।" भारत को दिए गए इस नाम के मुख्य कारणों का उल्लेख तथा चर्चा कीजिए । *4*

**अथवा**

भारतीय अर्थव्यवस्था की योजना प्रक्रिया के उद्देश्य के रूप में 'आत्म-निर्भरता' के चयन के औचित्य की संक्षेप में चर्चा कीजिए । *4*

**31.** जनसांख्यिकी के आधार पर भारत व पाकिस्तान की तुलना कीजिए । *4*

**32.** उदारीकरण की नीति ने भारतीय रिज़र्व बैंक (RBI) को वित्तीय क्षेत्र के 'एक नियामक' की भूमिका से बदल कर 'एक सुगमकर्ता' में बदल दिया है ।

दिए गए कथन का मान्य तर्कों द्वारा समर्थन अथवा खंडन कीजिए । *4*



collegedunia.com
India's largest Student Review Platform

**27.** In which of the following type of unemployment, is the marginal productivity of the worker zero ? (Choose the correct alternative) *1*

(A) Structural unemployment

(B) Involuntary unemployment

(C) Seasonal unemployment

(D) Disguised unemployment

**28.** State and discuss any two principal causes of environmental degradation. *3*

**OR**

Mention any two advantages of organic farming in India. *3*

**29.** "Human capital formation gives birth to innovation, invention and technological improvements."

Do you agree with the given statement ? Support your answer with valid arguments. *3*

**30.** "India is often called as 'outsourcing hub' of the world." State and discuss the prime reasons for this name given to India. *4*

**OR**

Discuss briefly the rationale behind choosing 'self-reliance' as an objective for the planning process of the Indian economy. *4*

**31.** Compare India and Pakistan on the basis of their demography. *4*

**32.** The policy of liberalisation changed the role of Reserve Bank of India (RBI) from 'a regulator' to 'a facilitator' in the financial sector.

Defend or refute the given statement with valid arguments. *4*



collegedunia.com India's largest Student Review Platform

**33.** (a) श्रमिक-जनसंख्या अनुपात को परिभाषित कीजिए । यह क्या दर्शाता है ? *4*

(b) भारत में ऊर्जा संकट से निपटने के लिए, हाल ही में किए गए किन्हीं दो सुधारों पर चर्चा कीजिए । *2*

**अथवा**

"भारत में ग़रीबी उन्मूलन कार्यक्रम, कई कारणों से असंतोषजनक रहे हैं ।" ऐसे किन्हीं तीन कारणों पर टिप्पणी कीजिए । *6*

**34.** (a) "ढाँचागत सुविधाएँ अर्थव्यवस्था के तृतीयक क्षेत्र में उत्पादकता बढ़ाती हैं ।" उचित तर्क द्वारा कथन का समर्थन अथवा खंडन कीजिए । *4*

(b) श्रमबल के अनौपचारीकरण से क्या तात्पर्य है ? *2*

collegedunia.com
India's largest Student Review Platform



collegedunia.com
India's largest Student Review Platform

**33.** (a) Define worker-population ratio. What does it signify ? *4*

(b) Discuss any two reforms which have been initiated recently to meet the energy crisis in India. *2*

**OR**

"In India, the Poverty Alleviation Programmes have been found unsatisfactory due to many reasons." Comment on any three such reasons. *6*

**34.** (a) "Infrastructure facilities raise productivity in tertiary sector of the economy." Defend or refute the statement with valid argument. *4*

(b) What is meant by informalisation of workforce ? *2*

collegedunia.com
India's largest Student Review Platform



collegedunia.com
India's largest Student Review Platform